Approcher les quantités et les nombres...

Compte les animaux sur chaque ligne et entoure le nombre qui correspond :

	3	4
	3	6
	7	6
	8	6
	9	10
	6	7
	4	3
	3	5
	4	5
	9	8
	7	6
	7	6

Je m’appelle : _____