Evaluation de Géométrie

1- Réponds aux questions :

Comment appelle-t-on l'instrument qui permet de mesurer les angles droits ?

……

Comment appelle-t-on deux droites qui se coupent en formant un angle droit ?

……

2-

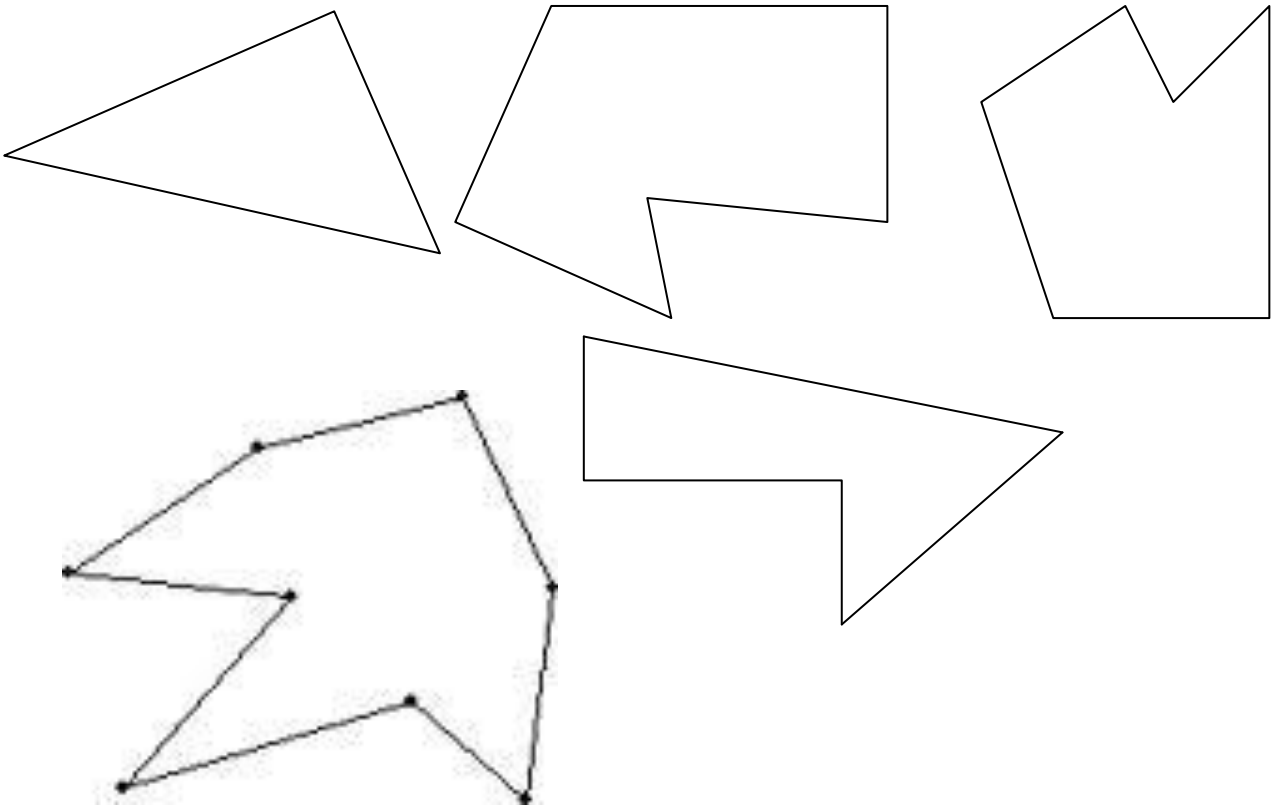

Dans chacune de ces figures, indique s'il y a un angle droit. Marque bien tous les angles droits !

3-

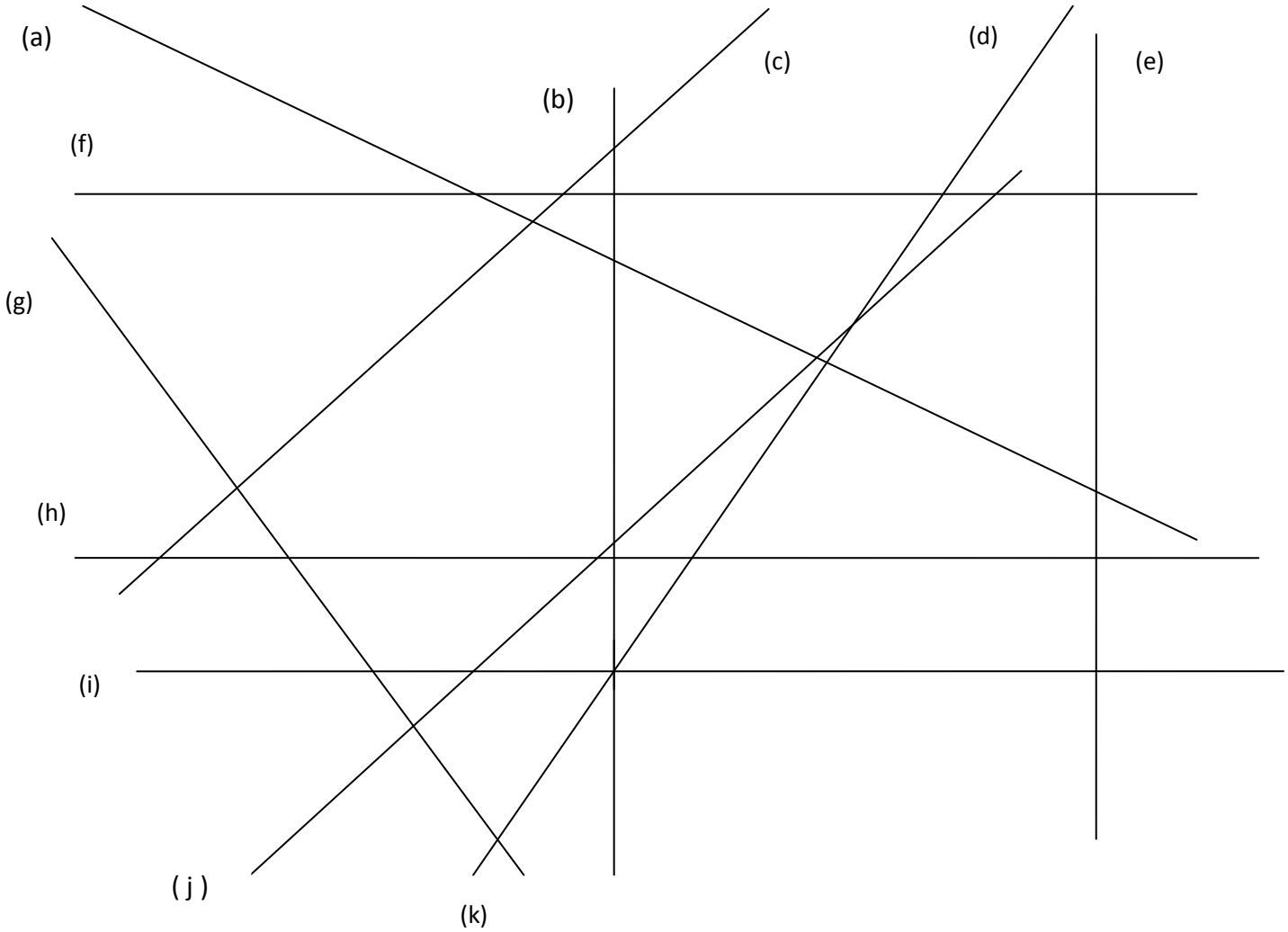

Nomme les droites perpendiculaires.

..... ⊥ .... ⊥ .... ⊥ .... ⊥ .... ⊥ .... ⊥ .....

4-

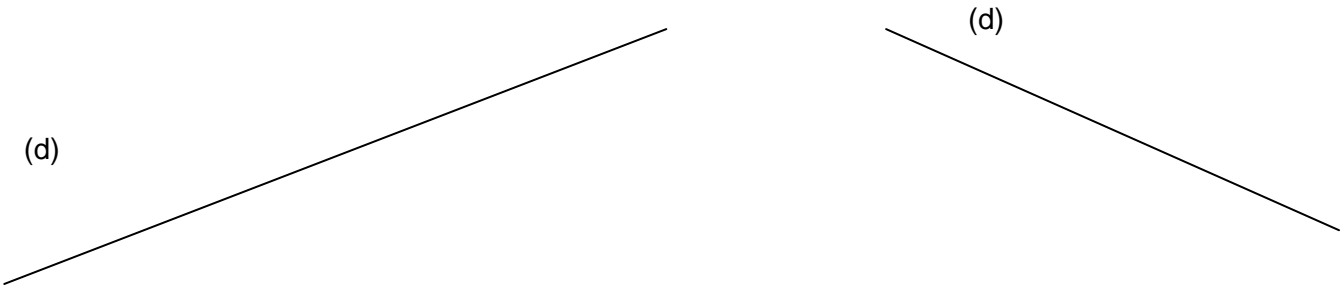

Trace une droite perpendiculaire à la droite (d).

5-

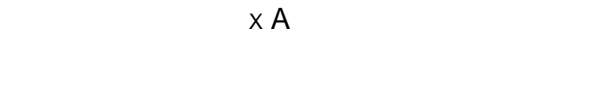

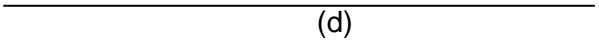

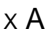

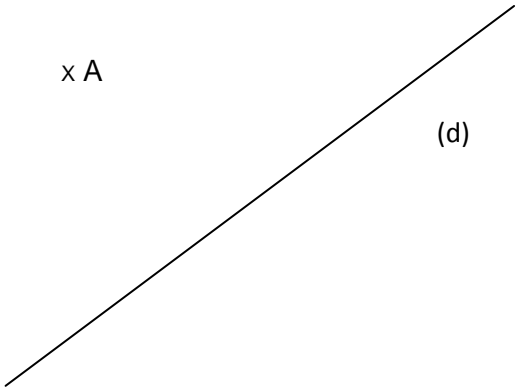

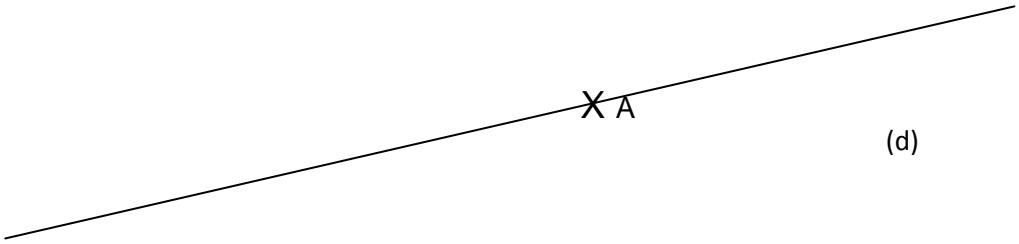

Trace la droite perpendiculaire à la droite (d) et qui passe par le point A.