Nina calcule 129 – 46. Termine son travail et complète l'égalité.

129 – 46 = 83

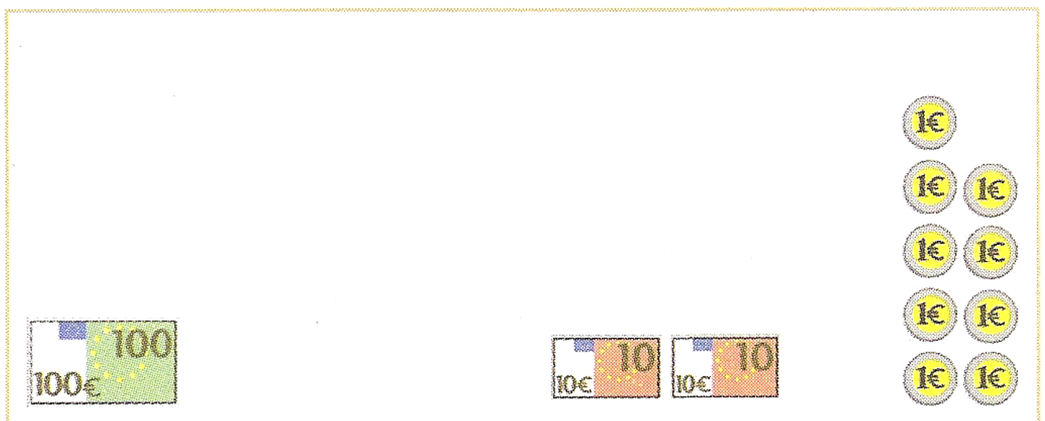

– 46

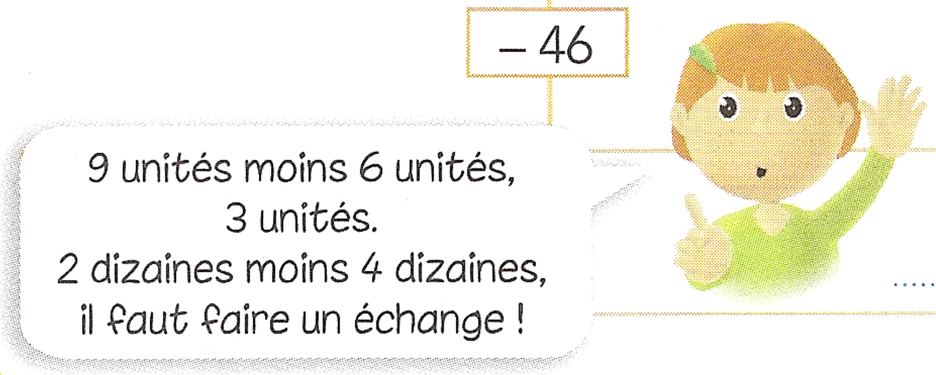

3

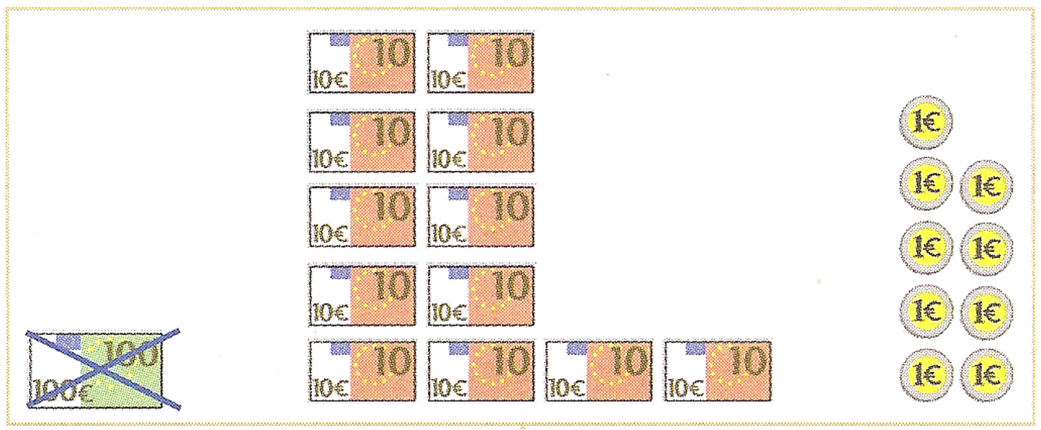

– 46

0 8 3

3

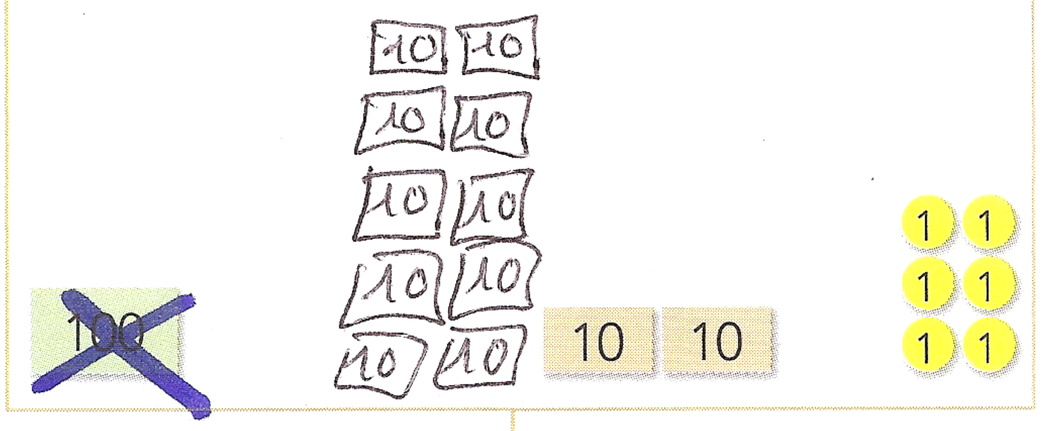

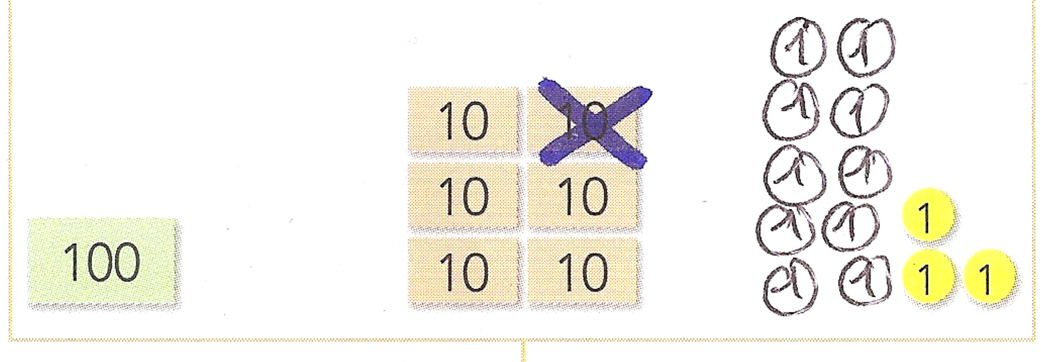

Écris les soustractions, **calcule** comme Nina (fais les échanges) et écris les résultats.

126 – 92 = 34

– 92

0 3 4

163 – 145 = 118

– 145

1 1 8

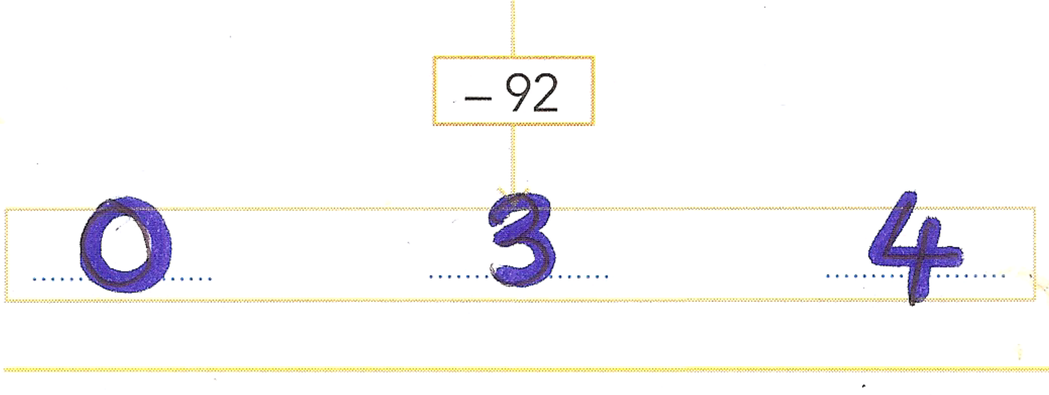

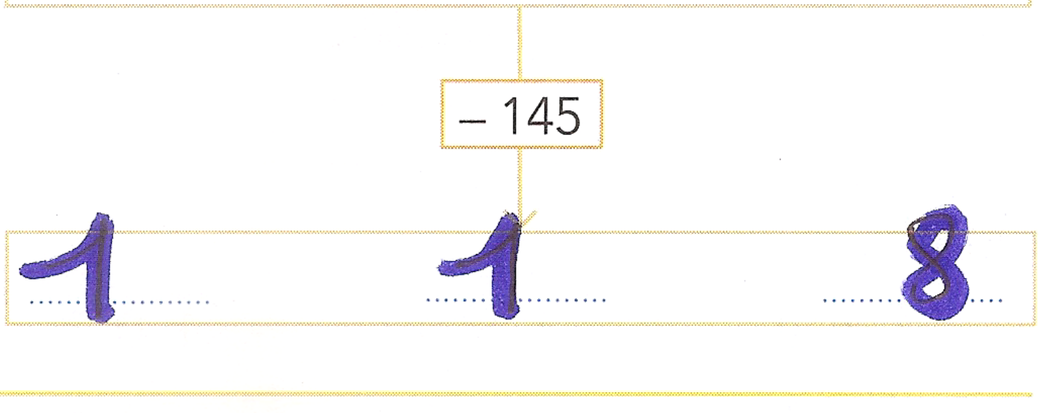

Écris les soustractions, **calcule** comme Nina (fais les échanges) et écris les résultats.

157 – 71 = 86

– 71

0 8 6

194 – 48 = 146

– 48

1 4 6

4

3 Vers la soustraction en colonnes avec retenue : échange d'1 centaine contre 10 dizaines.