# Géométrie 2

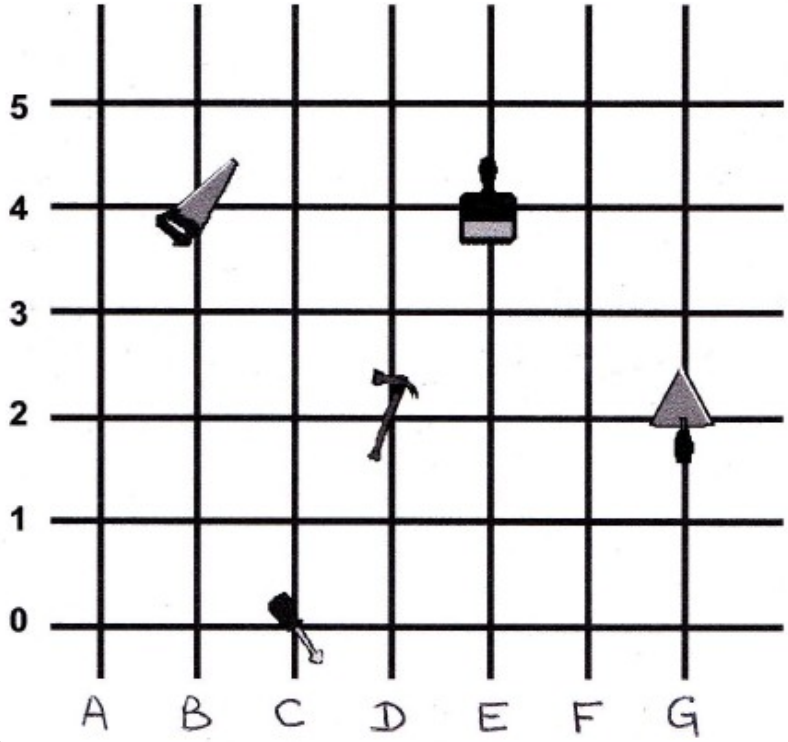

Complète le tableau en indiquant la position des objets dans le quadrillage.

| | |
|---|---|
| scie | (….. , …..) |
| pinceau | (….. , …..) |
| truelle | (….. , …..) |
| tournevis | (….. , …..) |
| marteau | (….. , …..) |

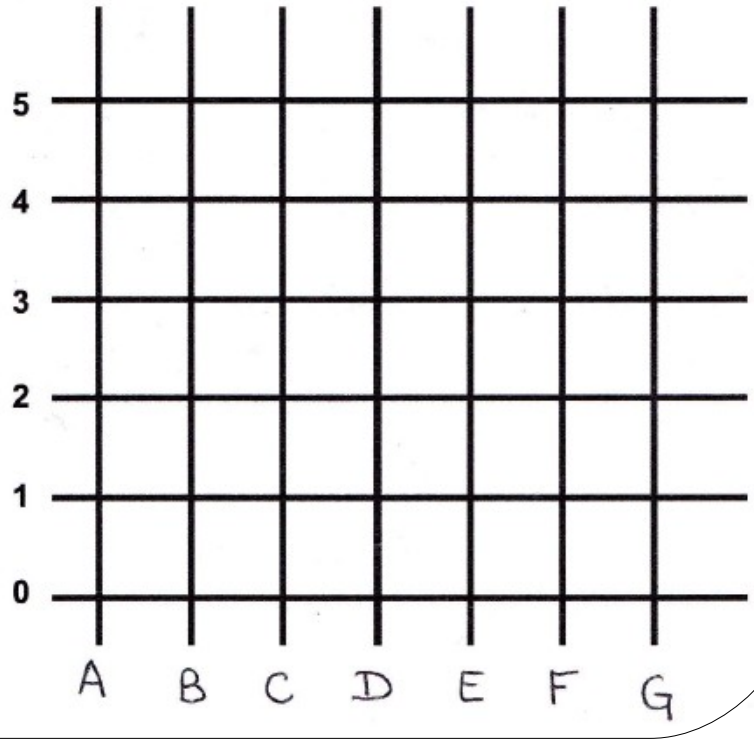

Dessine dans le quadrillage les formes dont la position est indiquée dans le tableau.

| | |
|---|---|
| ▲ | (3 , E) |
| ● | (1 , F) |
| ◇ | (4 , A) |
| ⌃ | (5 , G) |
| ♥ | (2 , C) |