Les positions des lignes : devoir

Observe les lances des chevaliers lors d'un tournoi. Donne la position qu'elles ont entre-elles. (// ou X)

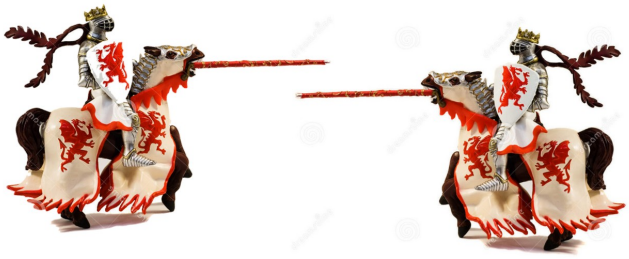

_____

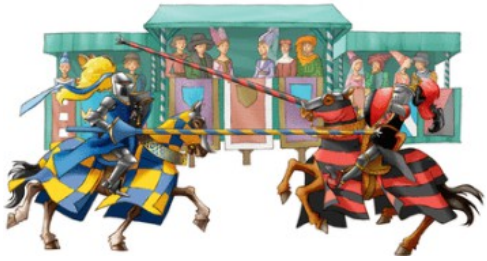

_____

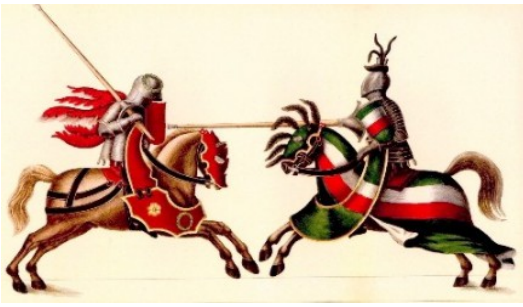

_____

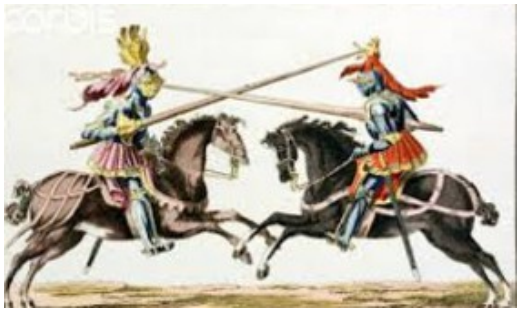

_____

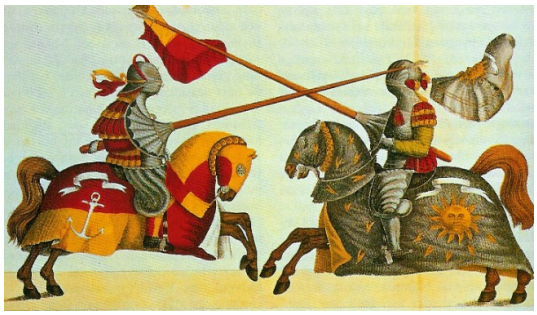

_____

As-tu déjà vu Robin des bois ? Cela se passe au Moyen-Âge (le temps des chevaliers) . Observe les flèches lancées par ces personnages de Robin des bois et dis si leur trajectoire entre-elles est parallèle ou sécante.

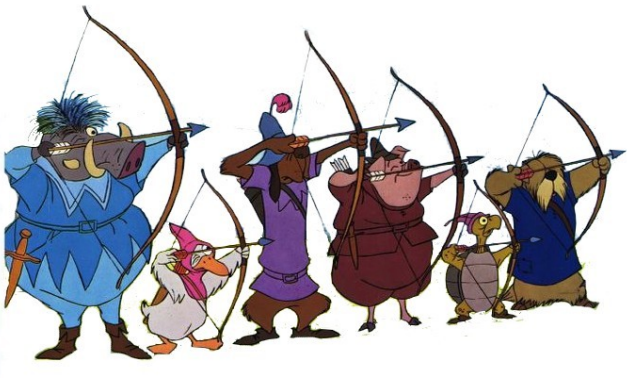

A B C D E F

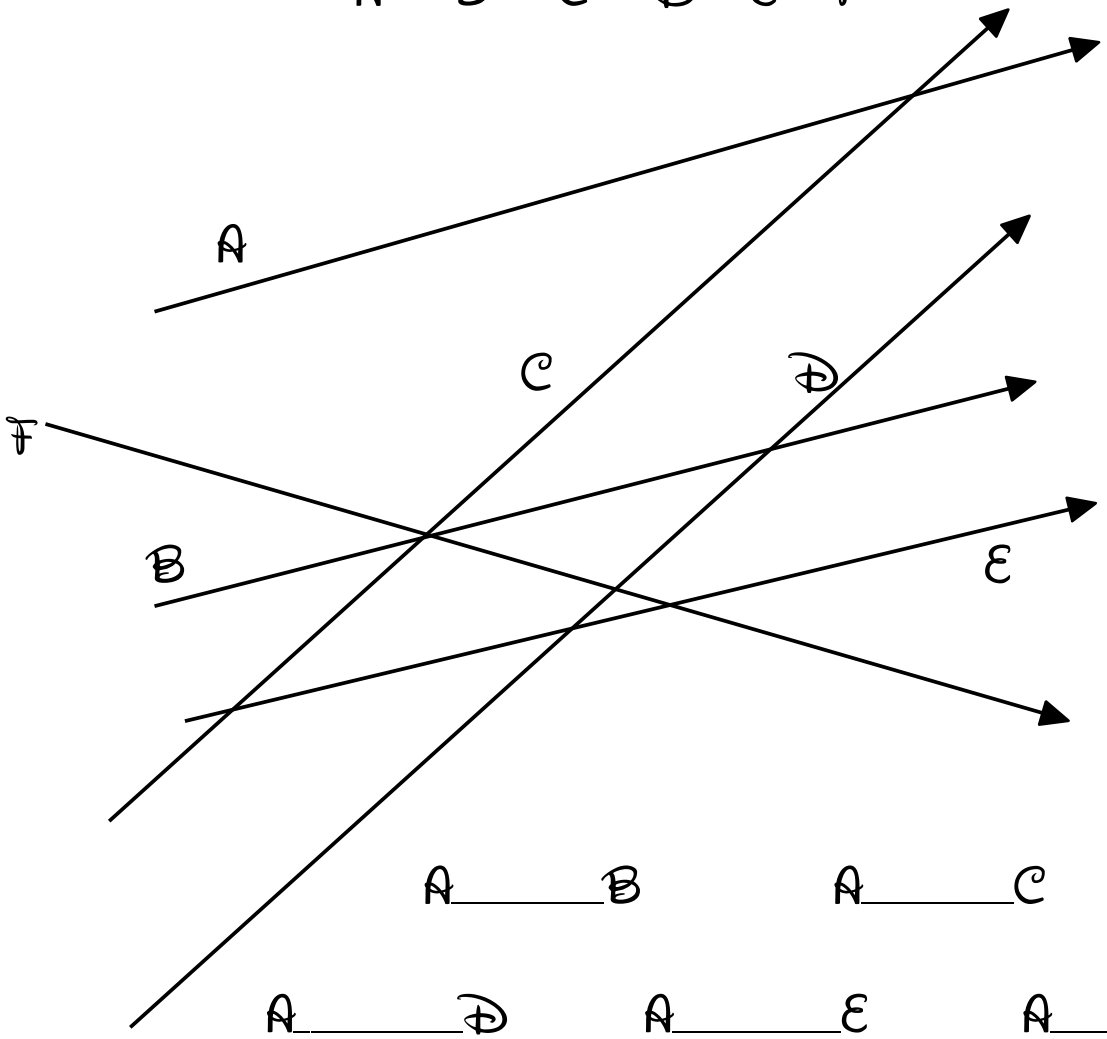

A_____B A_____C

A_____D A_____E A_____F

B_____C B_____D B_____E B_____F

C_____D C_____E C_____F D_____E