Géométrie

CM1

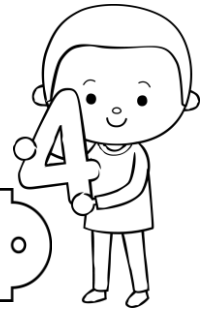

..../..../.....

PRÉNOM : .....

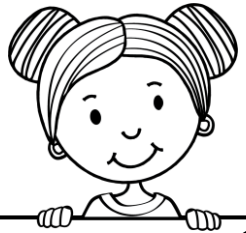

①

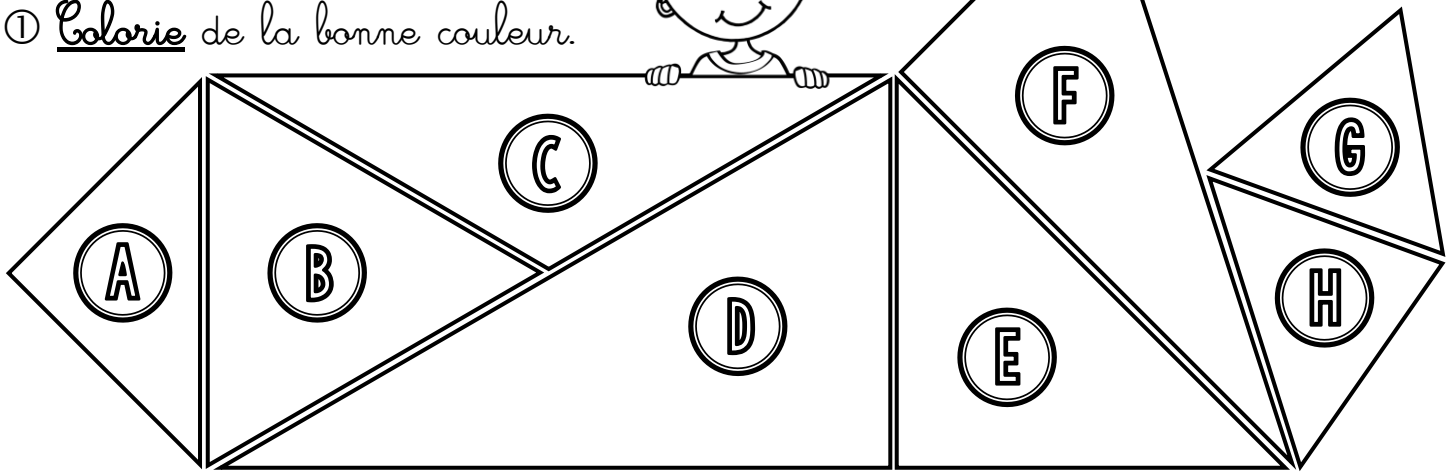

Colorie de la bonne couleur.

https://laclassebleue.fr/

triangle rectangle	triangle isocèle	triangle équilatéral
BLEU	JAUNE	ROUGE

triangle isocèle rectangle
VIOLET

② **Construis un triangle équilatéral** ABC de 5 cm de côté :

☐ J'ai vérifié les mesures. ☐ J'ai nommé les sommets. ☐ J'ai codé les propriétés.

③

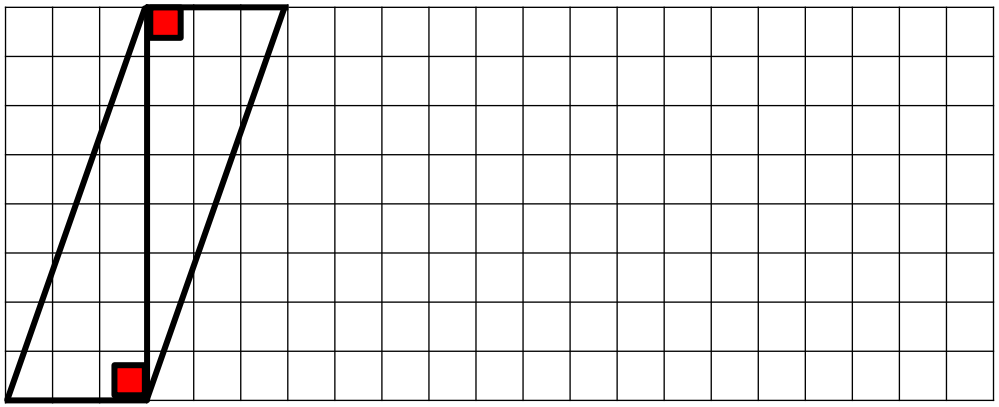

Continue la frise.