# Dessinez le symétrique par rapport au point O

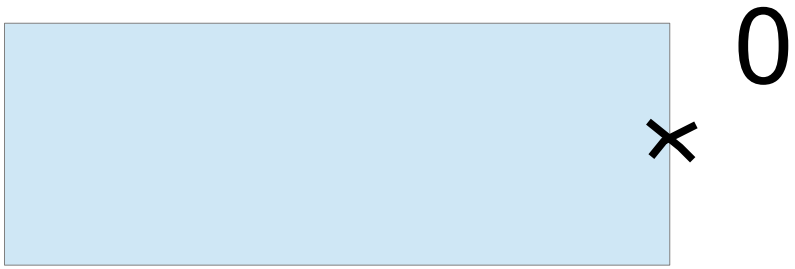

# Dessiner le symétrique par rapport à la droite (d)

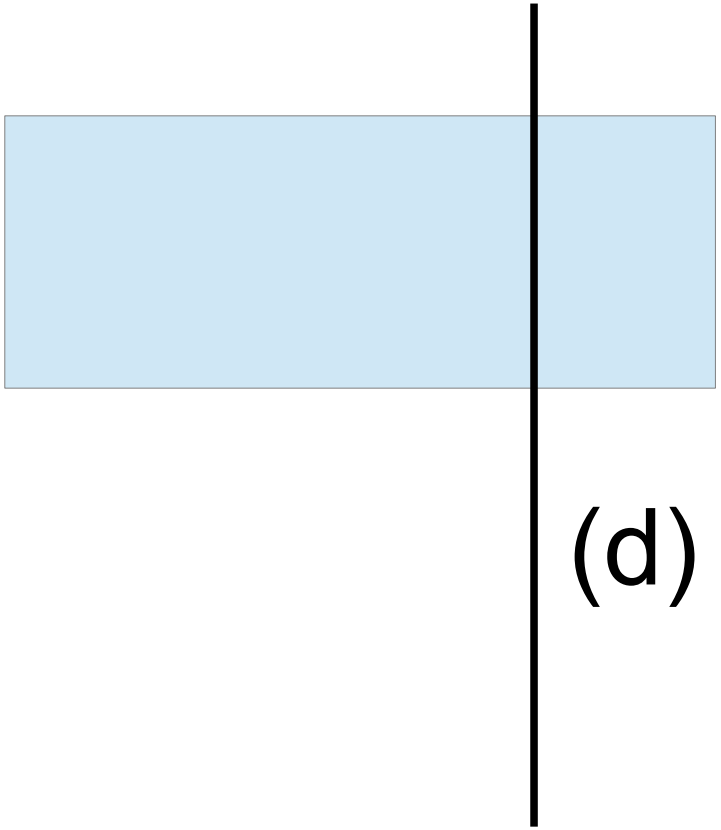

# Quelle(s) figures(s) a (ont) un centre de symétrie ?

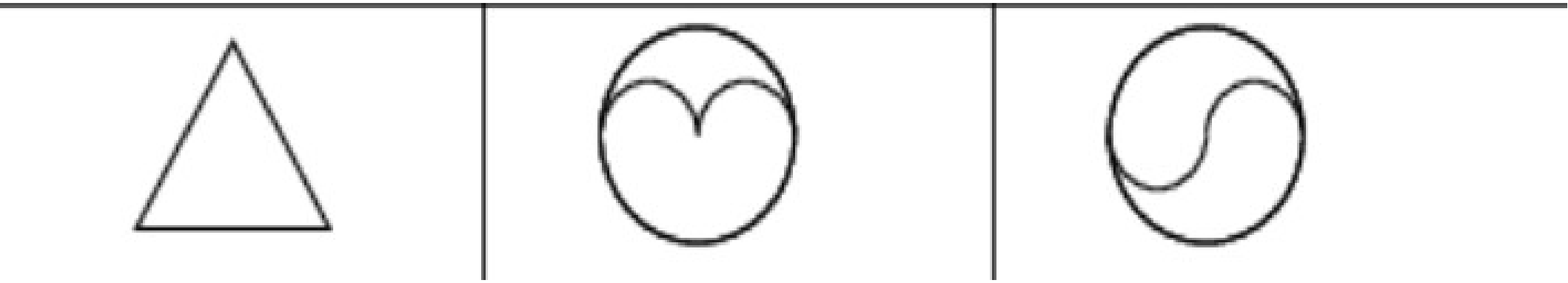

# Ex 20

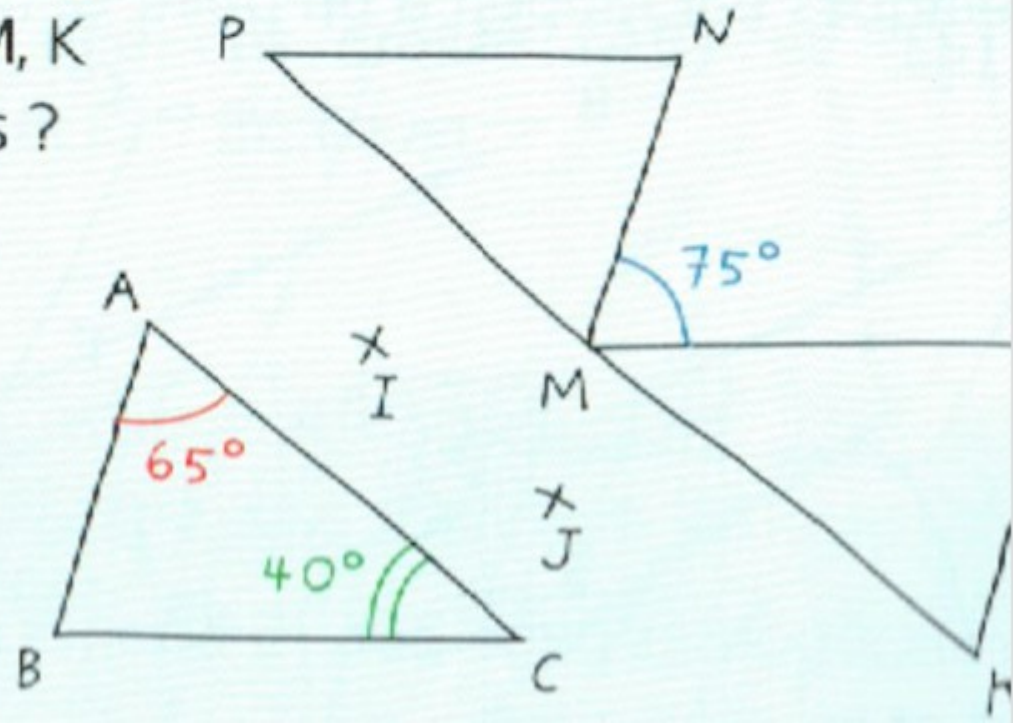

: Les points sont-ils alignés ?

Sur la figure ci-dessous, faite à main levée :

- les triangles ABC et MNP sont symétriques par port à un point I ;
- les triangles ABC et KLM sont symétriques par port à un point J.

Les points P, M, K sont-ils alignés ? Expliquer.

# Indices ex 20

| D | O | C |
|---|---|---|
| $\widehat{PMN}$ et | | $\widehat{PMN} =$ |
| $\widehat{KML}$ et | | $\widehat{KML} =$ |
| | | $\widehat{PMN} + \quad + \quad =$ |