Denombrement - Fiche modele

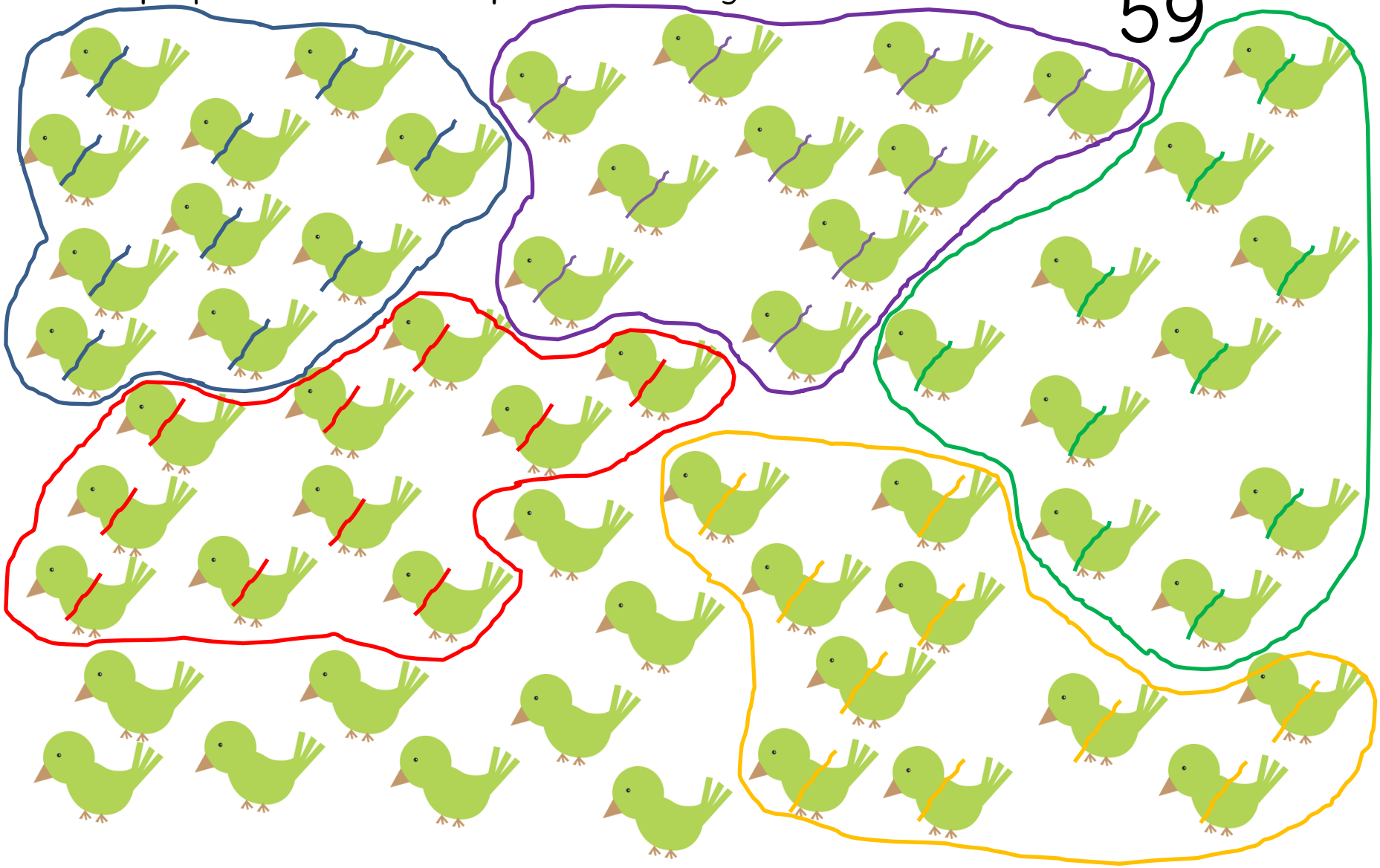

Fais des paquets de dix et compte combien il y a d'oiseaux :

59

Denombrement

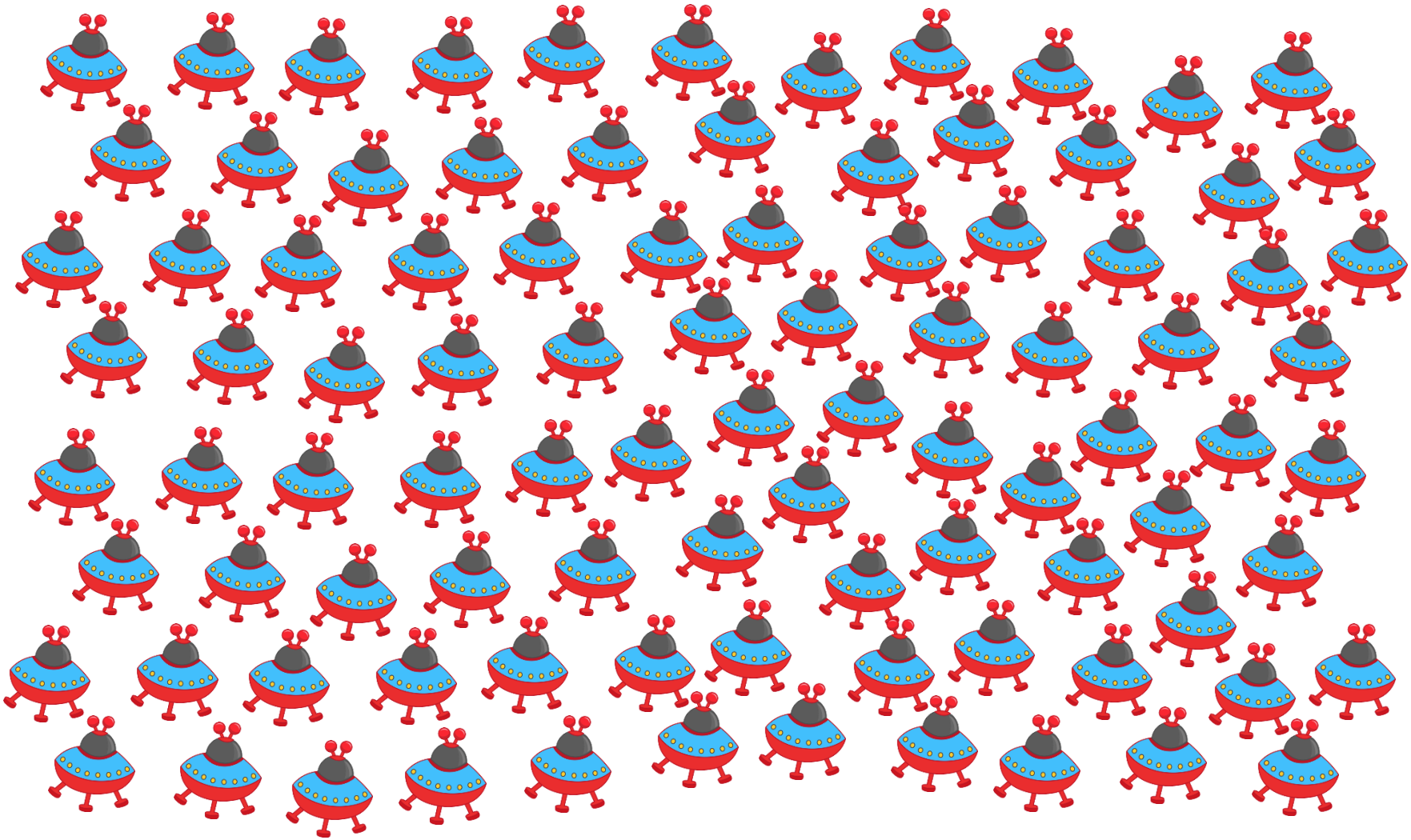

1

Fais des paquets de dix et compte combien il y a de vaisseaux :

Denombrement

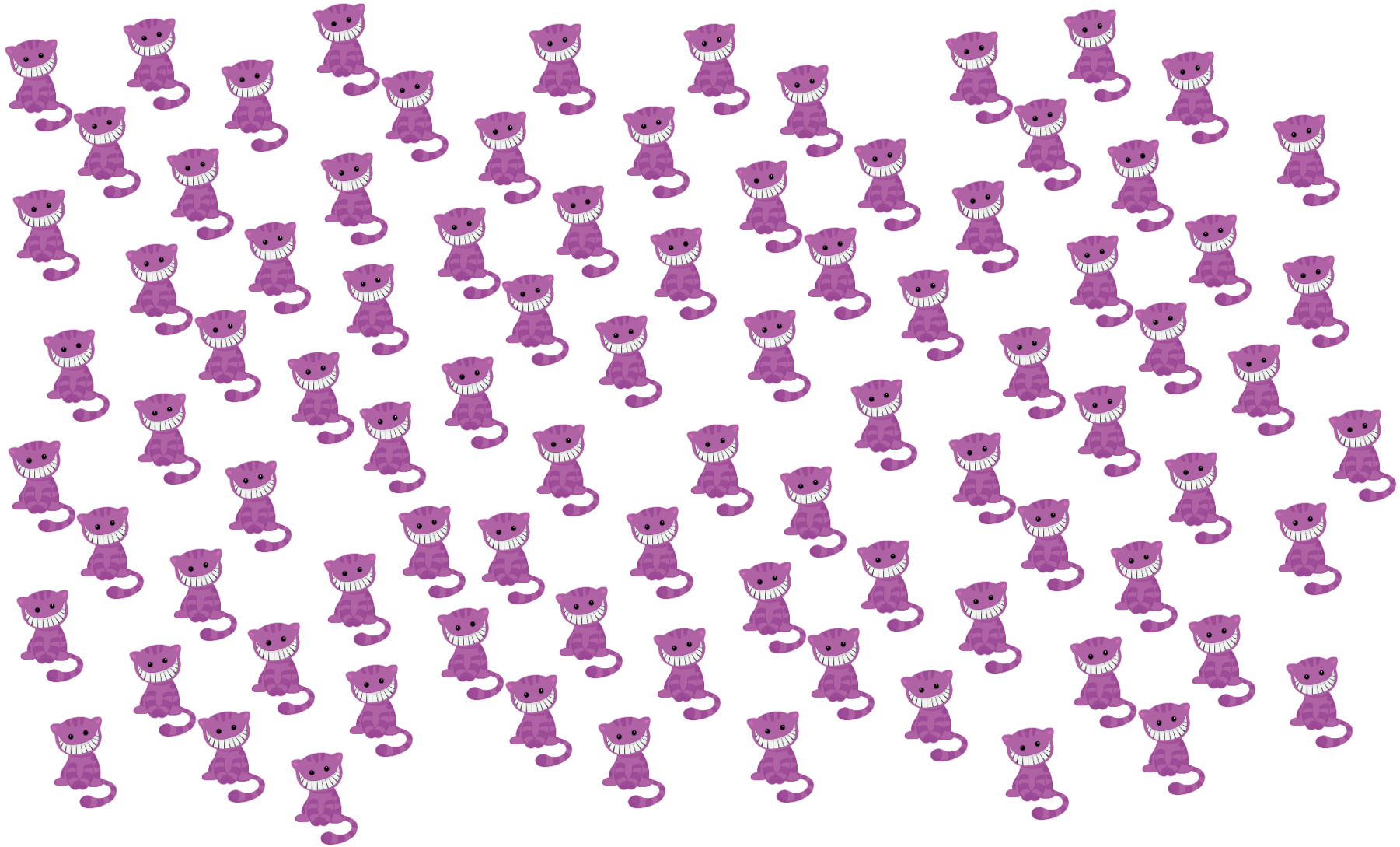

2

Fais des paquets de dix et compte combien il y a de chats :

Ecole de Crevette

Denombrement

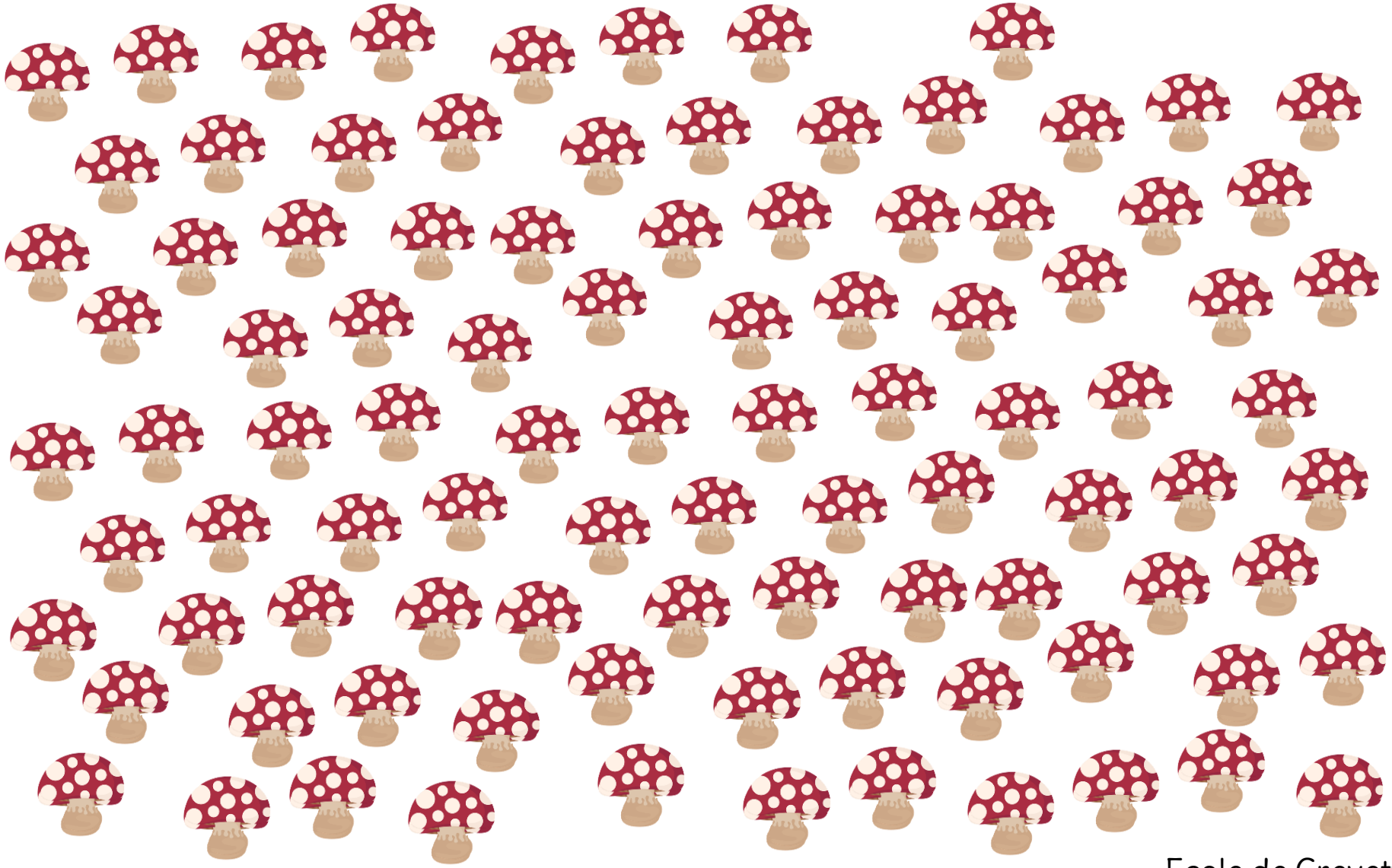

3

Fais des paquets de dix et compte combien il y a de champignons :

Ecole de Crevette

Denombrement

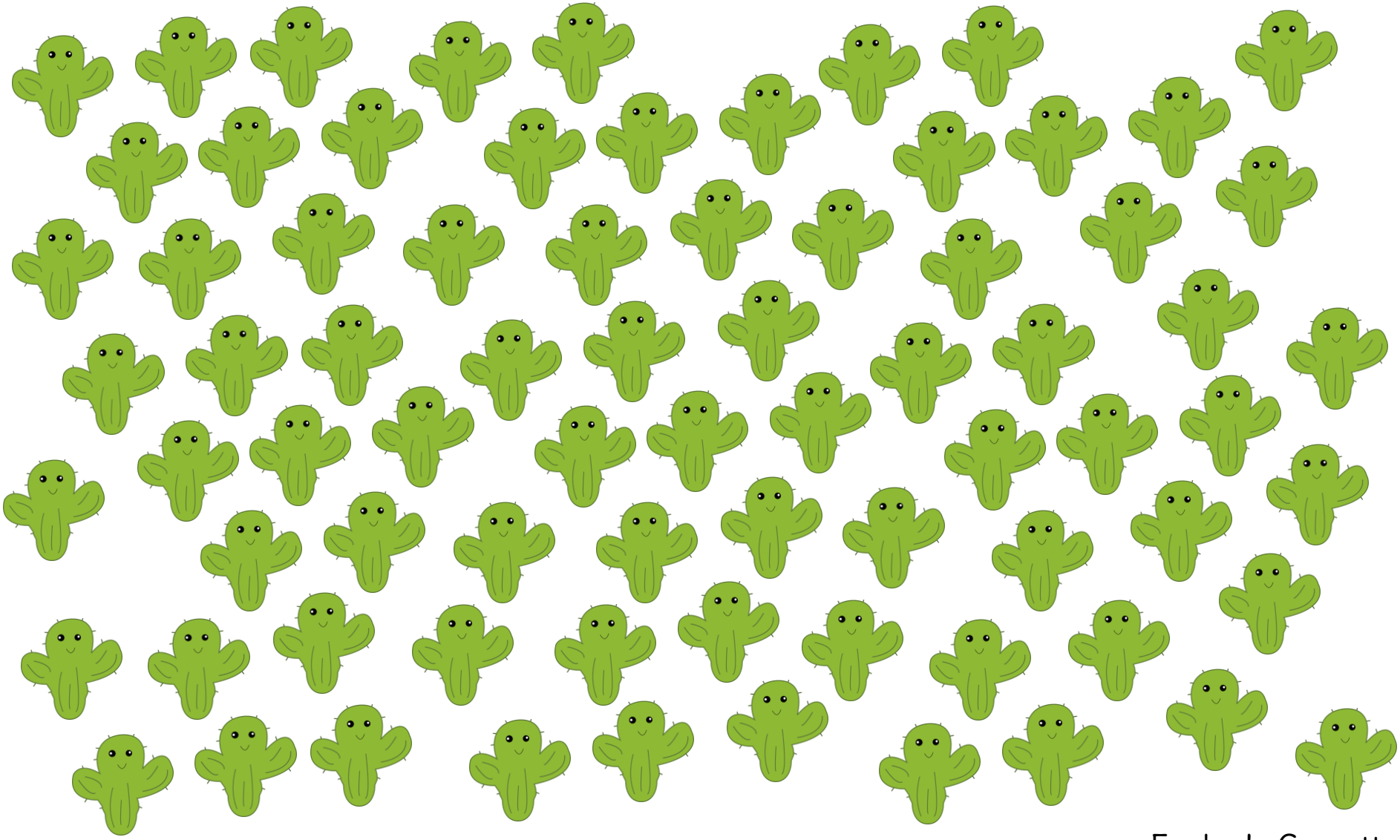

4

Fais des paquets de dix et compte combien il y a de cactus :

Ecole de Crevette

Denombrement

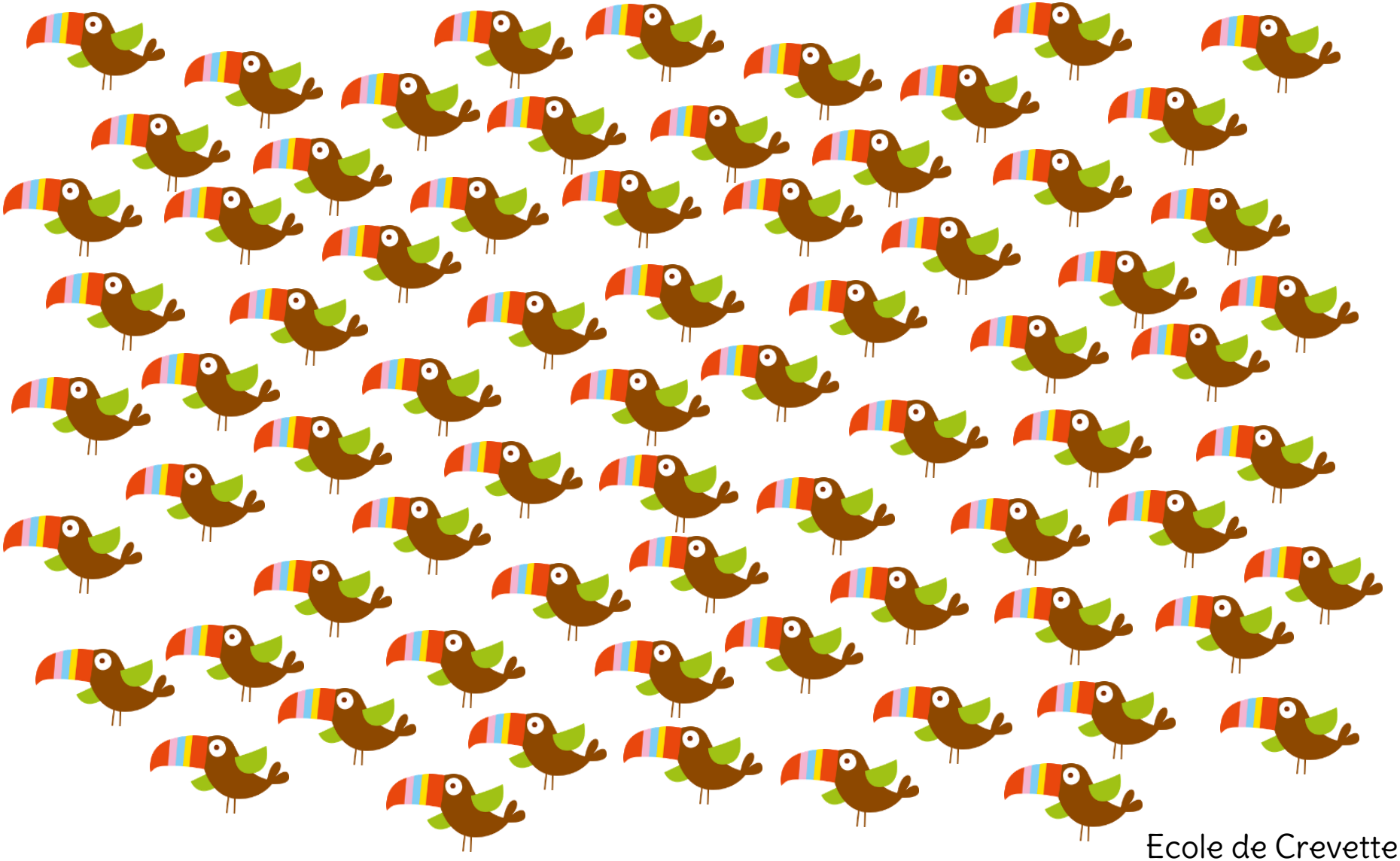

5

Fais des paquets de dix et compte combien il y a d'oiseaux :

Denombrement

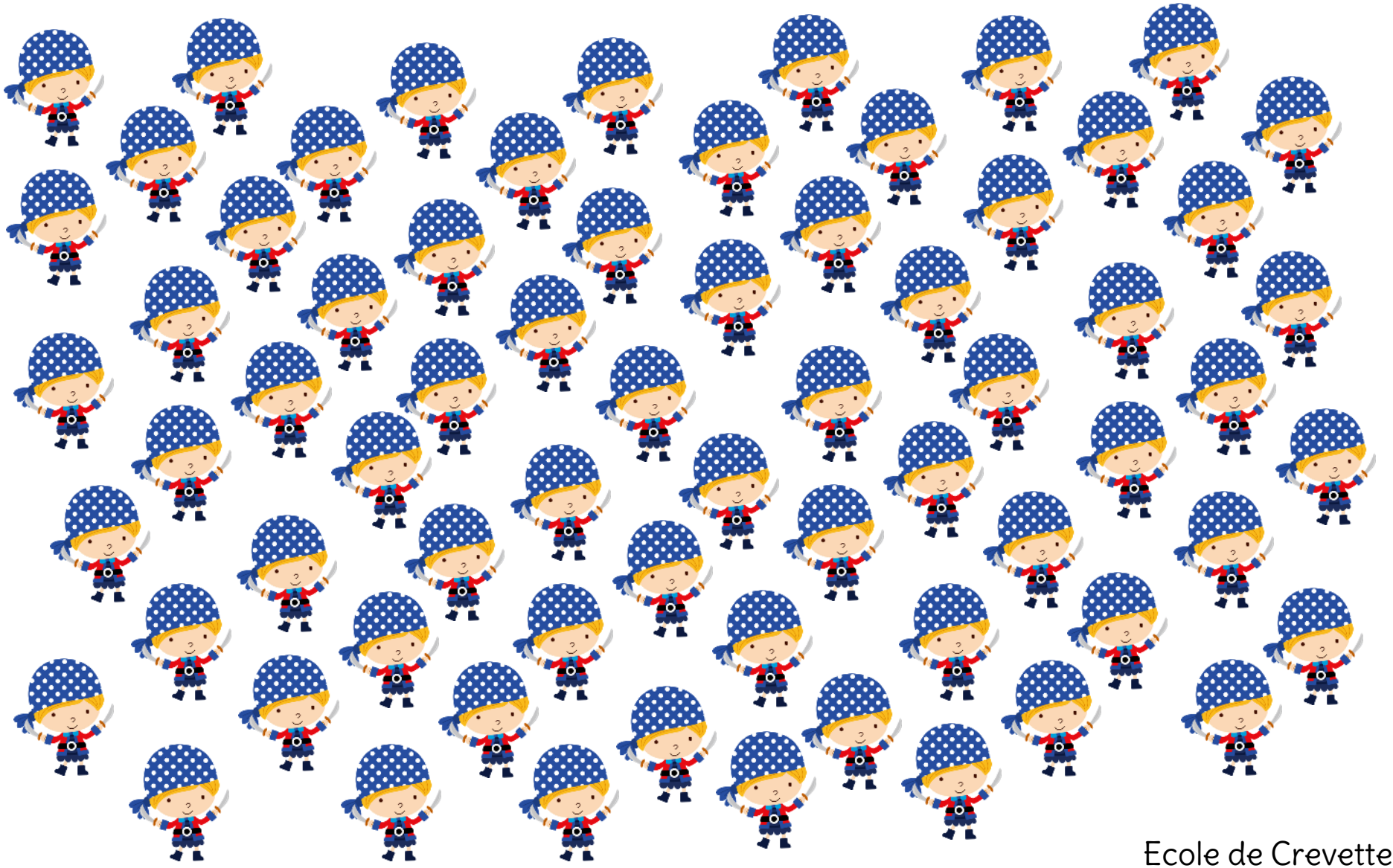

6

Fais des paquets de dix et compte combien il y a de pirates :

Ecole de Crevette

Denombrement

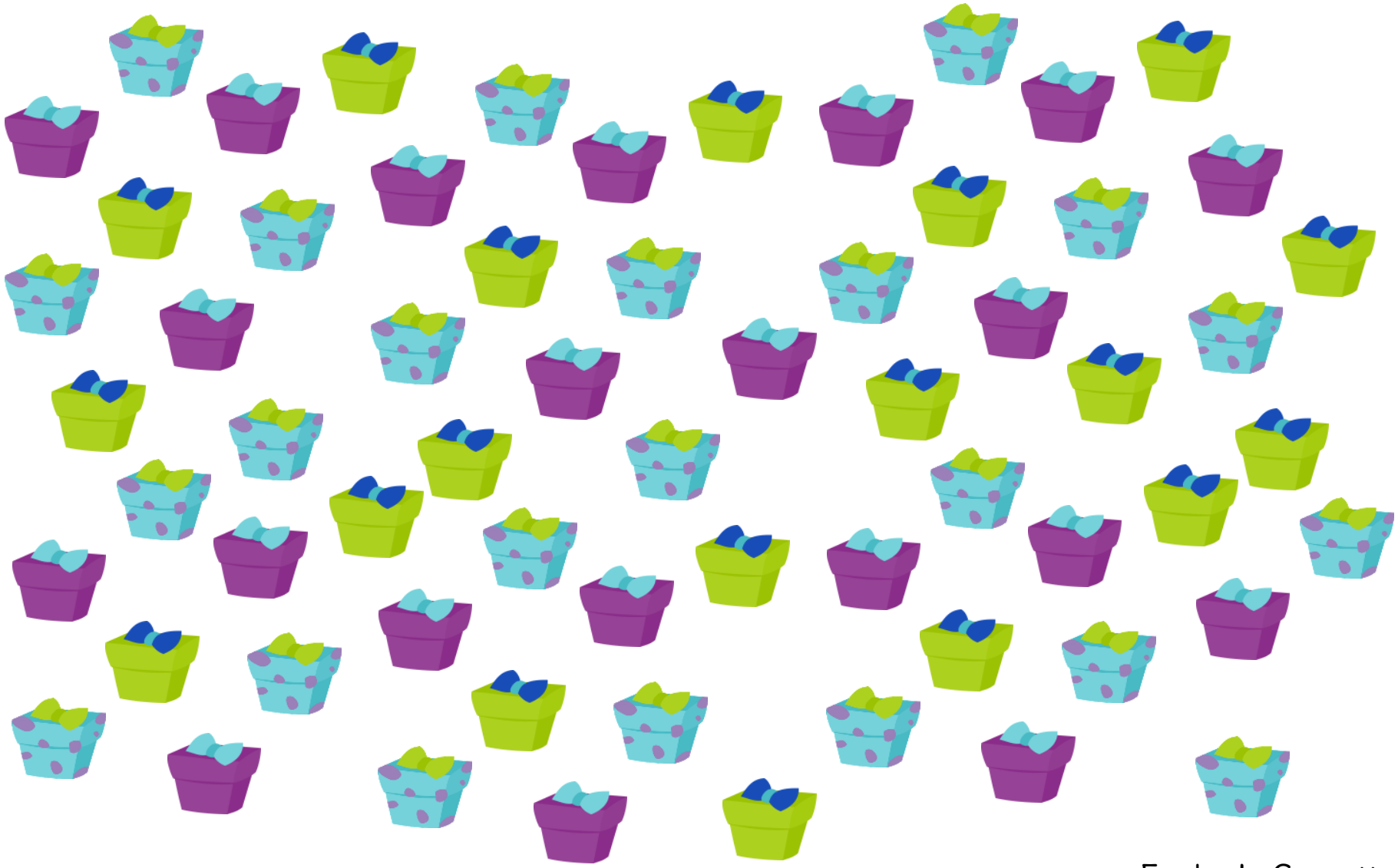

7

Fais des paquets de dix et compte combien il y a de cadeaux :

Denombrement

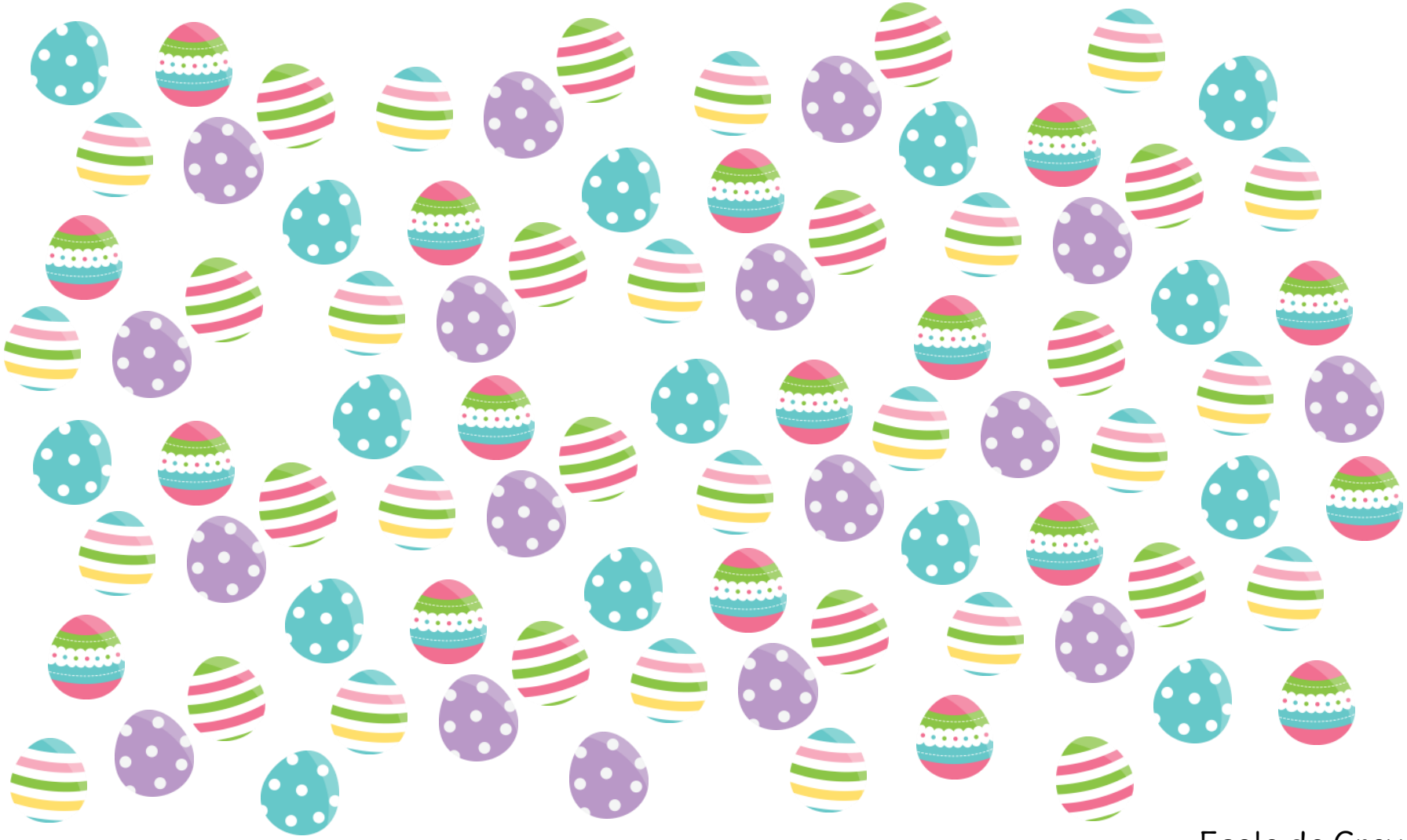

8

Fais des paquets de dix et compte combien il y a d'œufs :

Denombrement

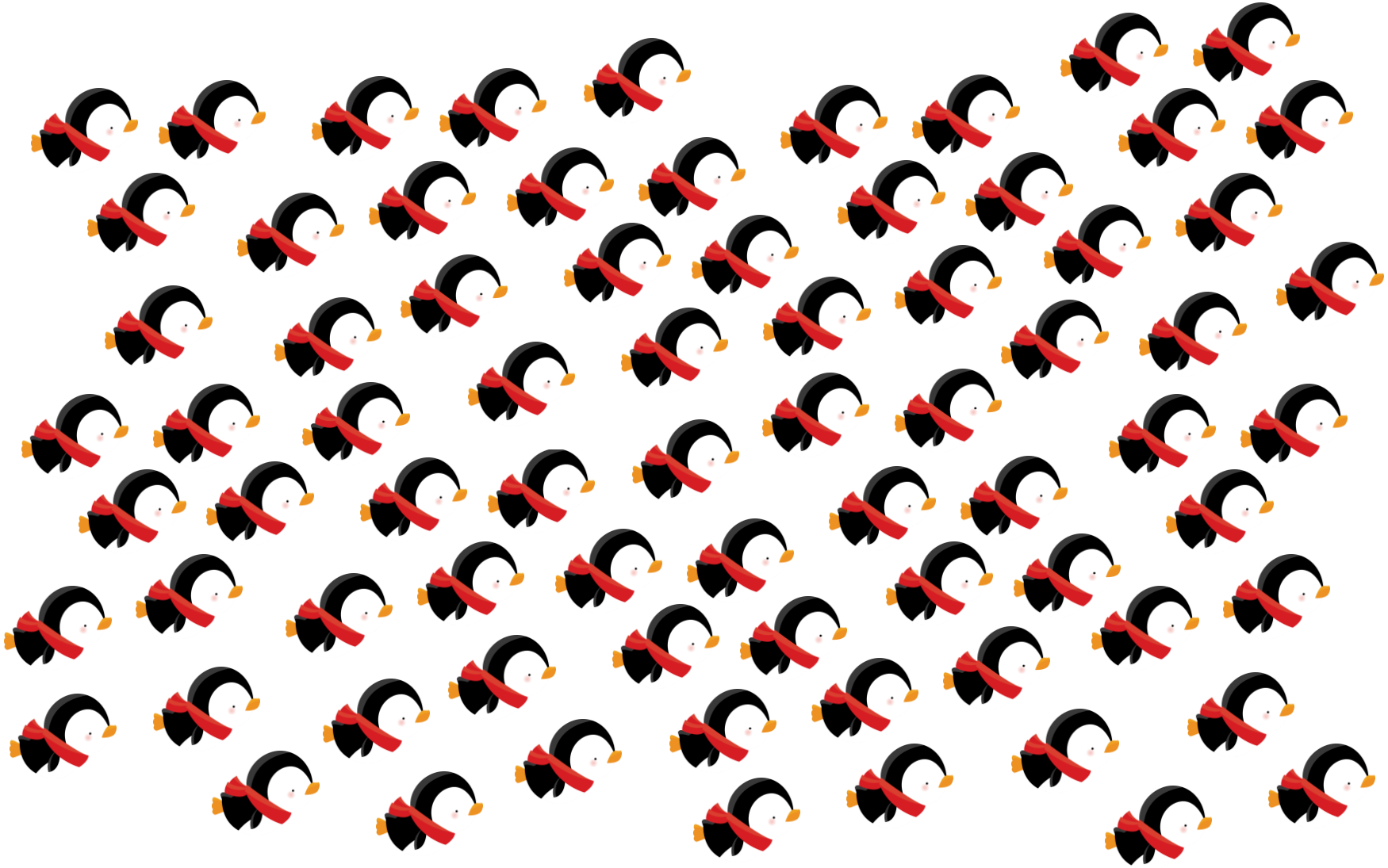

9

Fais des paquets de dix et compte combien il y a de pingouins :

Denombrement

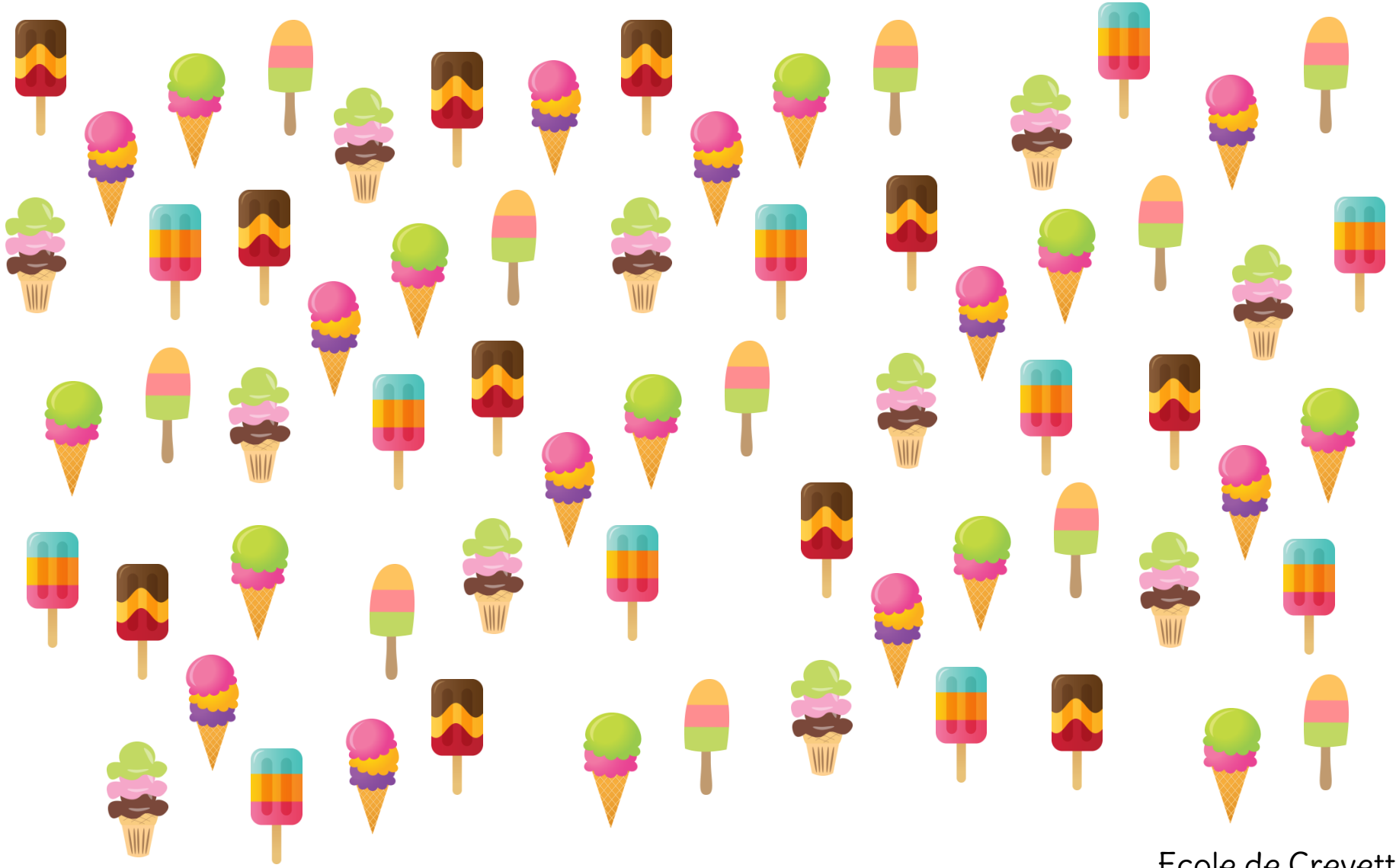

10

Fais des paquets de dix et compte combien il y a de glaces :

Ecole de Crevette

Fiches de suivi

Denombrement

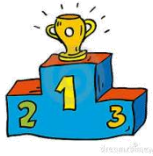

1. _____
2. _____
3. _____
4. _____
5. _____
6. _____
7. _____
8. _____
9. _____
10. _____

Denombrement

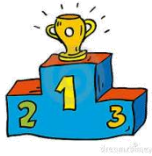

1. _____
2. _____
3. _____
4. _____
5. _____
6. _____
7. _____
8. _____
9. _____
10. _____

Denombrement

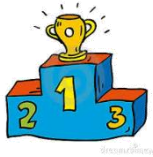

1. _____
2. _____
3. _____
4. _____
5. _____
6. _____
7. _____
8. _____
9. _____
10. _____

Denombrement

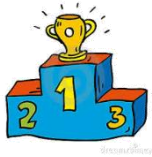

1. _____
2. _____
3. _____
4. _____
5. _____
6. _____
7. _____
8. _____
9. _____
10. _____

Réponses

Denombrement

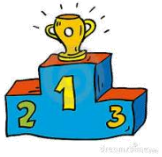

1. ____94____
2. ____88____
3. ____96____
4. ____76____
5. ____72____
6. ____68____
7. ____63____
8. ____85____
9. ____75____
10. ___66_____