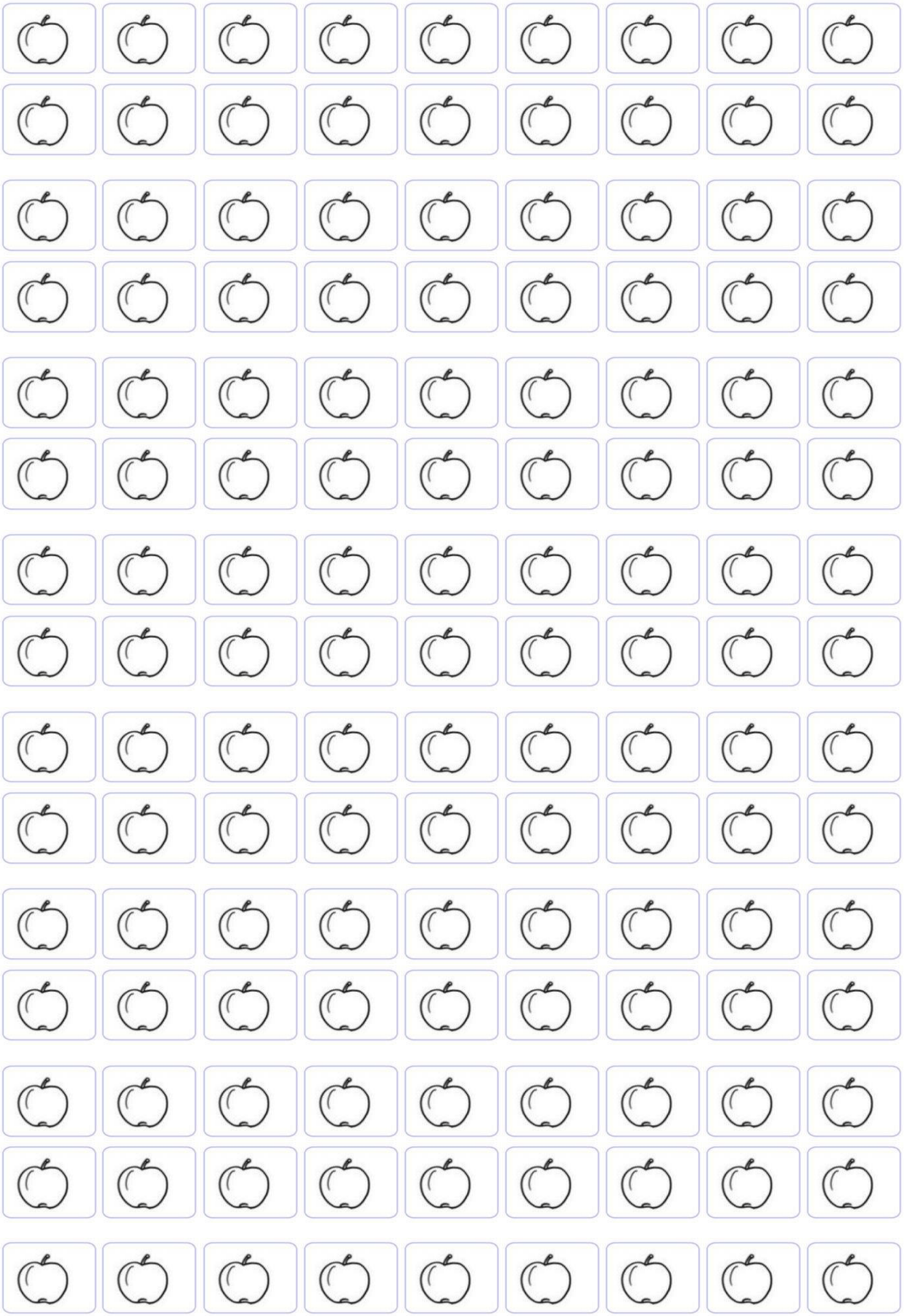

Prénom _____

Date : _____

GS

Découvrir les nombres: **Retrouver les décompositions des nombres inférieurs à 10.**

Complète les paniers avec des pommes de deux couleurs différentes en respectant les calculs. Ecris le nombre de pommes en tout.

Prénom _____

Date : _____

GS

Découvrir les nombres: **Retrouver les décompositions des nombres inférieurs à 10.**

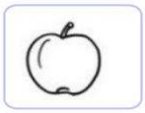

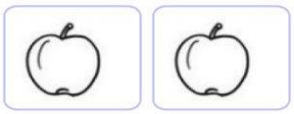

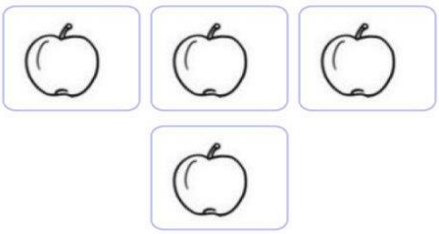

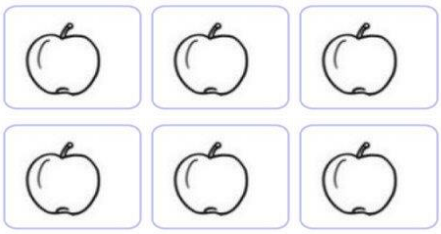

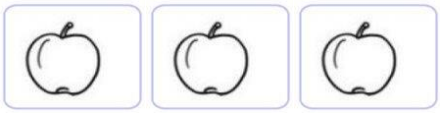

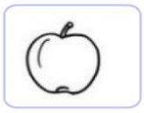

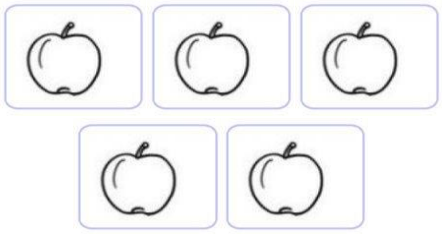

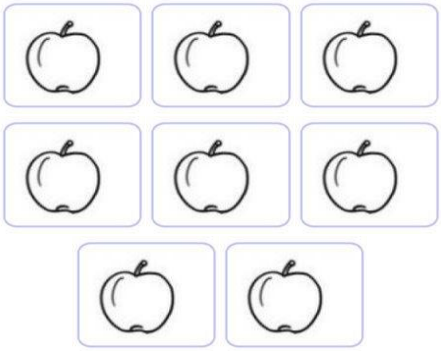

Complète les paniers avec des pommes pour obtenir le nombre demandé. Ecris le calcul obtenu.