

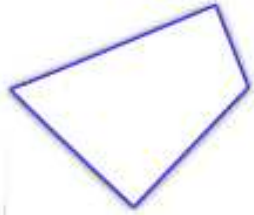
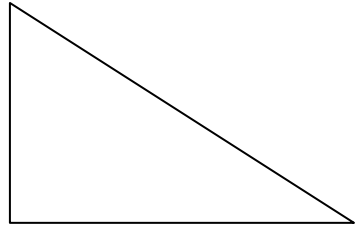





# Les angles droits

1- Utilise ton gabarit pour trouver les angles droits et barre les autres.



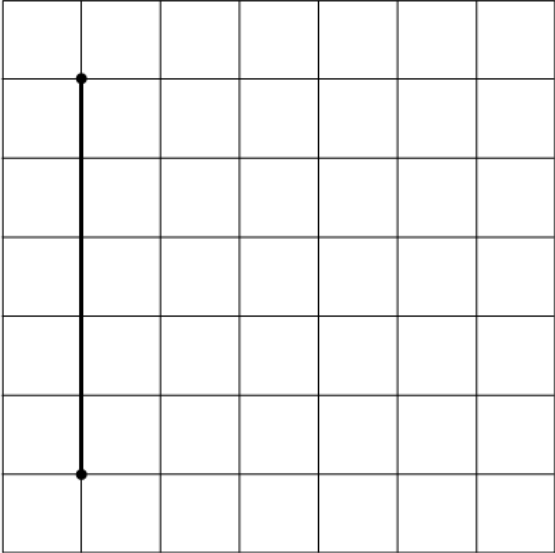
2 – Note les angles droits sur chaque figure, puis écris leur nombre, comme dans l'exemple.

 <p>2 angles droits</p> <p>.....</p>	 <p>.....</p>	 <p>.....</p>
 <p>.....</p>	 <p>.....</p>	 <p>.....</p>

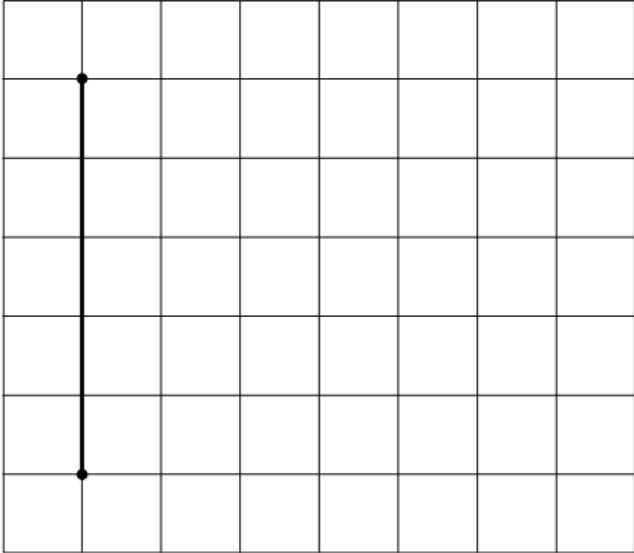
# Carrés et rectangles

## 1. Complète les figures avec ta règle.


Trace un carré.



Trace un rectangle.



## 2. Complète le carré .



## 3. Complète le rectangle.



## 4. Cette figure est-elle un carré ? Pourquoi ?




.....

.....

.....

.....

## 5. Cette figure est-elle un rectangle ? Pourquoi ?



.....

.....

.....

.....