Prénom :…… Date : ……

Parallèles

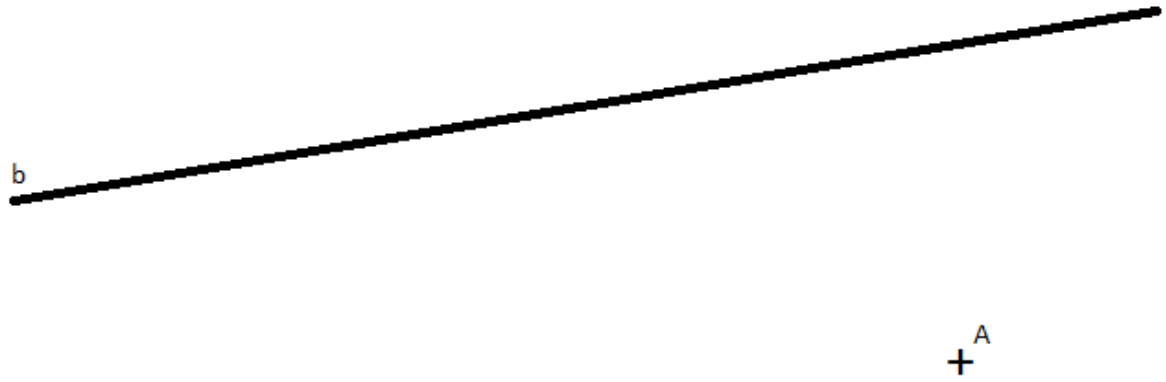

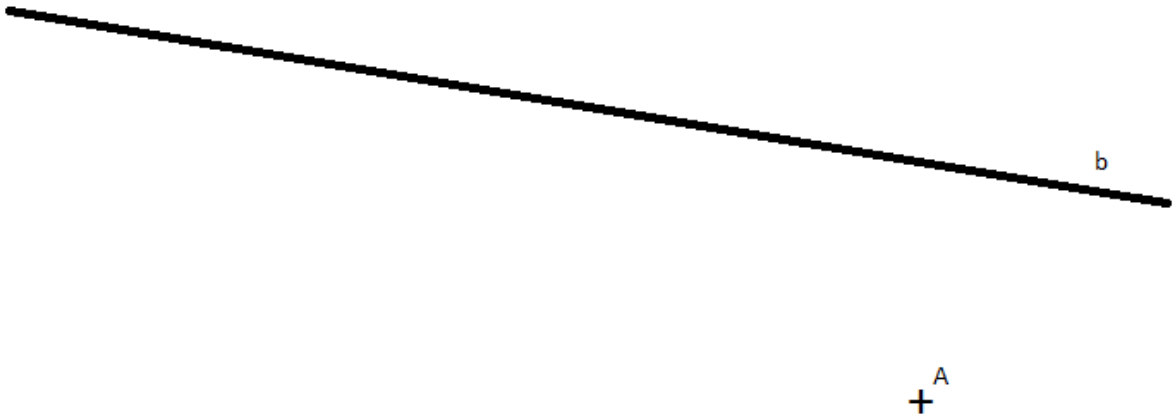

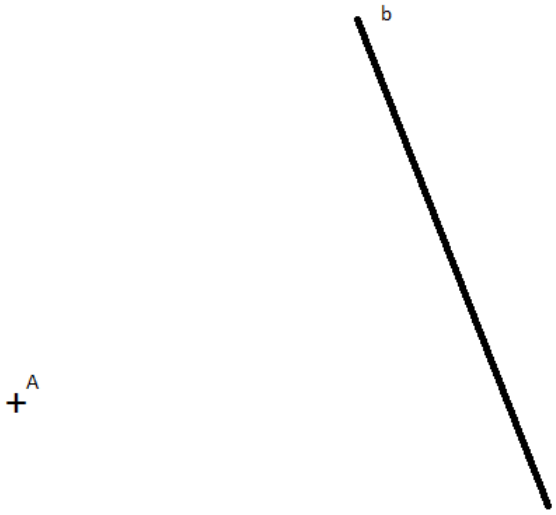

Trace les parallèles aux droites (b) passant par le point A

Prénom :…… Date : ……

Perpendiculaires

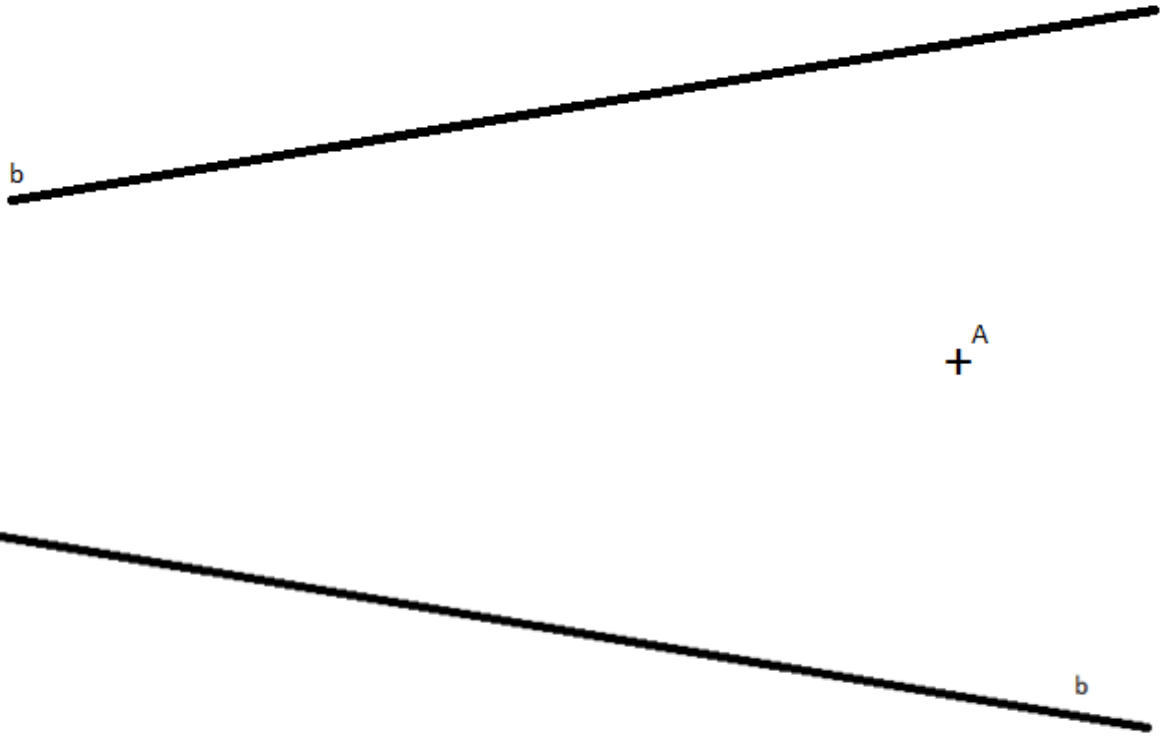

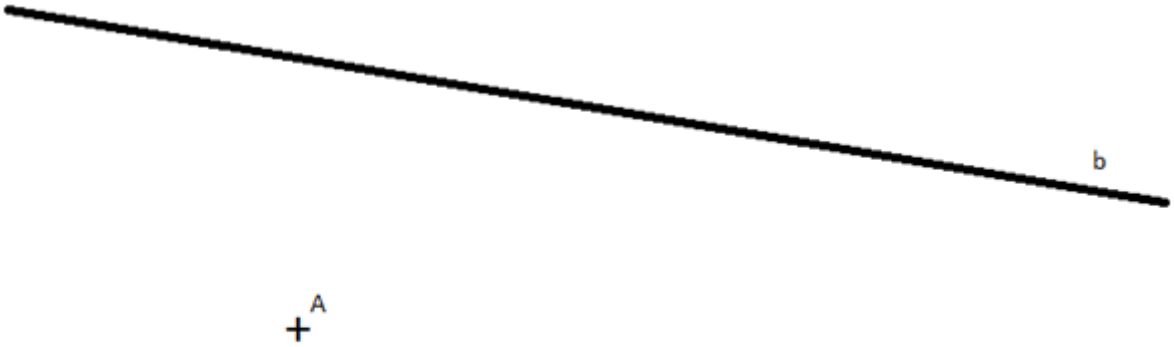

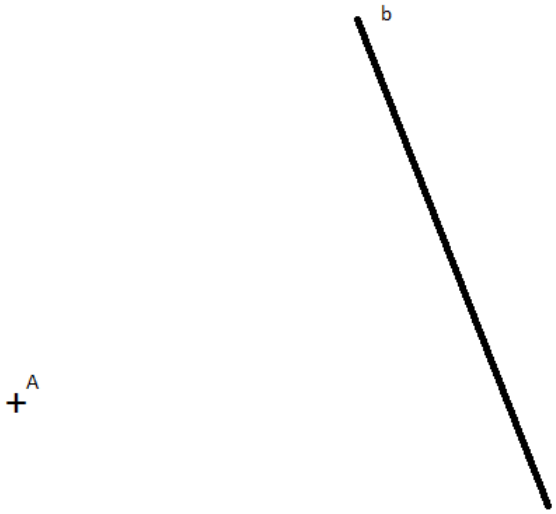

Trace les perpendiculaires aux droites (b) passant par le point A