Maths

1

Déplacement sur quadrillage

Date :

Prénom :

1 L'araignée se déplace en suivant les lignes. Trace son chemin et indique d'un point bleu son point d'arrivée.

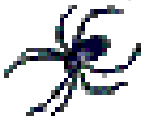

←	↑	↑	←	←	↓	→

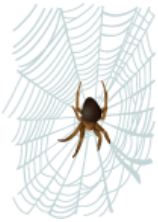

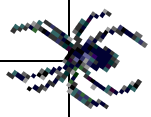

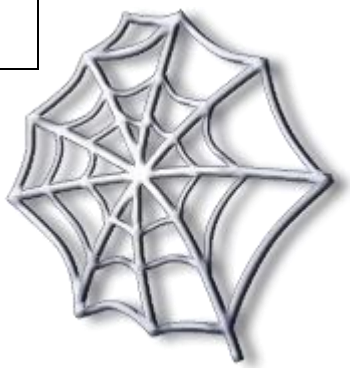

2

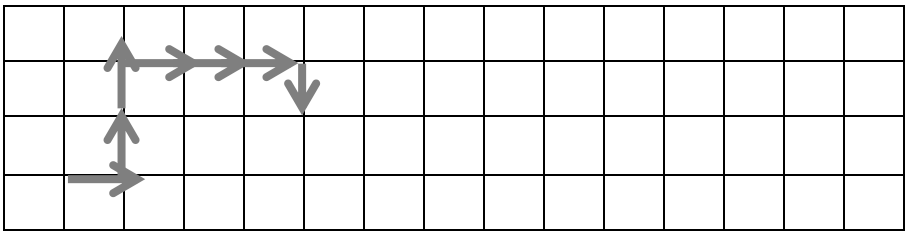

Ecris le codage qui correspond à ce déplacement.

Maths

2

Date :

Prénom :

Déplacement sur quadrillage

1 La grenouille se déplace en sautant dans les cases. Trace son chemin et indique d'un point bleu son point d'arrivée.

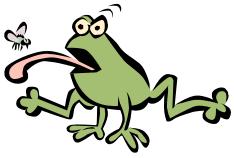

3 →	4 ↓	2 →	2 ↑	1 ←	4 ↑	1 →

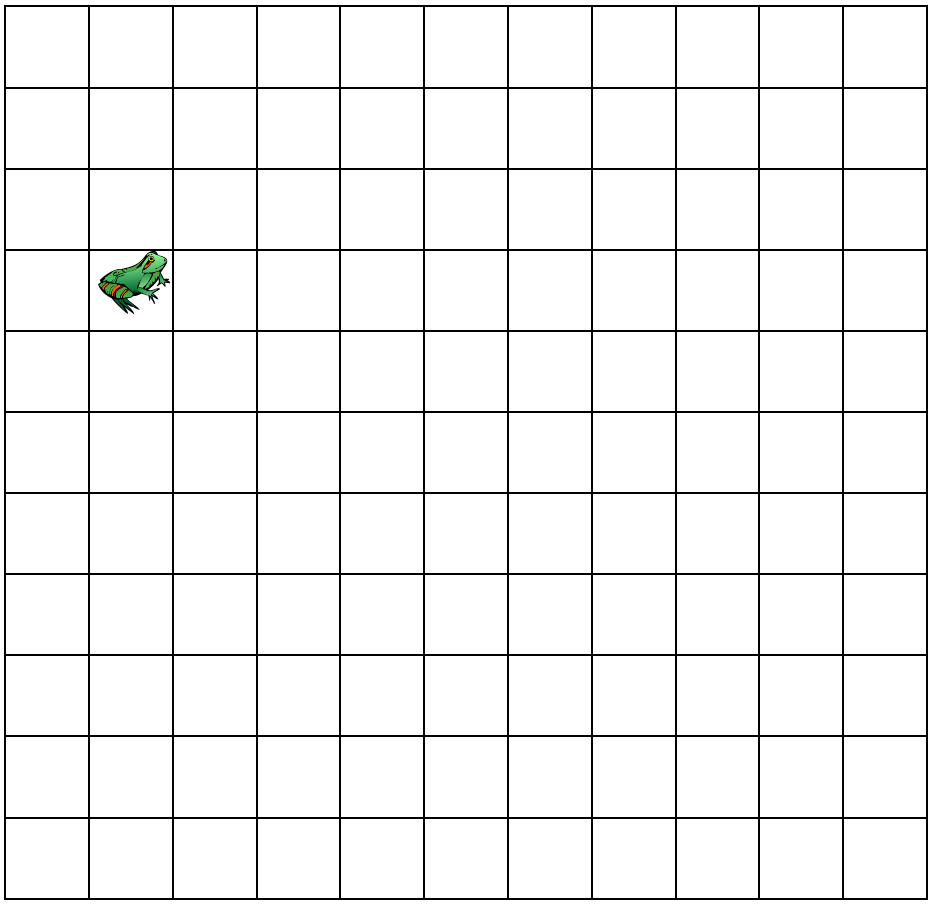

2

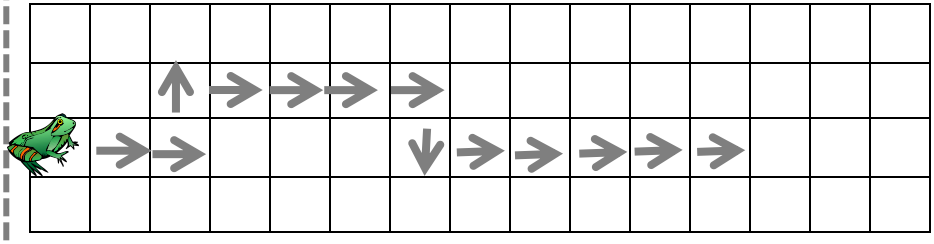

Ecris le codage qui correspond à ce déplacement.