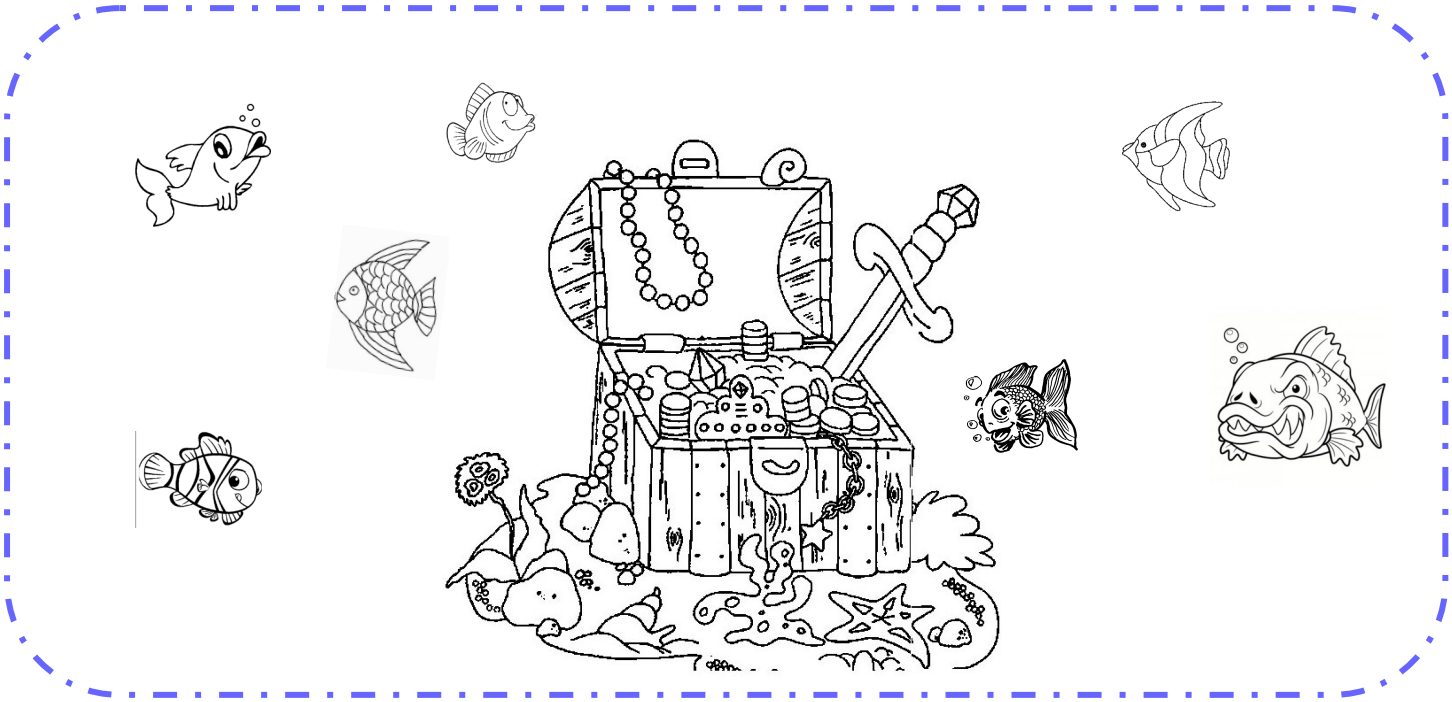

Il y a 14 poissons dans l'aquarium. Combien sont cachés derrière le coffre ?

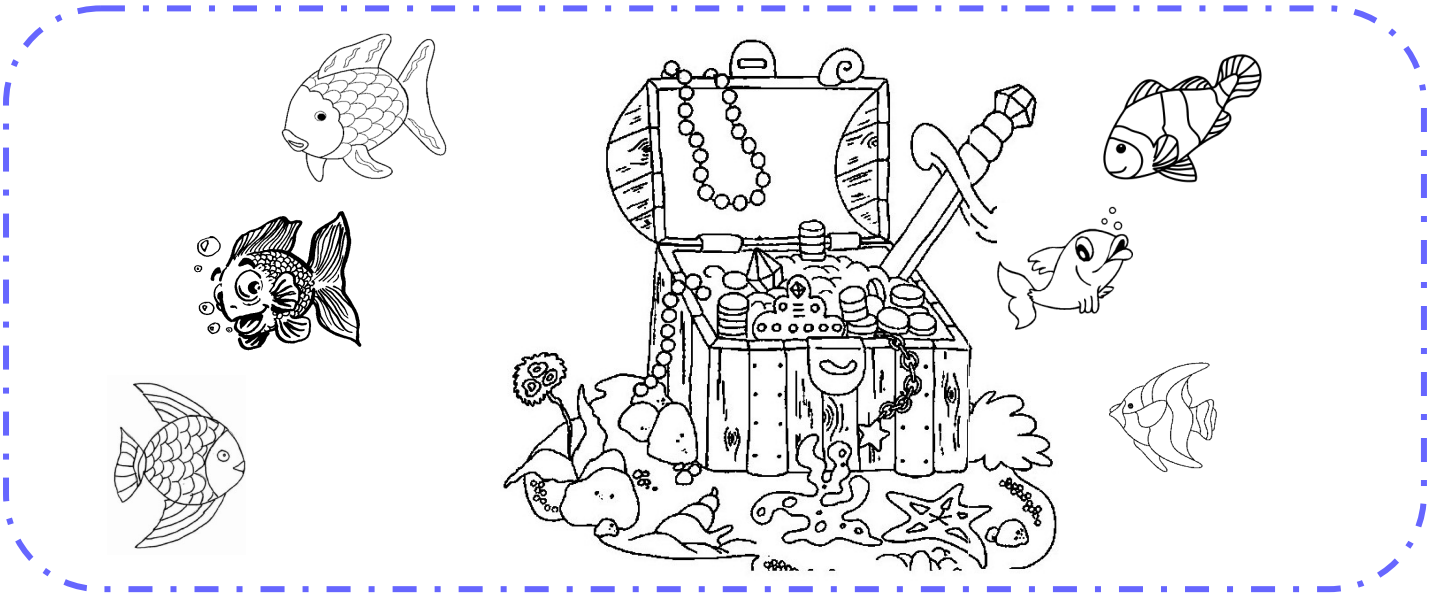

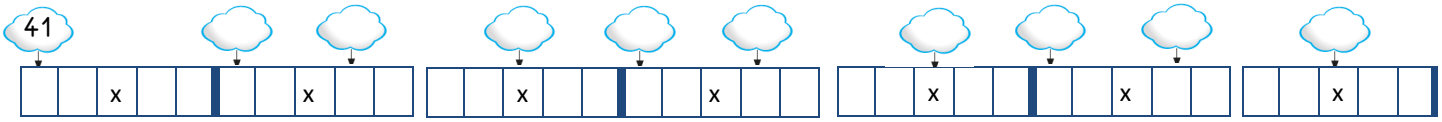

Il y a 12 poissons dans l'aquarium. Combien sont cachés derrière le coffre ?

dessins Hugo l'escargot : http://www.coloriages.fr

Colorie l'objet le plus long.

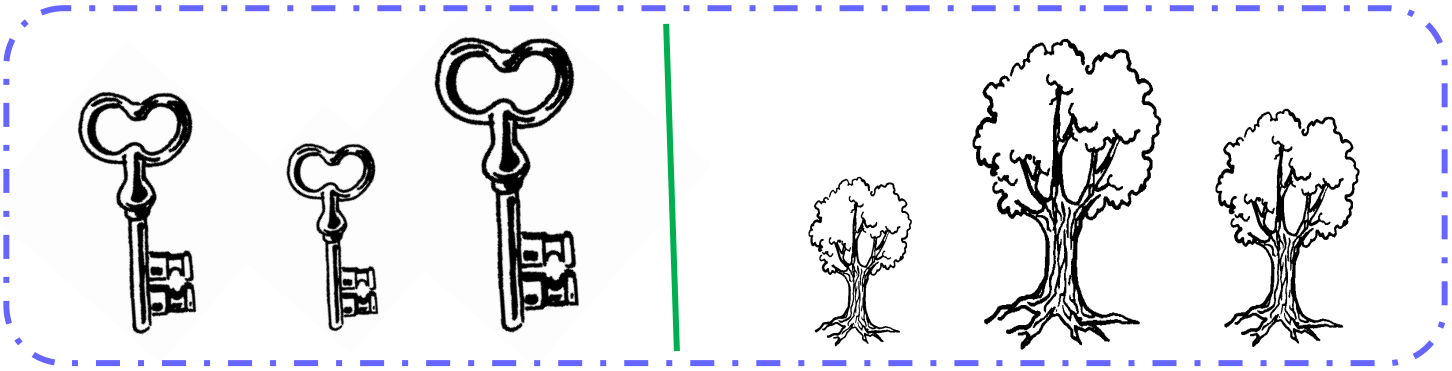

Colorie l'objet le plus court.

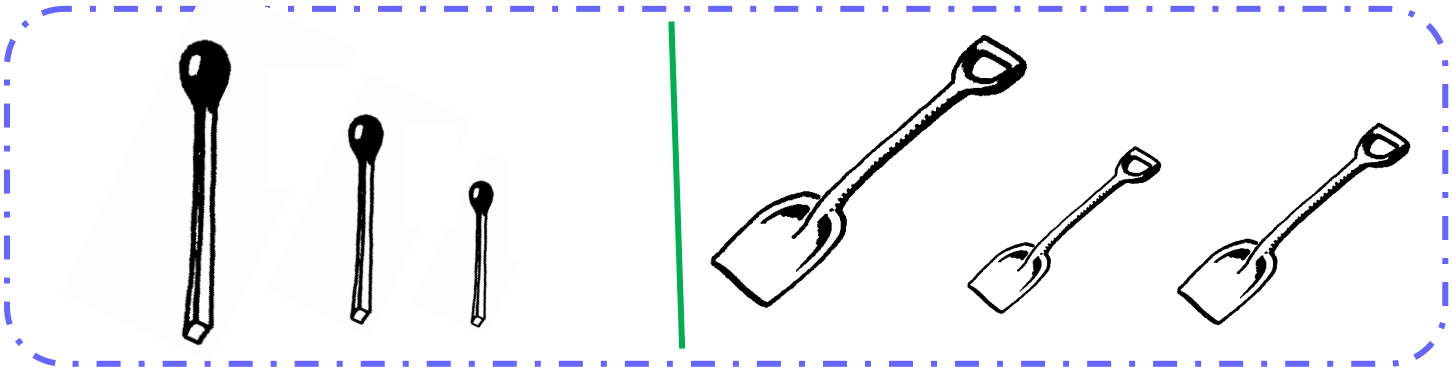

Quel est le plus long ? Compare à l'aide d'une bande de papier.

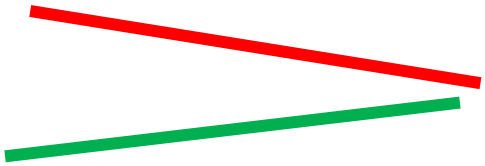

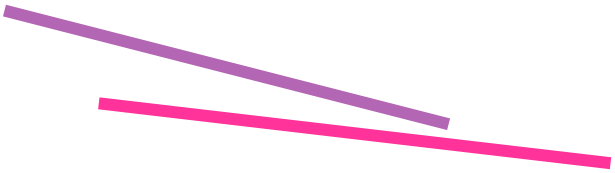

Le trait le plus long

est le .....

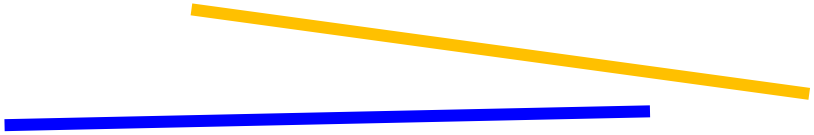

Le trait le plus long

est le .....

Le trait le plus long

est le .....