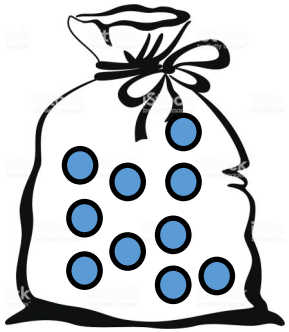

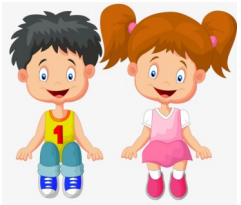

Je partage entre:

Combien reçoivent-ils chacun?

4 5 6

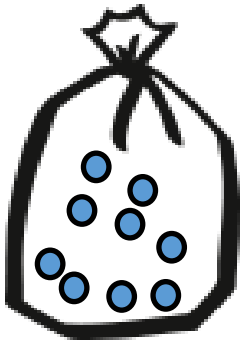

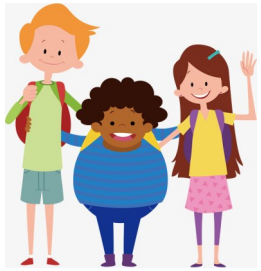

Je partage entre:

Combien reçoivent-ils chacun?

3 4 5

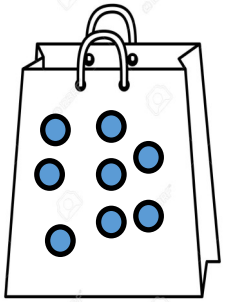

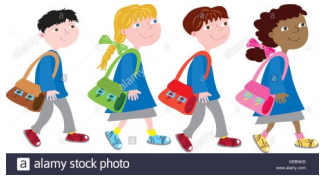

Je partage entre:

Combien reçoivent-ils chacun?

1 2 3

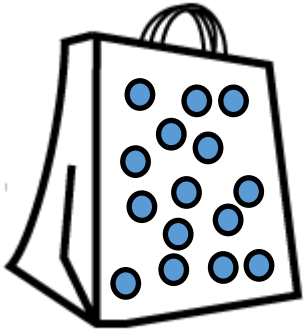

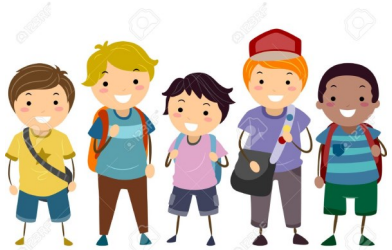

Je partage entre:

Combien reçoivent-ils chacun?

3 4 5

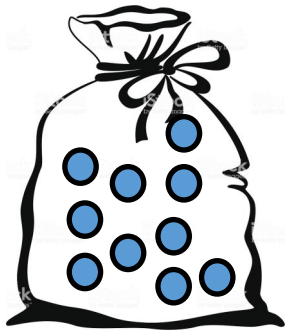

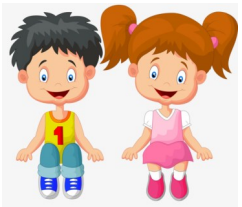

Je partage entre:

Trouve le calcul.

5:2	2:10	10:2

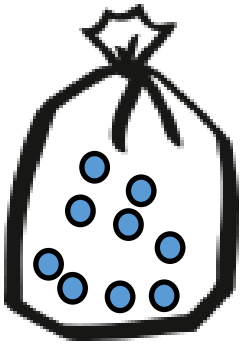

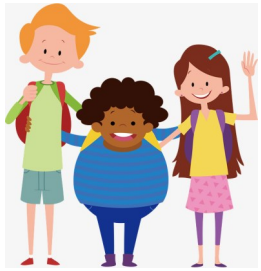

Je partage entre:

Trouve le calcul

3:3	9:9	9:3

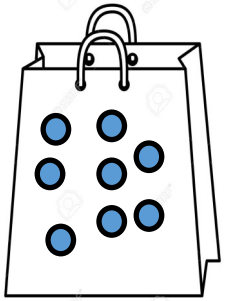

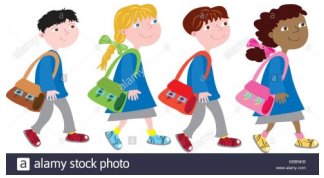

Je partage entre:

Trouve le calcul

4:2	8:4	8:2

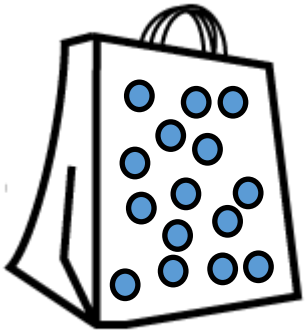

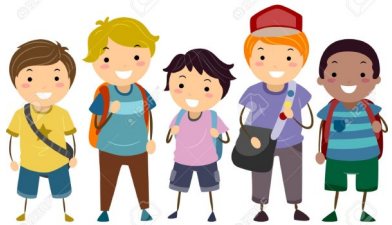

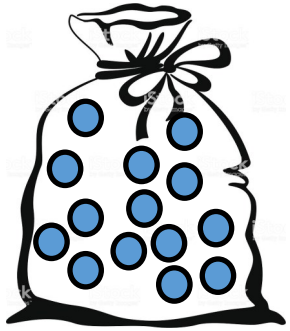

Je partage entre:

Trouve le calcul

15:5	20:5	5:5

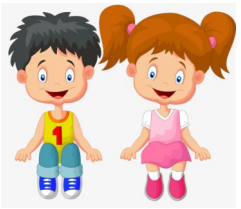

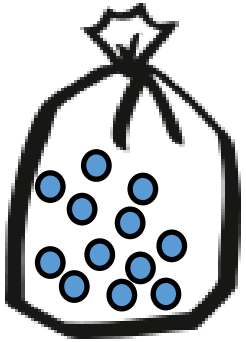

Je partage entre:

Combien reçoivent-ils chacun?

5 6 7

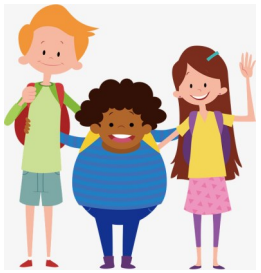

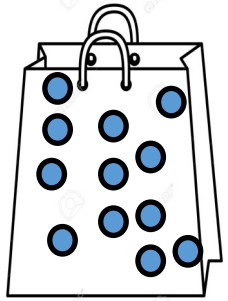

Je partage entre:

Combien reçoivent-ils chacun?

4 5 6

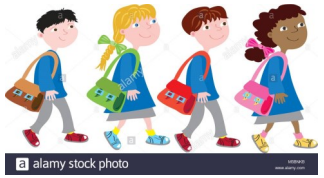

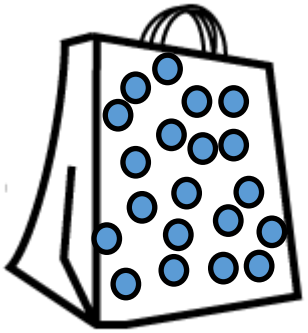

Je partage entre:

Combien reçoivent-ils chacun?

3 4 5

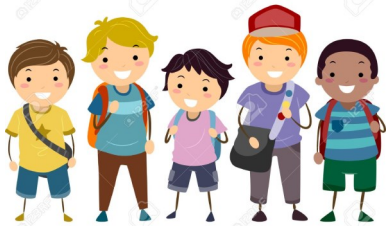

Je partage entre:

Combien reçoivent-ils chacun?

2 4 6

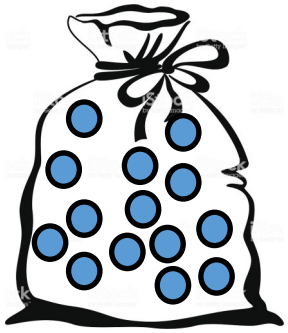

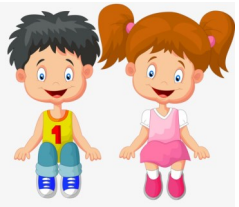

Je partage entre:

Trouve le calcul.

18:2	16:2	14:2

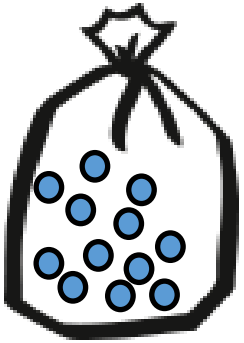

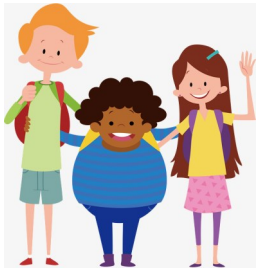

Je partage entre:

Trouve le calcul.

12:4	3:12	12:3

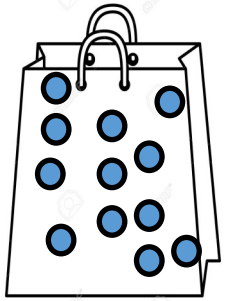

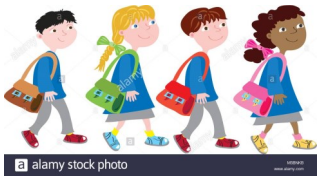

Je partage entre:

Trouve le calcul.

12:4	4:4	16:4

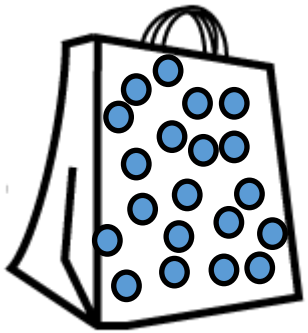

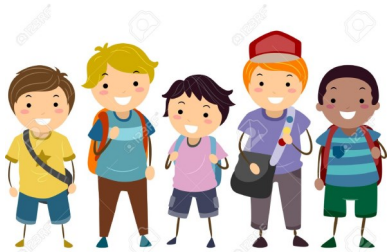

Je partage entre:

Trouve le calcul.

20:4	20:5	15:5

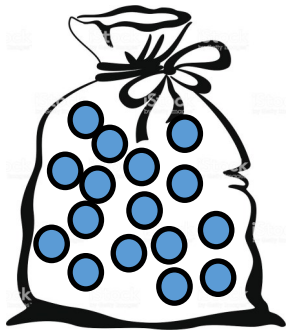

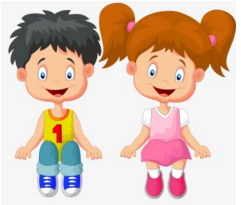

Je partage entre:

Combien reçoivent-ils chacun?

6 7 8

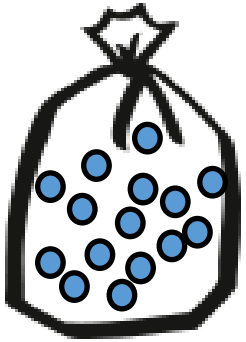

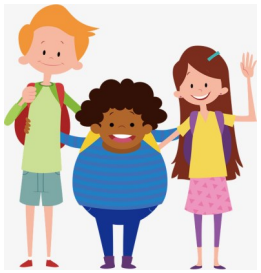

Je partage entre:

Combien reçoivent-ils chacun?

4 5 6

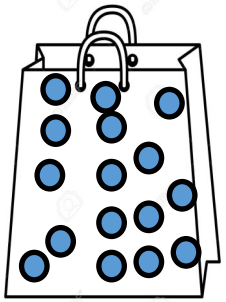

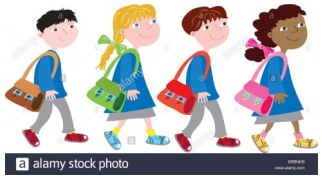

Je partage entre:

Combien reçoivent-ils chacun?

2 3 4

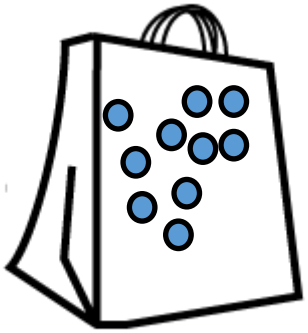

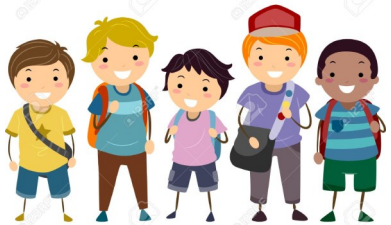

Je partage entre:

Combien reçoivent-ils chacun?

2 3 4

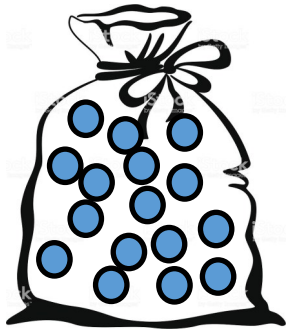

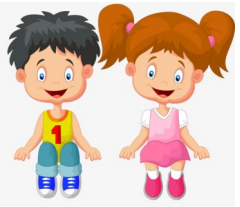

Je partage entre:

Trouve le calcul

16:8	14:2	16:2

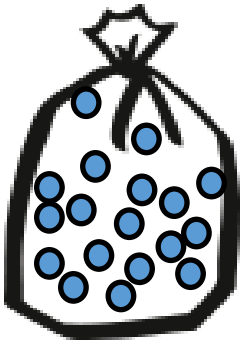

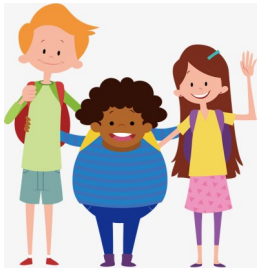

Je partage entre:

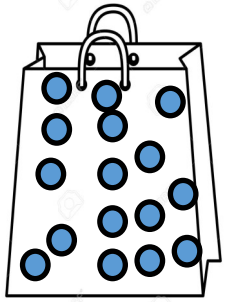

Trouve le calcul

6:3	18:3	3:18

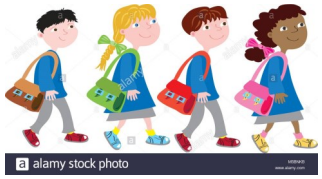

Je partage entre:

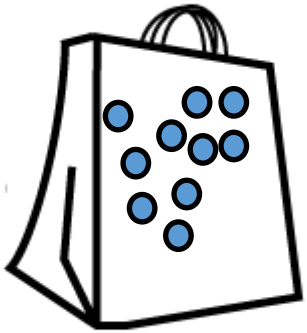

Trouve le calcul

16:4	4:4	16:3

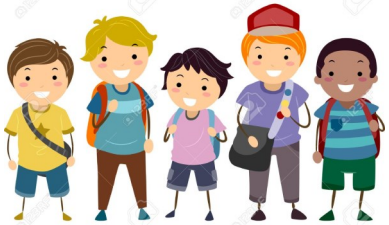

Je partage entre:

Trouve le calcul

15:5	15:3	10:5