calcule 5+3	calcule 6+1	calcule 2+8	calcule 4+2
Lis le nombre: 10	Lis le nombre: 11	Lis le nombre: 12	Lis le nombre: 13
Quel est ce nombre: 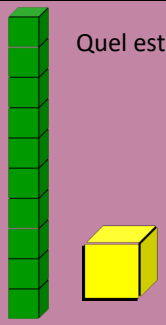	Quel est ce nombre: 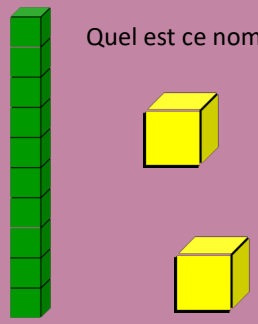	Quel est ce nombre: 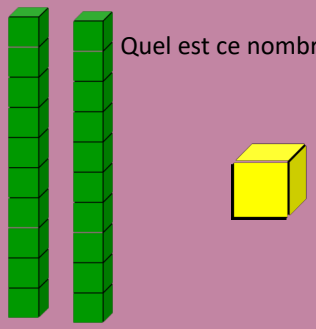	Quel est ce nombre: 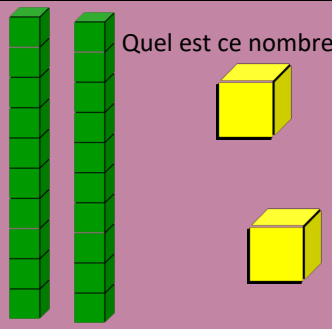
Avec le matériel , fais le nombre suivant: 10	Avec le matériel , fais le nombre suivant: 11	Avec le matériel , fais le nombre suivant: 12	Avec le matériel , fais le nombre suivant: 13

Little
circuit
de la
numération

calcule 4+3	calcule 5+1	calcule 0+8	calcule 5+2
Lis le nombre: 14	Lis le nombre: 15	Lis le nombre: 16	Lis le nombre: 17
Quel est ce nombre: 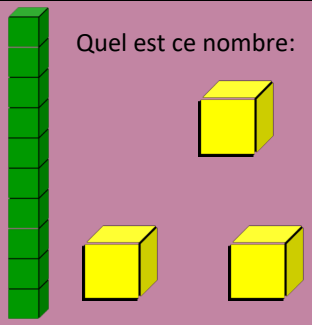	Quel est ce nombre: 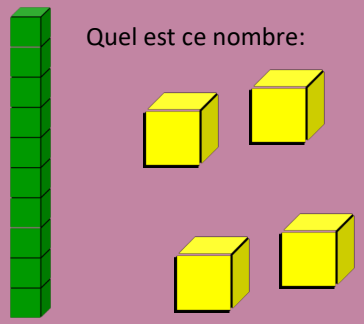	Quel est ce nombre: 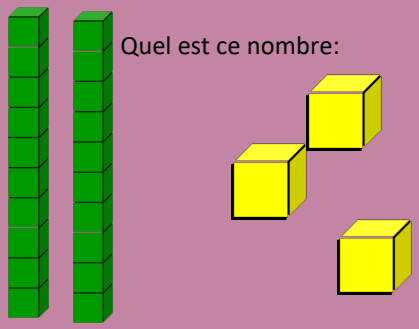	Quel est ce nombre: 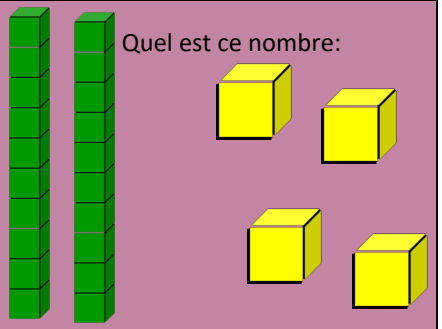
Avec le matériel , fais le nombre suivant: 14	Avec le matériel , fais le nombre suivant: 15	Avec le matériel , fais le nombre suivant: 16	Avec le matériel , fais le nombre suivant: 17

Little
circuit
de la
numération

calcule 6+5	calcule 7+1	calcule 3+8	calcule 9+2
Lis le nombre: 18	Lis le nombre: 19	Lis le nombre: 20	Lis le nombre: 21
Quel est ce nombre: 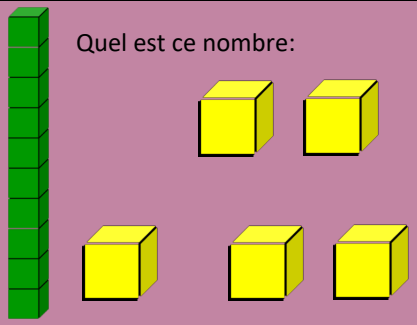	Quel est ce nombre: 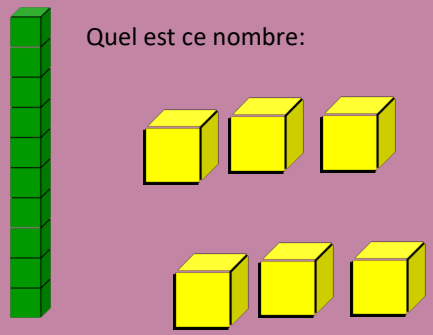	Quel est ce nombre: 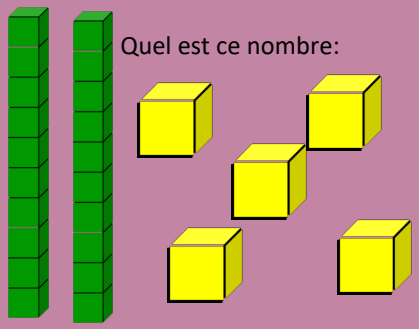	Quel est ce nombre: 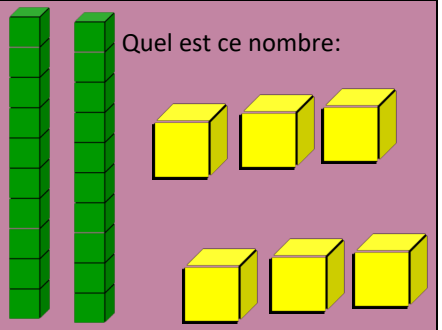
Avec le matériel , fais le nombre suivant: 18	Avec le matériel , fais le nombre suivant: 19	Avec le matériel , fais le nombre suivant: 20	Avec le matériel , fais le nombre suivant: 21

Little
circuit
de la
numération

calcule 9+5	calcule 7+4	calcule 6+8	calcule 9+7
Lis le nombre: 22	Lis le nombre: 23	Lis le nombre: 24	Lis le nombre: 25
Quel est ce nombre: 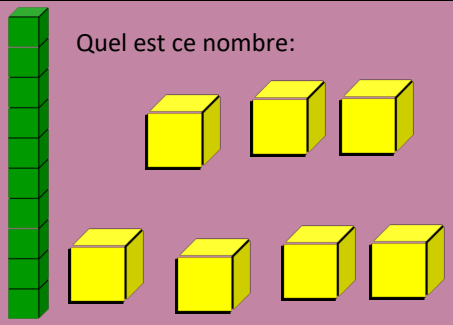	Quel est ce nombre: 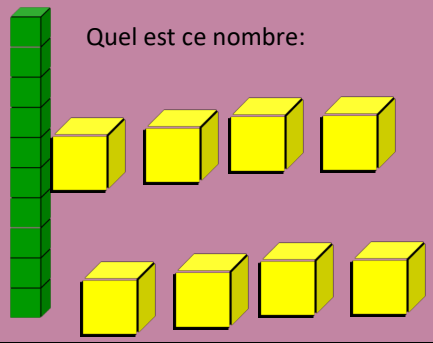	Quel est ce nombre: 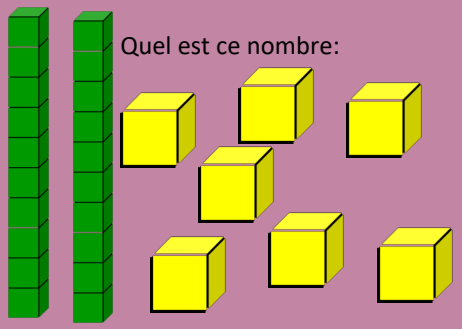	Quel est ce nombre: 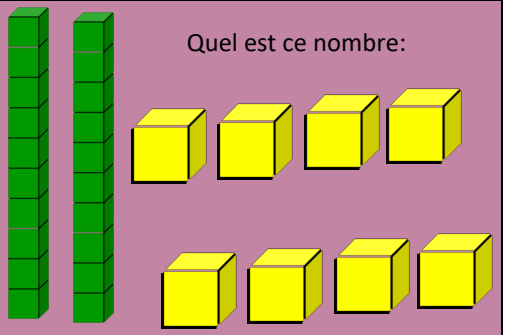
Avec le matériel , fais le nombre suivant: 22	Avec le matériel , fais le nombre suivant: 23	Avec le matériel , fais le nombre suivant: 24	Avec le matériel , fais le nombre suivant: 25

Little
circuit
de la
numération

calcule 10+5	calcule 10+4	calcule 10+8	calcule 10+7
Lis le nombre: 26	Lis le nombre: 27	Lis le nombre: 28	Lis le nombre: 29
Quel est ce nombre: 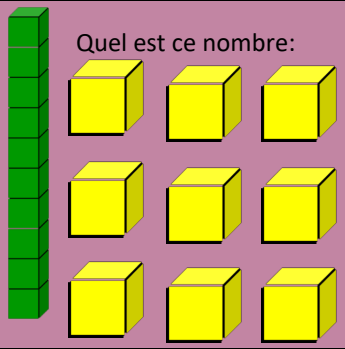	Quel est ce nombre: 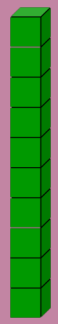	Quel est ce nombre: 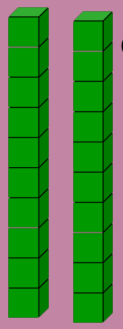	Quel est ce nombre: 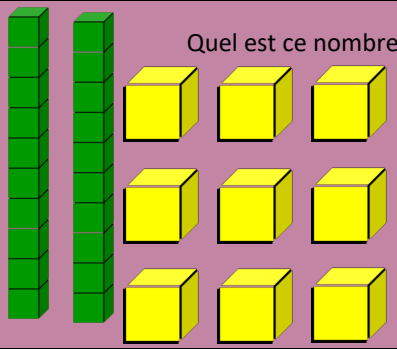
Avec le matériel , fais le nombre suivant: 26	Avec le matériel , fais le nombre suivant: 27	Avec le matériel , fais le nombre suivant: 28	Avec le matériel , fais le nombre suivant: 29

Little
circuit
de la
numération