Pentaminos

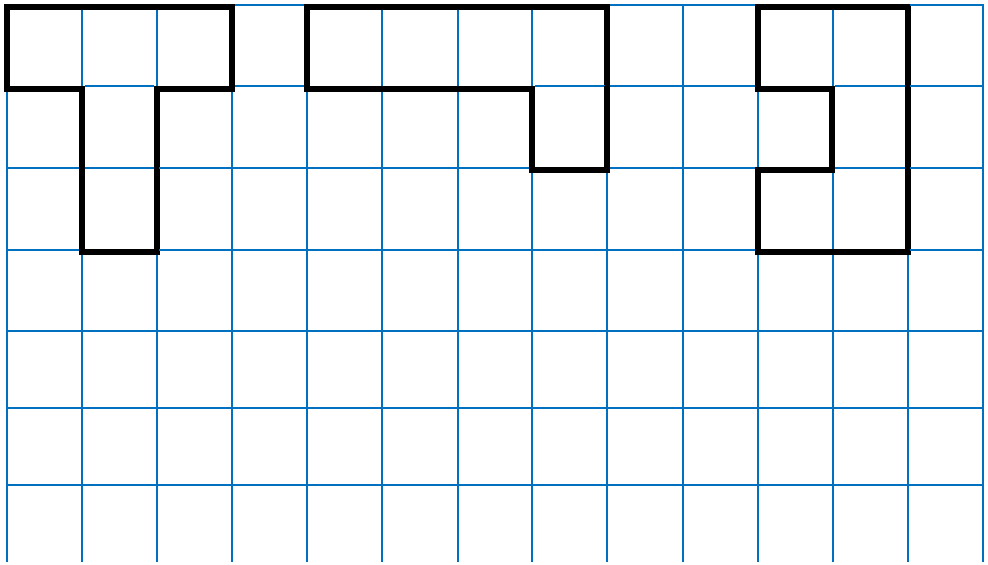

Je reproduis les figures de 5 carreaux :

Mesurer 5 L

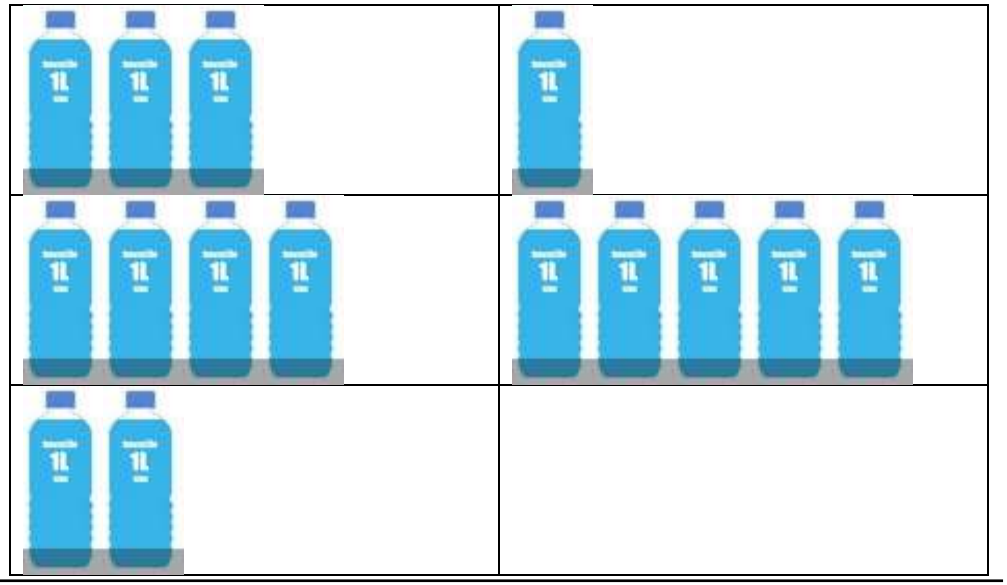

Je complète pour avoir toujours 5 L :

Payer 5 €

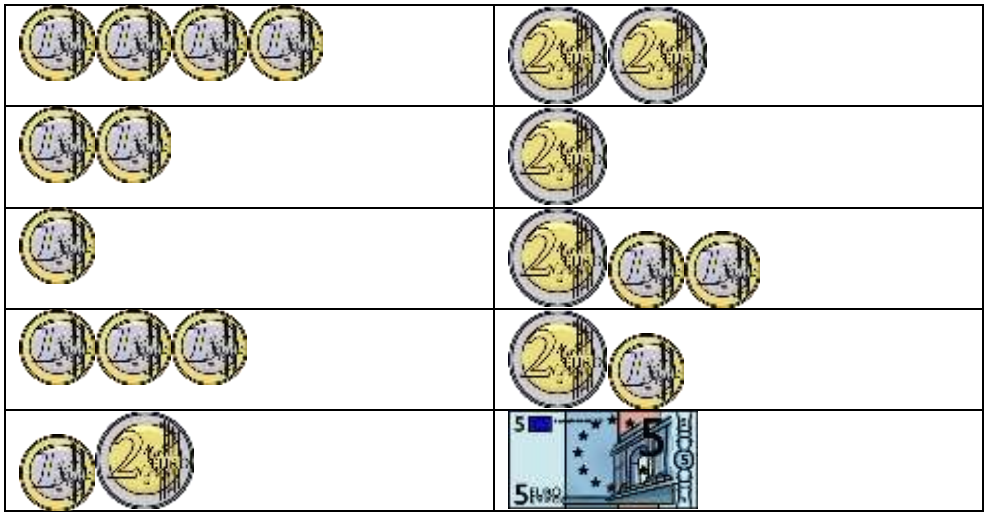

Je complète pour avoir toujours 5 €. :

Décomposer 5

Je complète :

5 + ☰ = 5	4 + ☰ = 5	
1 + ☰ = 5	2	0
3 + ☰ = 5	+ ☰	+ ☰
2 + ☰ = 5	5	5