Les tranchées : fiche d'exercices

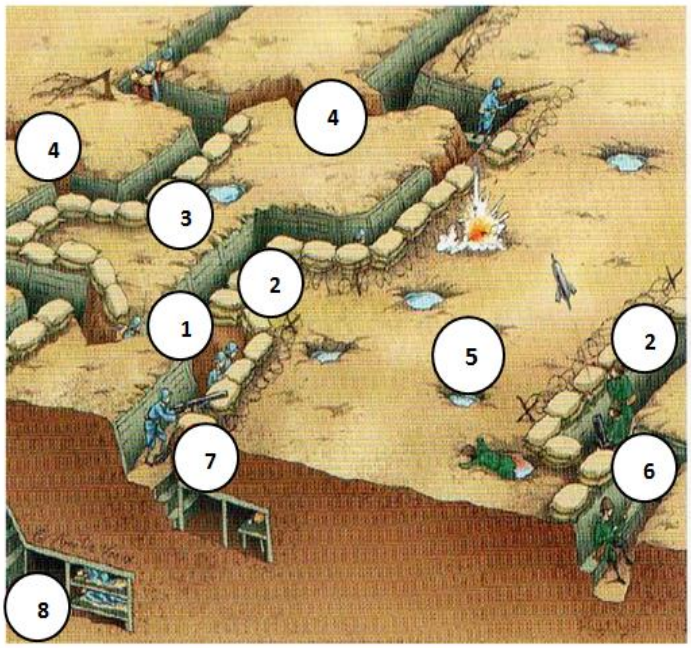

1/Complète ce schéma d'une tranchée :

1 _____

2 _____

3 _____

4 _____

5 _____

6 _____

7 _____

8 _____

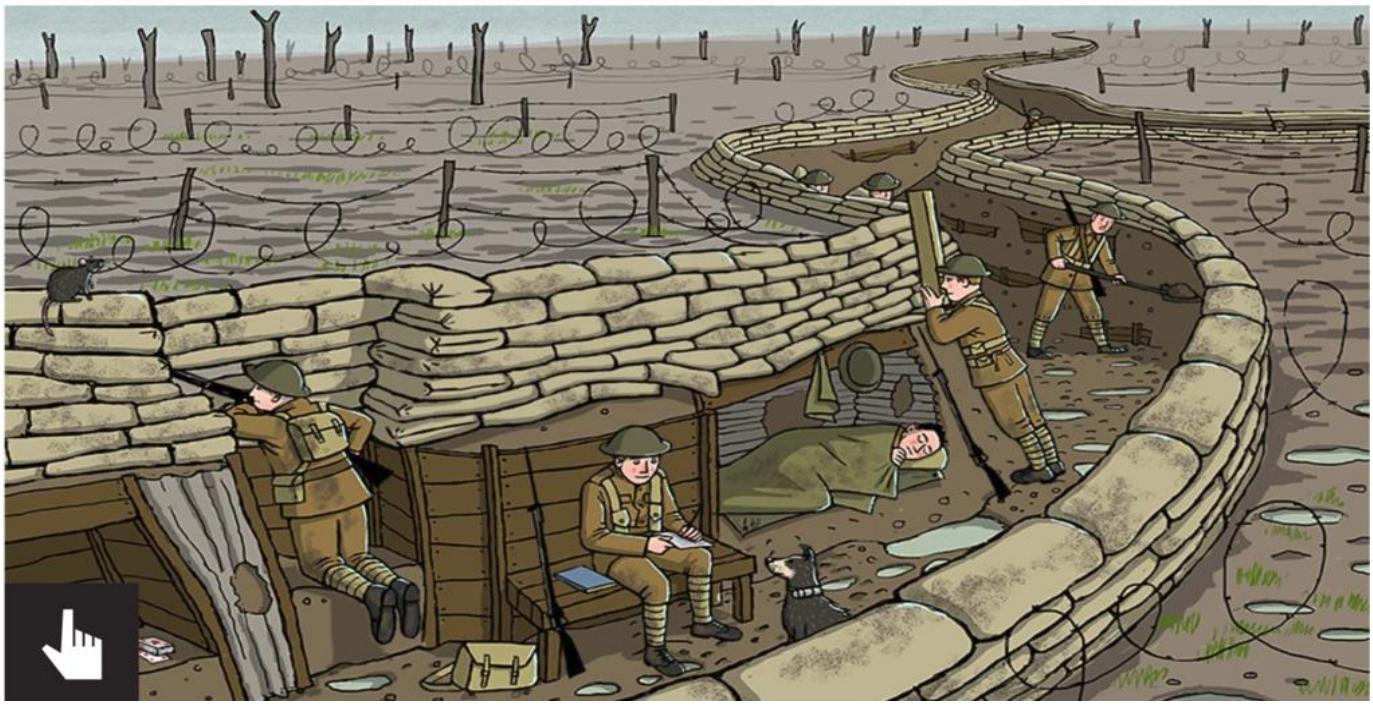

1/Colorie en bleu, 2 choses qui montrent la difficulté de vivre dans les tranchées

2/ Colorie en vert, 5 occupations de soldats 3/ Colorie en rouge 2 façons d'observer l'ennemi

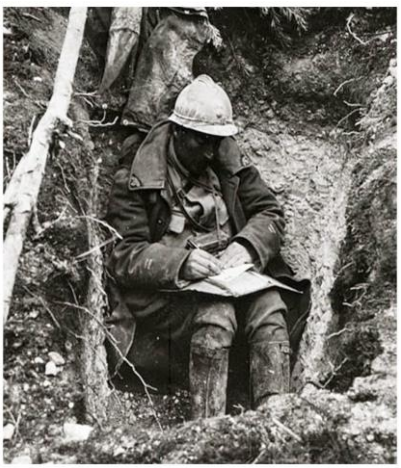

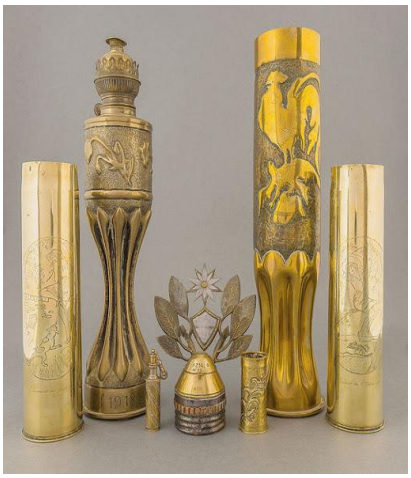

1/ Que fait le soldat ?

……

2/ Explique ce qu'est l'artisanat des tranchées (exemples sur la 2ème photo)

……

……

……