Dans quelles cases sont ces images?

	A	B	C	D
1				
2				
3				
4				

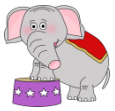
(.....; .....)

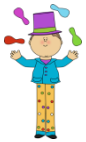
(.....; .....)

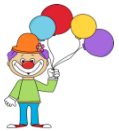
(.....; .....)

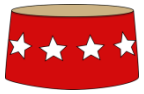
(.....; .....)

Dans quelles cases sont ces images?

	A	B	C	D	E	F	G
1							
2							
3							
4							
5							
6							
7							

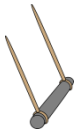
(.....;.....)

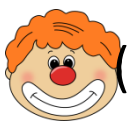
(.....;.....)

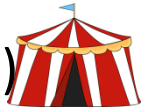
(.....;.....)

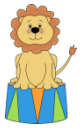
(.....;.....)

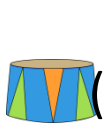
(.....;.....)

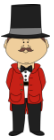
(.....;.....)

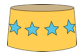
(.....;.....)