Maths	Géom 6 - Fiche A	CE2	Mémo 17

Date : ___ / ___ / ___ Correction : ○

Si c'est ton premier ou ton deuxième exercice, regarde le mémo.
Si tu as déjà fait plus que 2 exercices sur ce thème, ne regarde pas le mémo.

Solide	Nom	Nombre de faces	Nombre de sommets	Nombre d'arêtes	Objet du quotidien avec cette forme
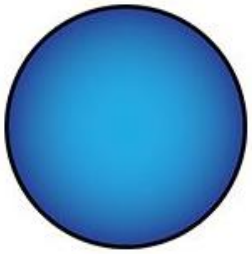					
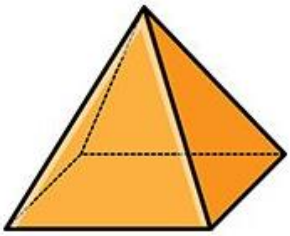					
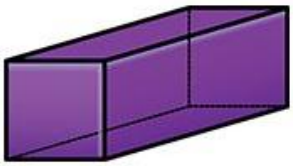					
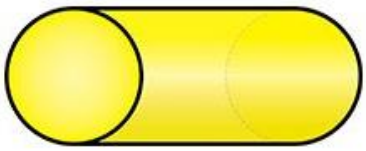					
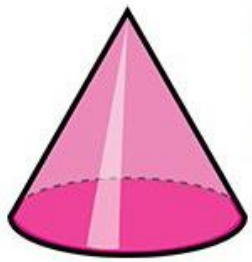					

Maths	Géom 6 - Fiche B	CE2	Mémo 17

Date : ___ / ___ / ___ Correction : ○

Si c'est ton premier ou ton deuxième exercice, regarde le mémo.
Si tu as déjà fait plus que 2 exercices sur ce thème, ne regarde pas le mémo.

Solide	Nom	Nombre de faces	Nombre de sommets	Nombre d'arêtes	Objet du quotidien avec cette forme
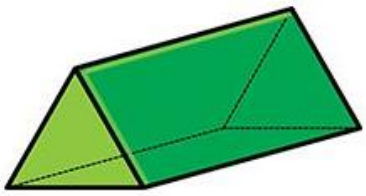					
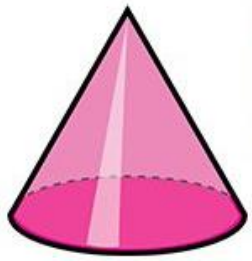					
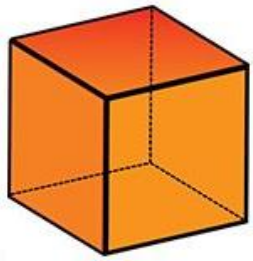					
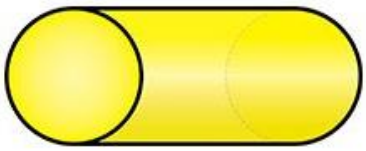					
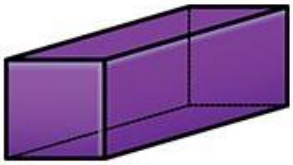					

Maths	Géom 6 - Fiche C	CE2	Mémo 17

Date : ___ / ___ / ___ Correction : ○

Si c'est ton premier ou ton deuxième exercice, regarde le mémo.
Si tu as déjà fait plus que 2 exercices sur ce thème, ne regarde pas le mémo.

Solide	Nom	Nombre de faces	Nombre de sommets	Nombre d'arêtes	Objet du quotidien avec cette forme
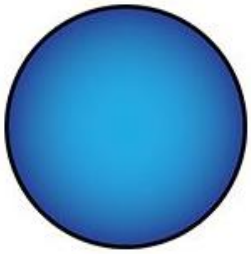					
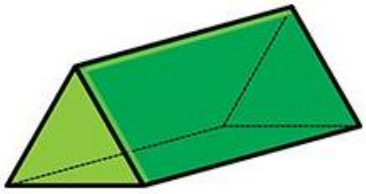					
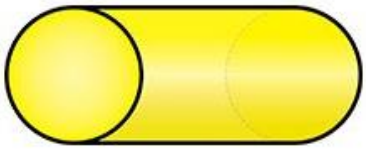					
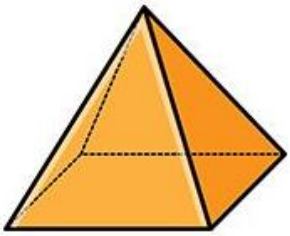					
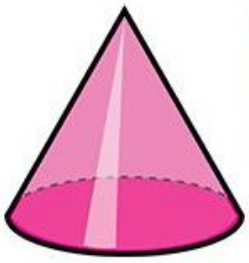					

Maths	Géom 6 - Fiche D	CE2	Mémo 17

Date : ___ / ___ / ___ Correction : ○

Si c'est ton premier ou ton deuxième exercice, regarde le mémo.
Si tu as déjà fait plus que 2 exercices sur ce thème, ne regarde pas le mémo.

Solide	Nom	Nombre de faces	Nombre de sommets	Nombre d'arêtes	Objet du quotidien avec cette forme
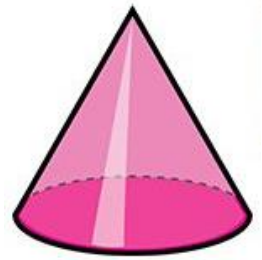					
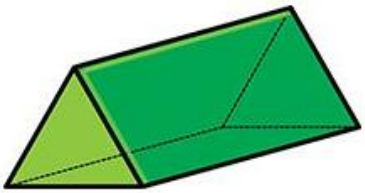					
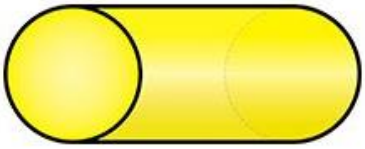					
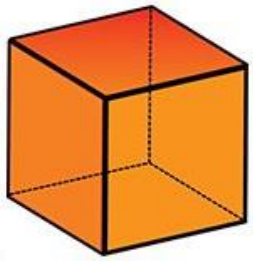					
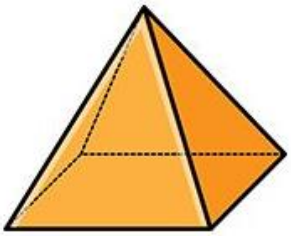					

Maths	Géom 6 ü évaluation 1	CE2	Mémo 17

Date : ___ / ___ / ___ Correction : ○

Compétence : Nommer les solides usuels et connaitre le vocabulaire géométrique lié.

Solide	Nom	Nombre de faces	Nombre de sommets	Nombre d'arêtes	Objet du quotidien avec cette forme
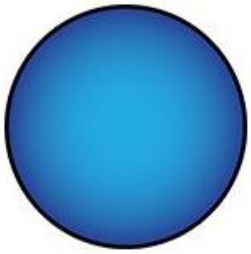					
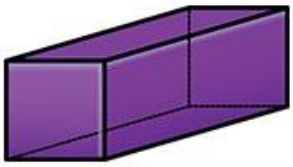					
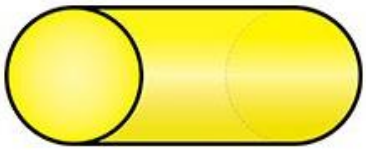					
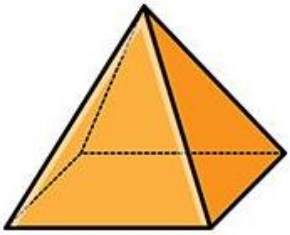					
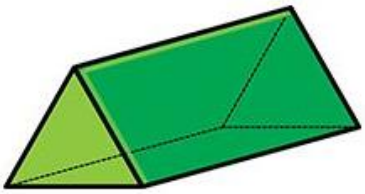					

Maths	Géom 6 - Fiche E+	CE2	Mémo 17

Date : ___ / ___ / ___ Correction : ○

Si c'est ton premier ou ton deuxième exercice, regarde le mémo.
Si tu as déjà fait plus que 2 exercices sur ce thème, ne regarde pas le mémo.

Solide	Nom	Nombre de faces	Nombre de sommets	Nombre d'arêtes	Objet du quotidien avec cette forme
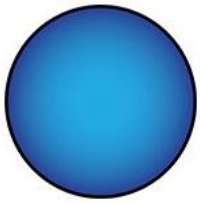					
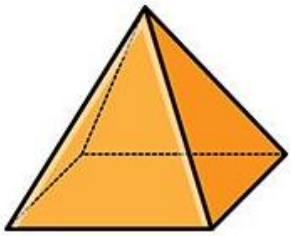					
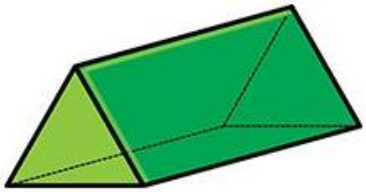					
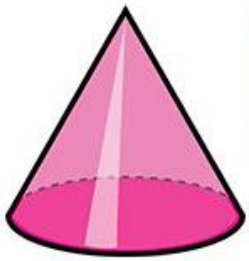					
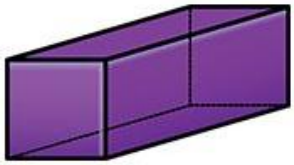					

Maths	Géom 6 - Fiche F+	CE2	Mémo 17

Date : ___ / ___ / ___ Correction : ○

Si c'est ton premier ou ton deuxième exercice, regarde le mémo.
Si tu as déjà fait plus que 2 exercices sur ce thème, ne regarde pas le mémo.

Solide	Nom	Nombre de faces	Nombre de sommets	Nombre d'arêtes	Objet du quotidien avec cette forme
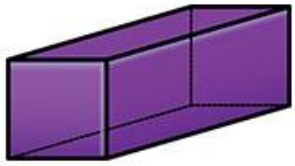					
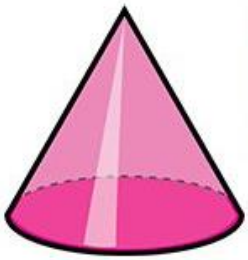					
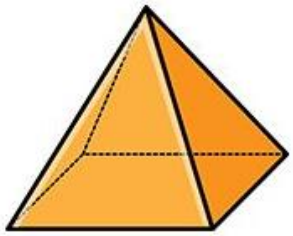					
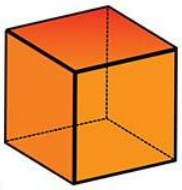					
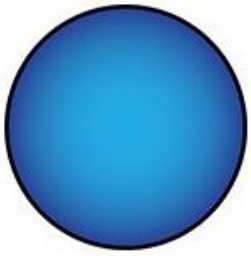					

Maths	Géom 6 - Fiche G+	CE2	Mémo 17

Date : ___ / ___ / ___ Correction : ○

Si c'est ton premier ou ton deuxième exercice, regarde le mémo.
Si tu as déjà fait plus que 2 exercices sur ce thème, ne regarde pas le mémo.

Solide	Nom	Nombre de faces	Nombre de sommets	Nombre d'arêtes	Objet du quotidien avec cette forme
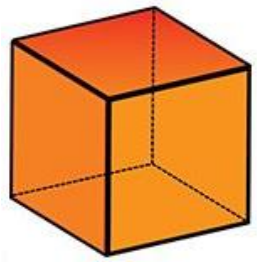					
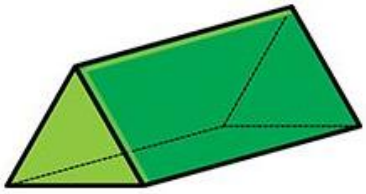					
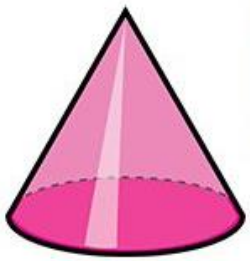					
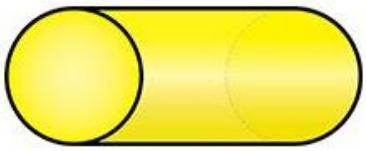					
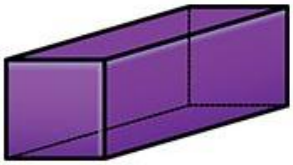					

Maths	Géom 6 ü évaluation 2	CE2	Mémo 17

Date : ___ / ___ / ___ Correction : ○

Compétence : Nommer les solides usuels et connaitre le vocabulaire géométrique lié.

Solide	Nom	Nombre de faces	Nombre de sommets	Nombre d'arêtes	Objet du quotidien avec cette forme
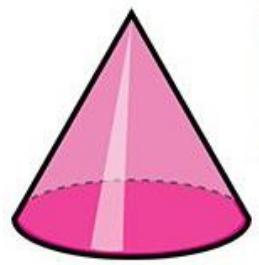					
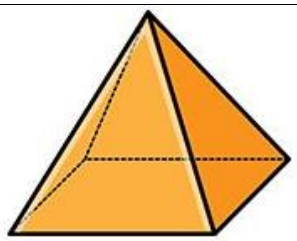					
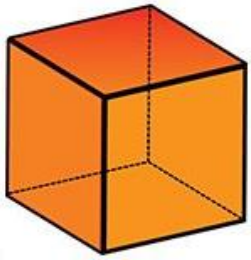					
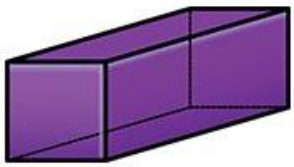					
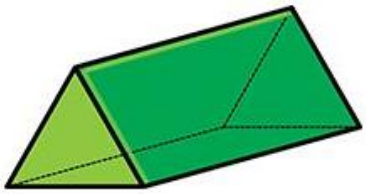					