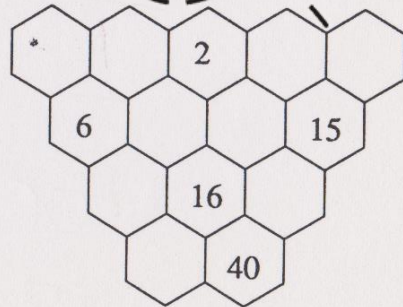
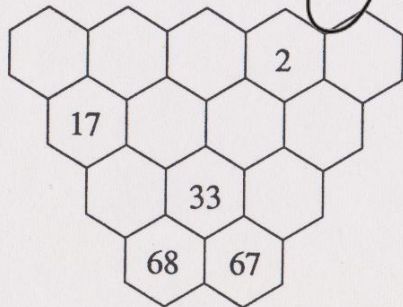
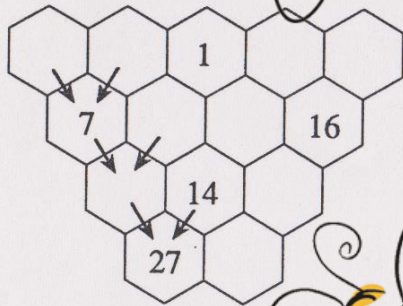
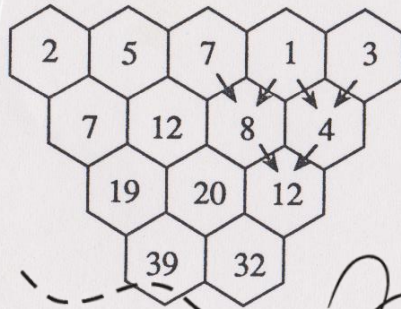



Chaque case contient la somme des nombres situés au-dessus d'elle. Il s'agit de trouver les nombres qui manquent..



Nids d'abeille



Déplace-toi sur le quadrillage selon les opérations indiquées...  
Observe l'exemple !

