Prénom: ____

Objectif: Dénombrer le nombre d'éléments.

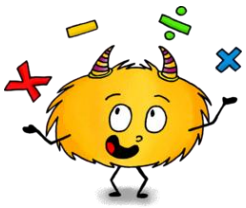

Ecris le nombre d'objet que tu vois.

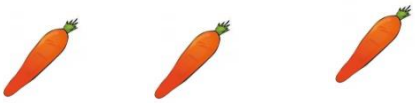	
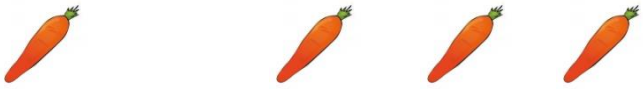	
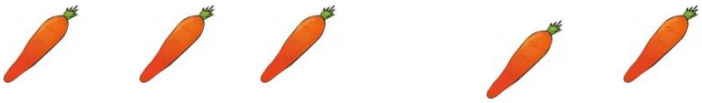	
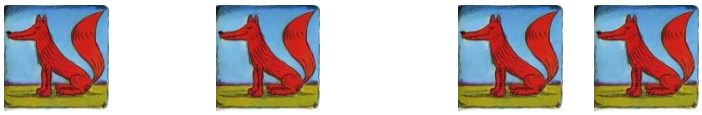	
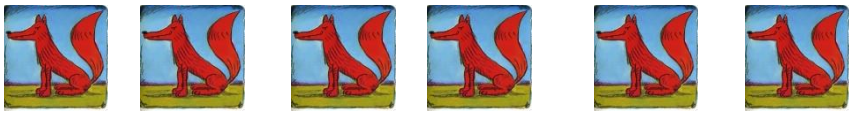	

Complète pour qu'il y est le bon nombre d'objet.

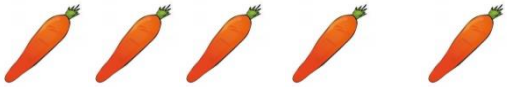	6
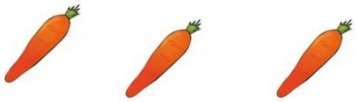	5
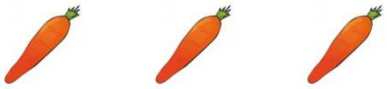	4

Repasse sur le chiffre.

2 2 2 2 2 2