Géom……	**Les triangles**

Le triangle est un polygone qui a :
3 angles, 3 côtés et 3 sommets.

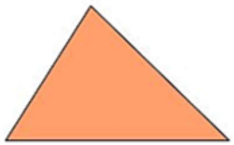 Triangle	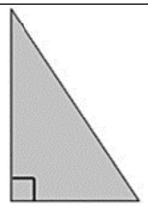 Triangle rectangle	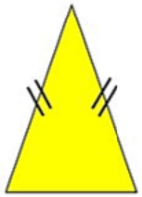 Triangle isocèle	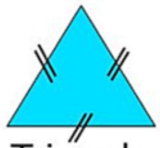 Triangle équilatéral
quelconque	1 angle droit	2 côtés égaux	3 côtés égaux

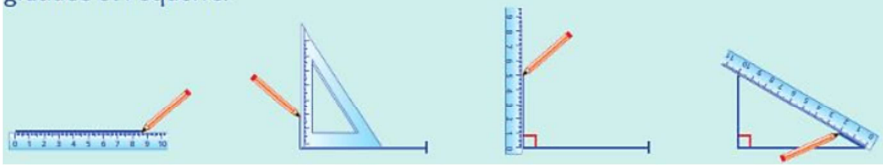

Pour **reproduire** ou **tracer un triangle rectangle sur du papier uni**, on utilise la règle graduée et l'équerre.

Géom……	**Les triangles**

Le triangle est un polygone qui a :
3 angles, 3 côtés et 3 sommets.

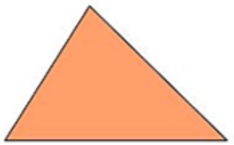 Triangle	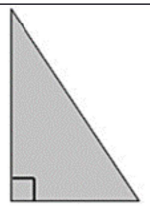 Triangle rectangle	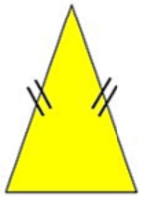 Triangle isocèle	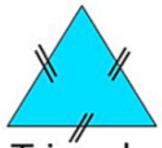 Triangle équilatéral
quelconque	1 angle droit	2 côtés égaux	3 côtés égaux

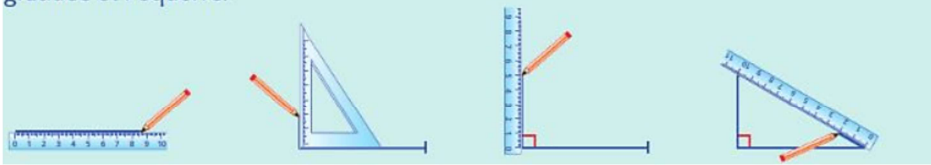

Pour **reproduire** ou **tracer un triangle rectangle sur du papier uni**, on utilise la règle graduée et l'équerre.