a)

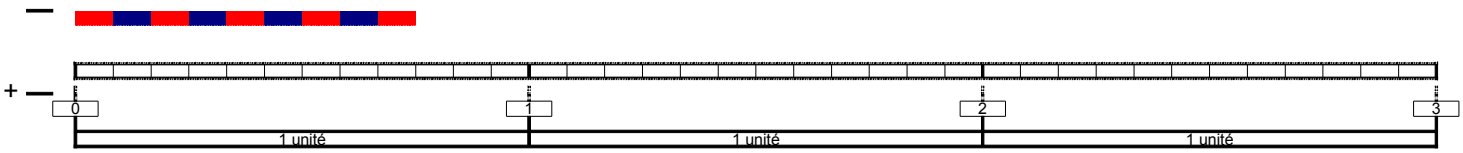

Exprime la longueur du grand rectangle en couleurs à l'aide d'une fraction.

b)

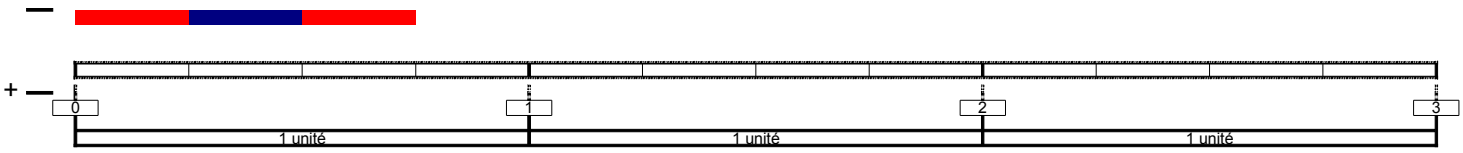

Exprime la longueur du grand rectangle en couleurs à l'aide d'une fraction.

c)

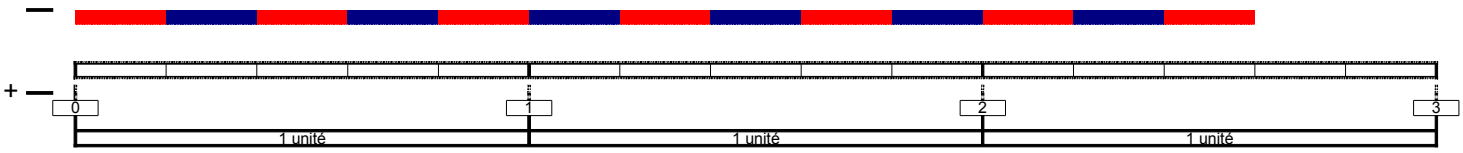

Exprime la longueur du grand rectangle en couleurs à l'aide d'une fraction.

d)

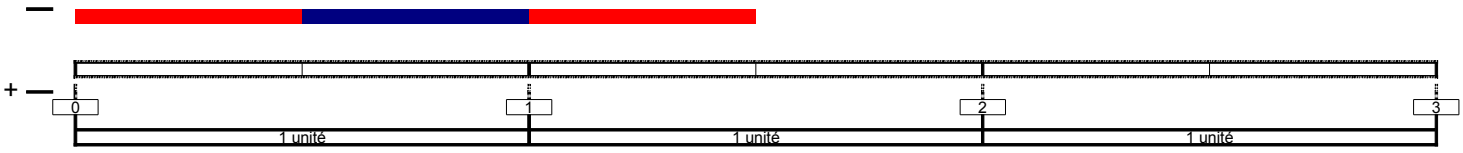

Exprime la longueur du grand rectangle en couleurs à l'aide d'une fraction.

e)

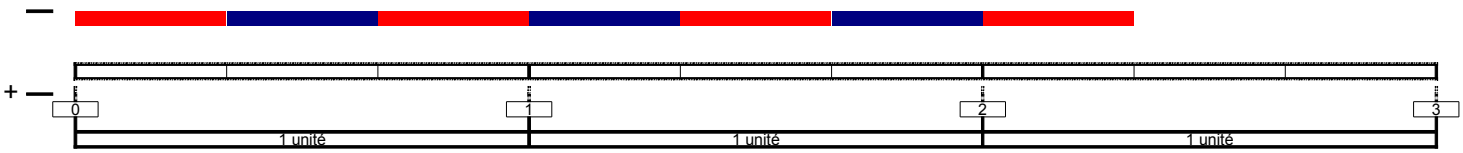

Exprime la longueur du grand rectangle en couleurs à l'aide d'une fraction.

f)

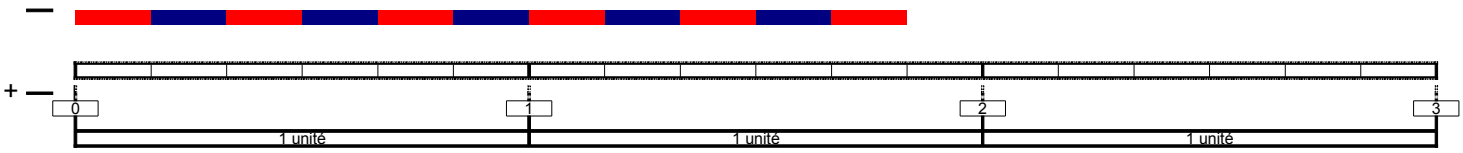

Exprime la longueur du grand rectangle en couleurs à l'aide d'une fraction.

g)

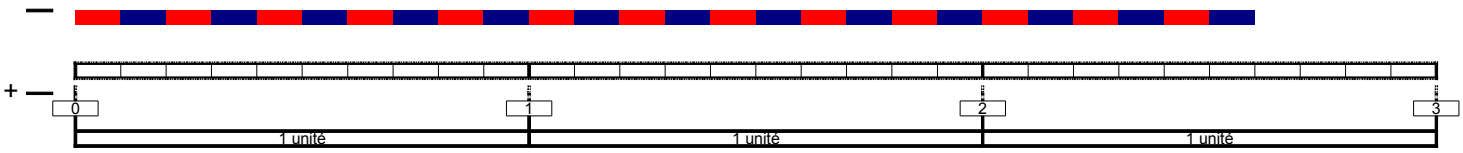

Exprime la longueur du grand rectangle en couleurs à l'aide d'une fraction.

h)

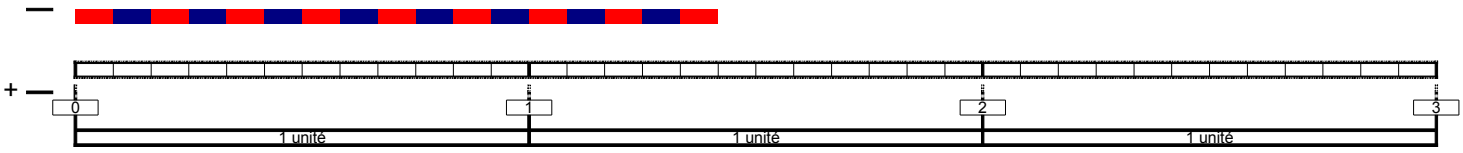

Exprime la longueur du grand rectangle en couleurs à l'aide d'une fraction.

i)

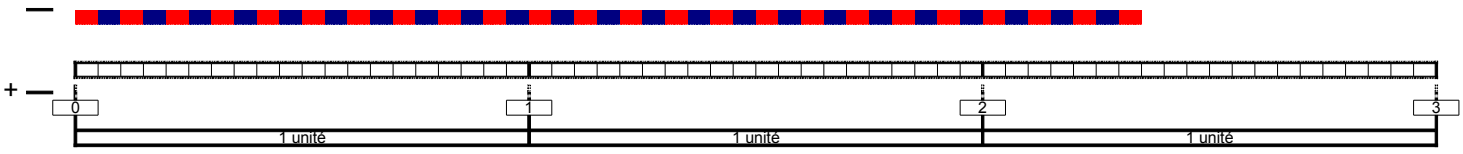

Exprime la longueur du grand rectangle en couleurs à l'aide d'une fraction.