Géométrie

Fiche 3

Se repérer sur un quadrillage (cases)

1

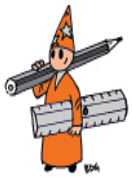

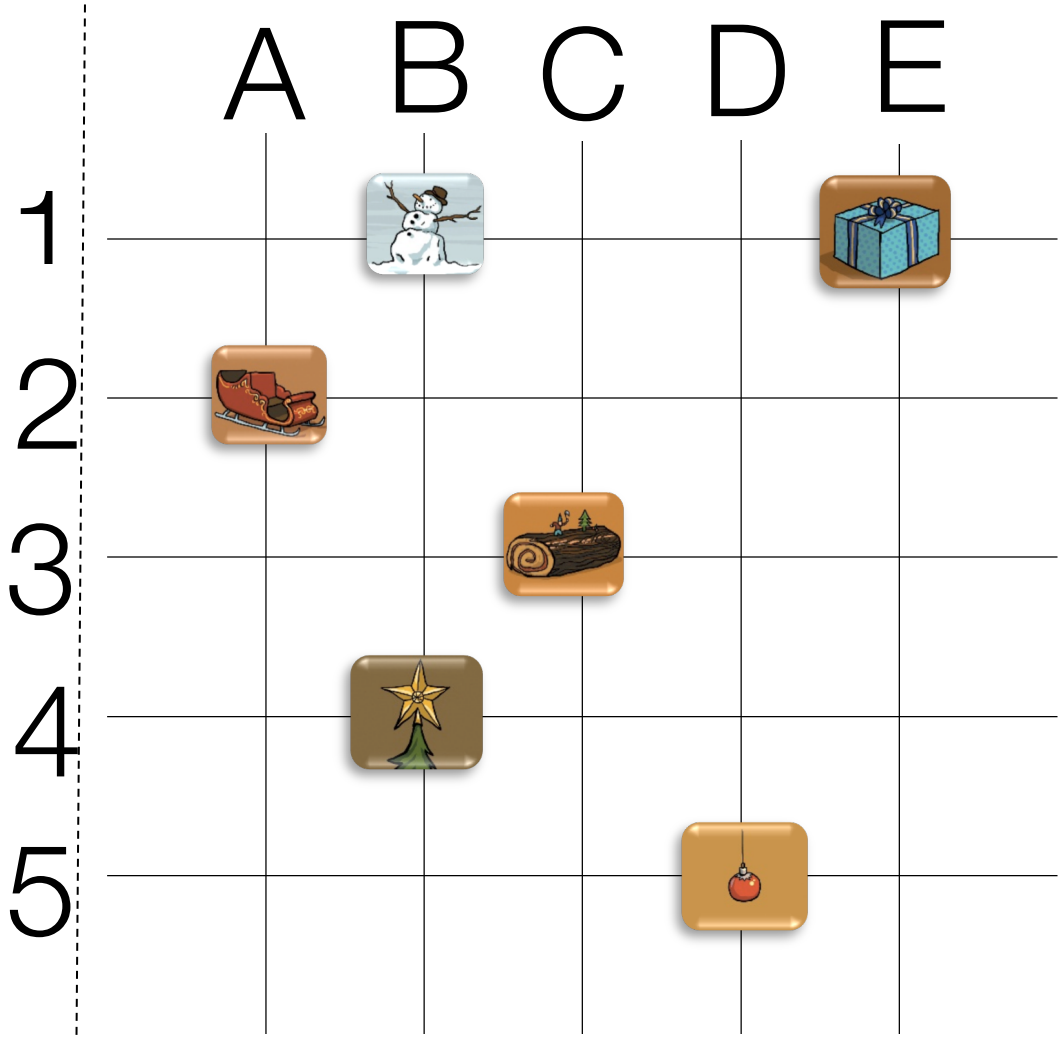

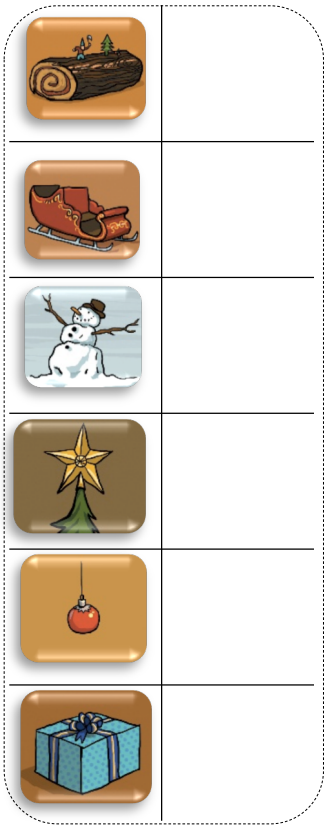

Je donne la position des images de Noël sur le quadrillage.

2

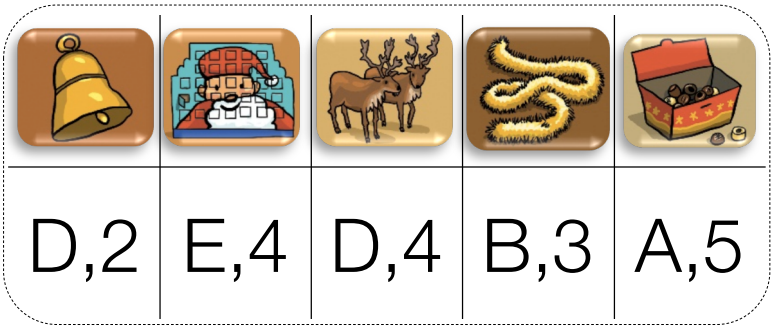

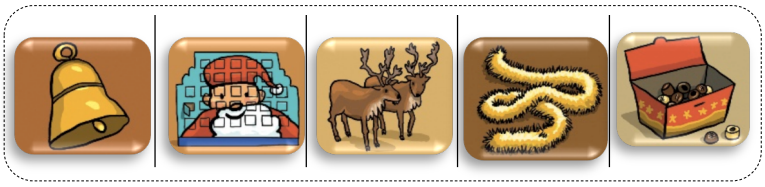

Je découpe les images ci-dessous et je les place sur le quadrillage selon le codage.

CE1