J'ai 5 sommets.
Mes faces ne sont pas toutes de la même forme.

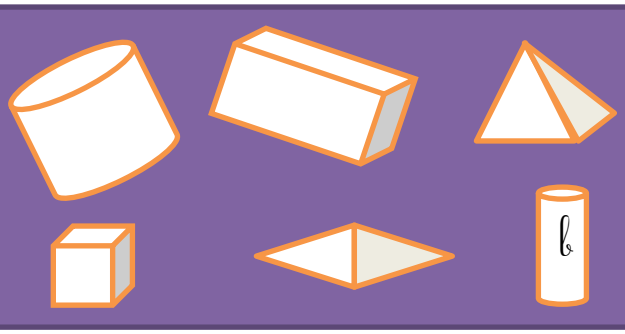

Mes faces sont des rectangles et des carrés.

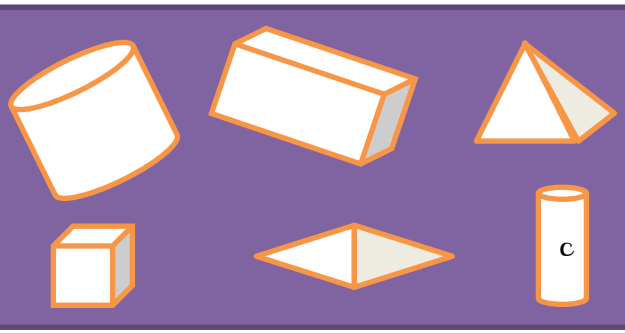

Toutes mes faces sont identiques.
Mon nombre de faces est le même que mon nombre de sommets.

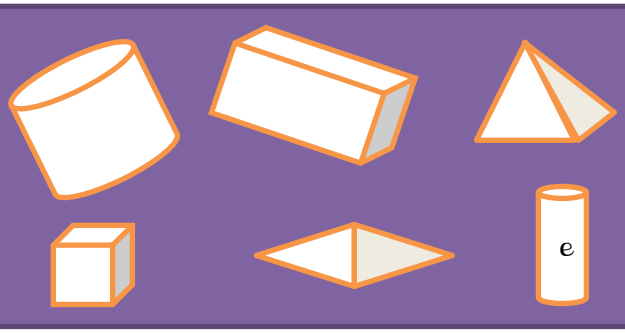

J'ai deux faces qui ont la même forme mais elles n'ont pas la même taille.

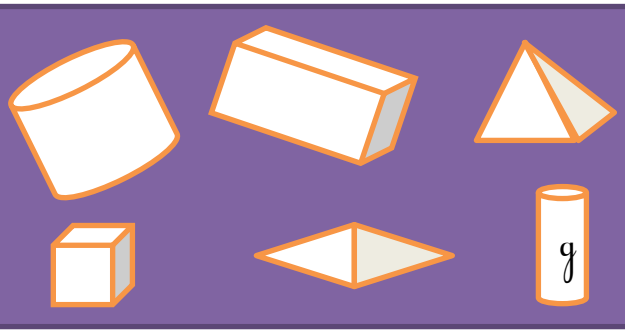

Toutes mes faces ont quatre côtés et sont identiques.

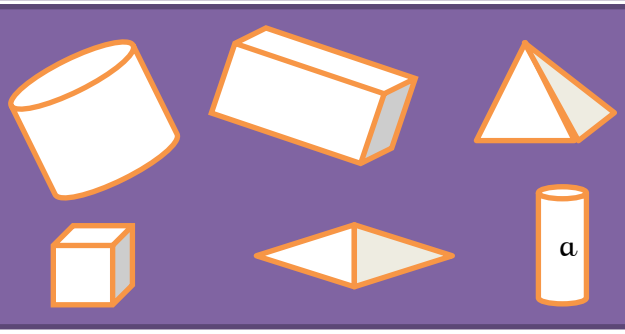

J'ai 9 arêtes et 5 sommets

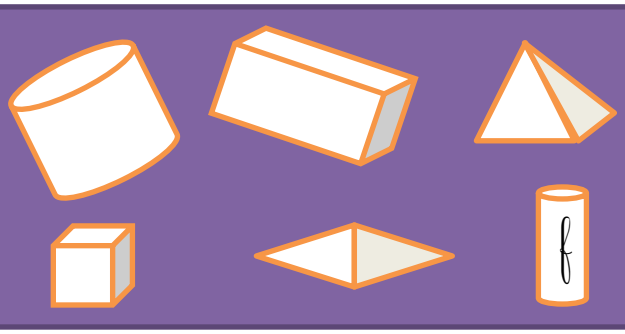