1-

- Utiliser le vocabulaire géométrique

Écris le nom :

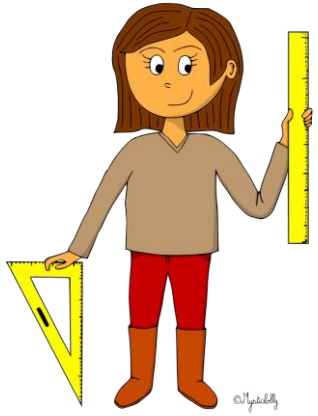

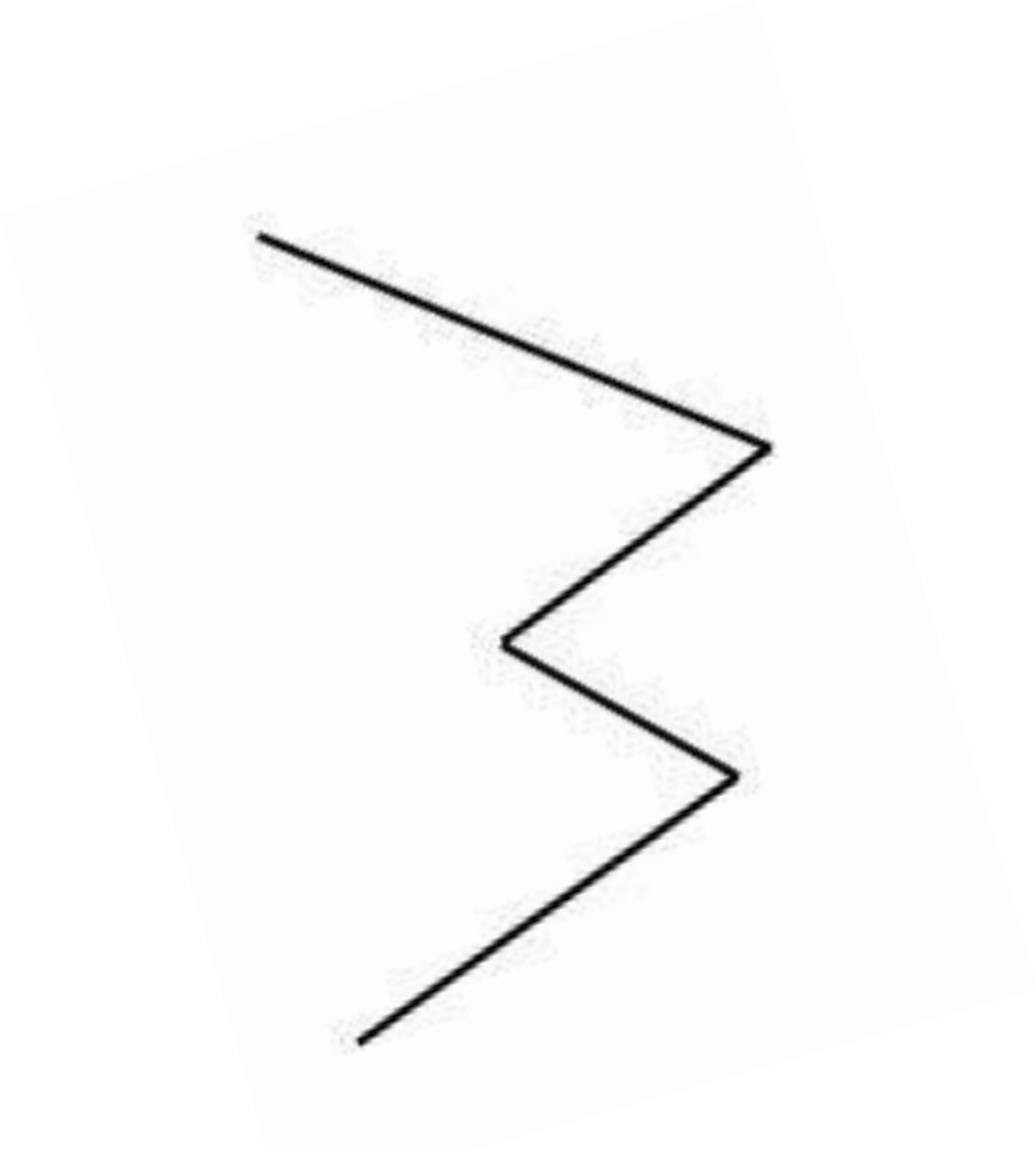

2- Compter le nombre de sommets, de côtés, d'angles, d'angles droits.

J'ai un angle droit et trois côtés. Qui suis-je?

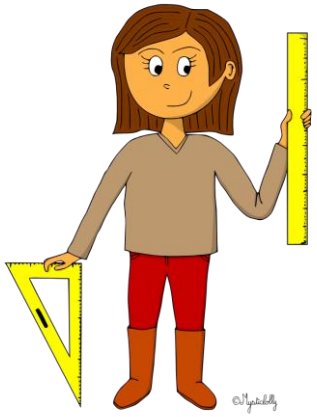

Je suis un …

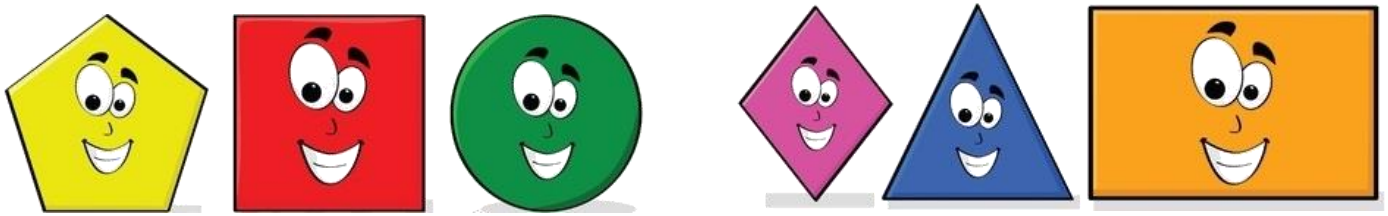

3-

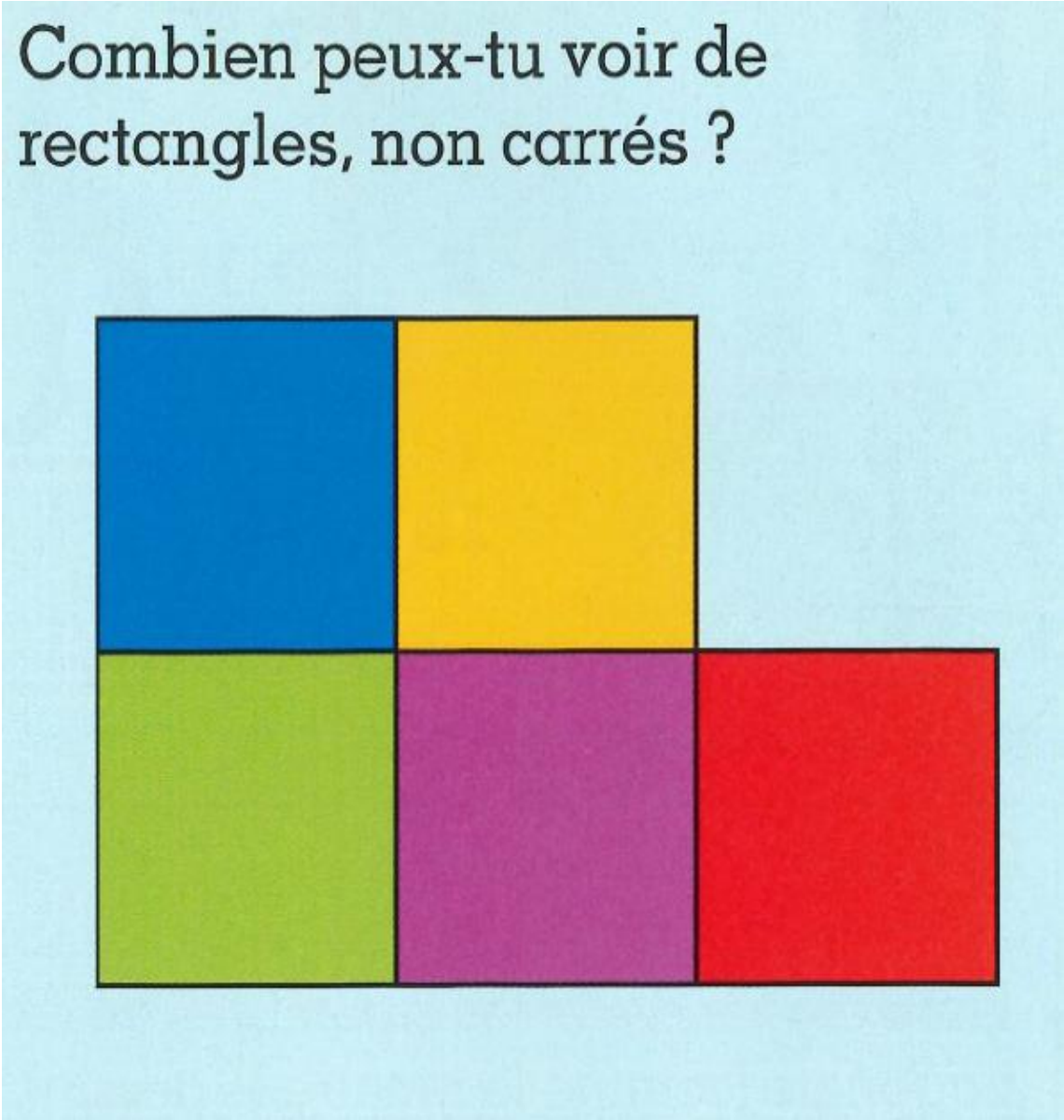

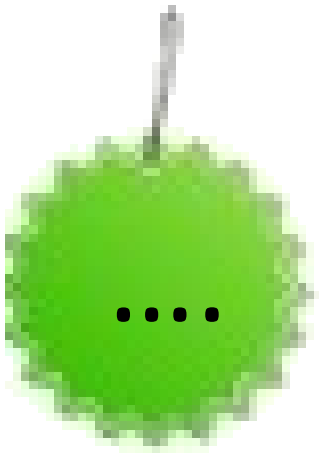

Reconnaitre les carrés, les rectangles, les triangle et les triangles rectangles dans une composition.

4- Range ces trois nombres dans l’ordre Décroissant

Range dans l’ordre décroissant .

685	779	600	623
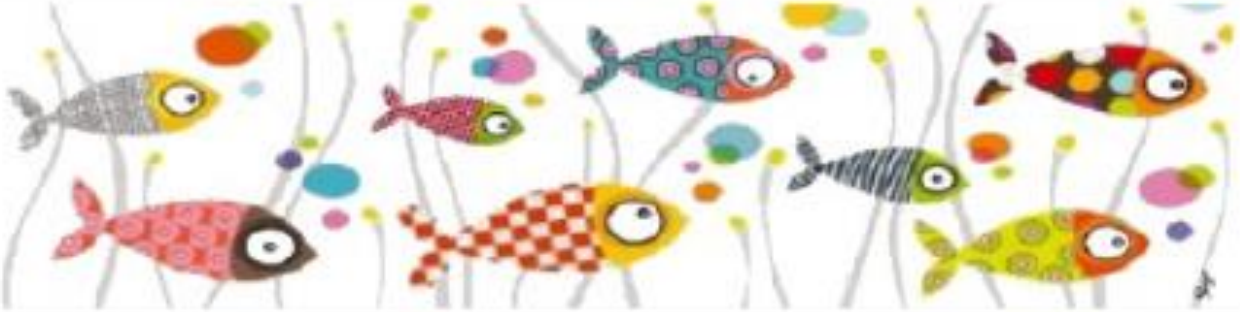			

5-

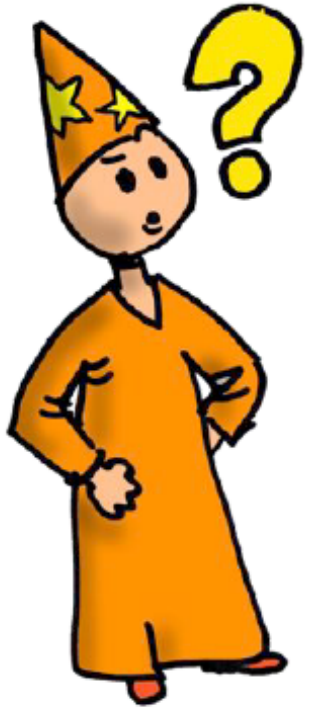

Connaitre le système décimal de position. Calculer.

Quel est ce nombre ?

Le nombre a trois chiffres.

Il est plus grand que 256 et plus petit que 321.
Le chiffre des unités est 3, celui des dizaines est le double de celui des unités.

6-

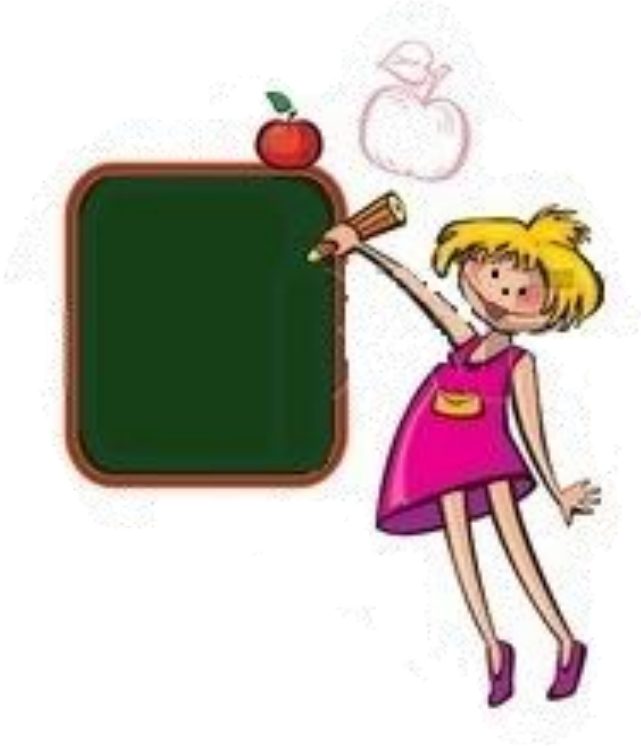

Calculer les doubles et les moitiés.

423 est le double / la moitié de 846

7-

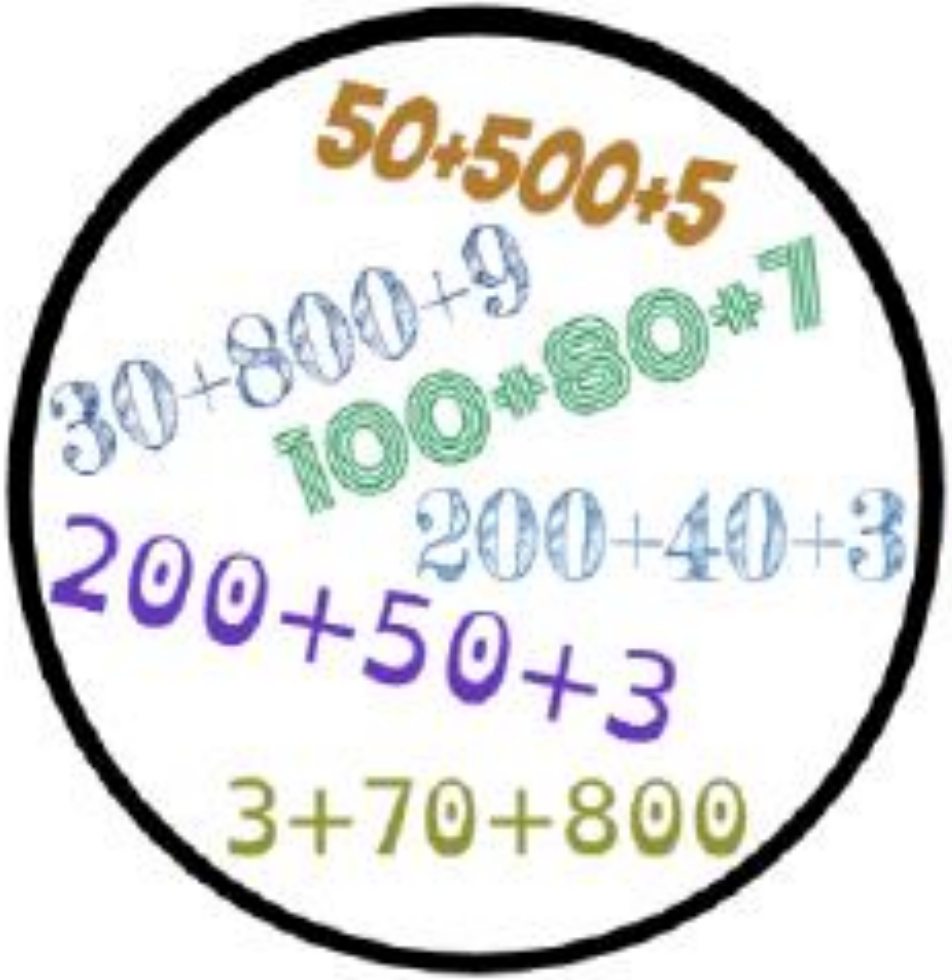

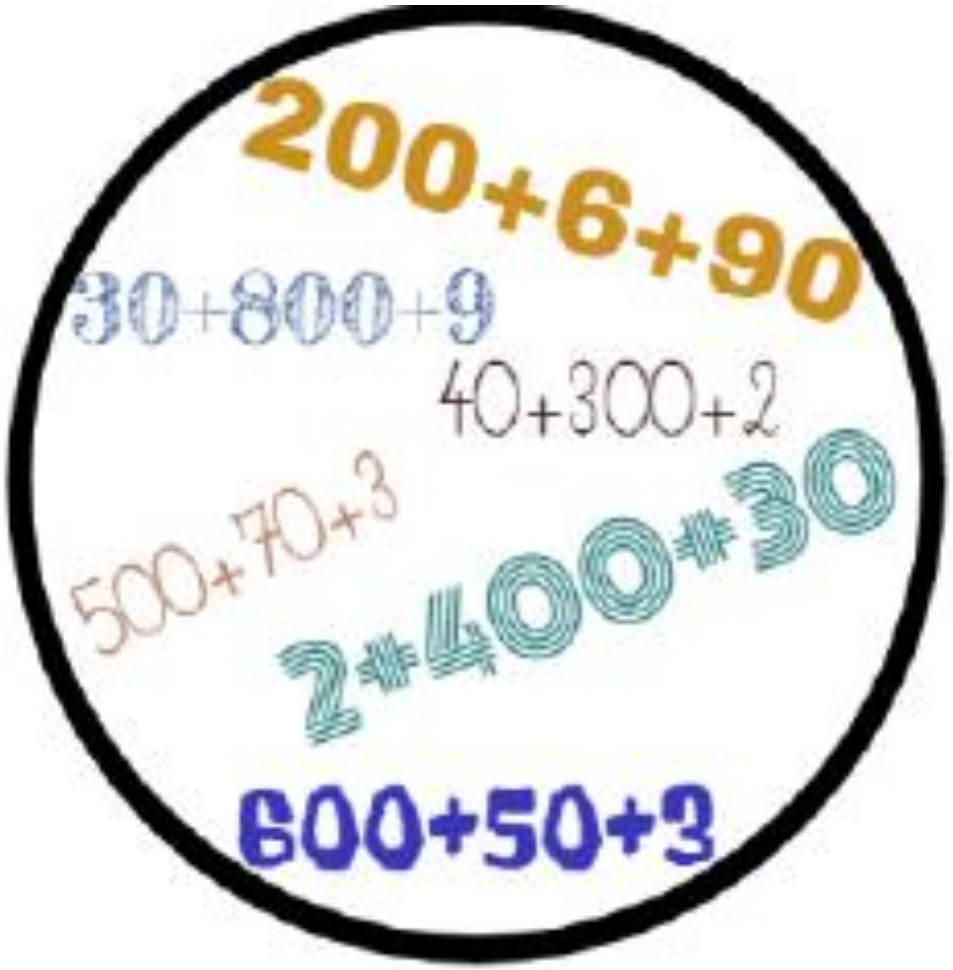

Trouve le nombre qui est écrit sur les deux cartes.

8-

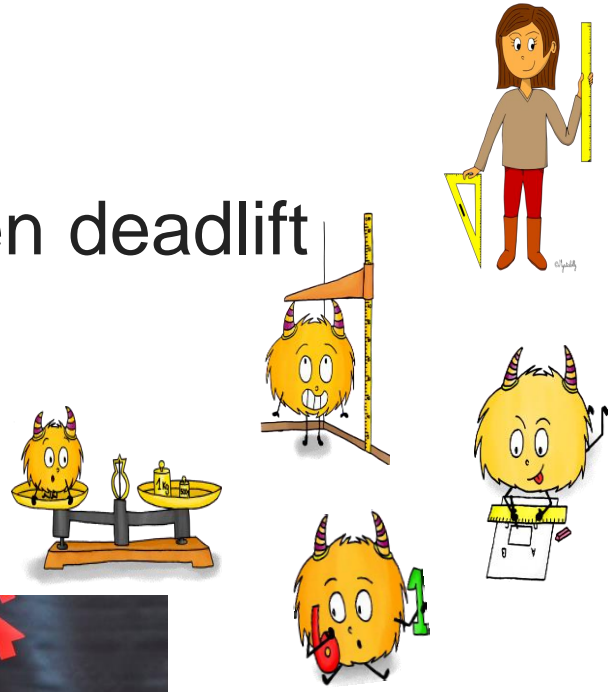

Connaitre les unités de mesure.

Cet homme a battu en juillet 2016 le record du monde en deadlift en soulevant 500kg.

De quelle mesure de grandeur s’agit-il ?

- ❑ de prix
- ❑ de contenance
- ❑ de masse
- ❑ de temps
- ❑ de longueur

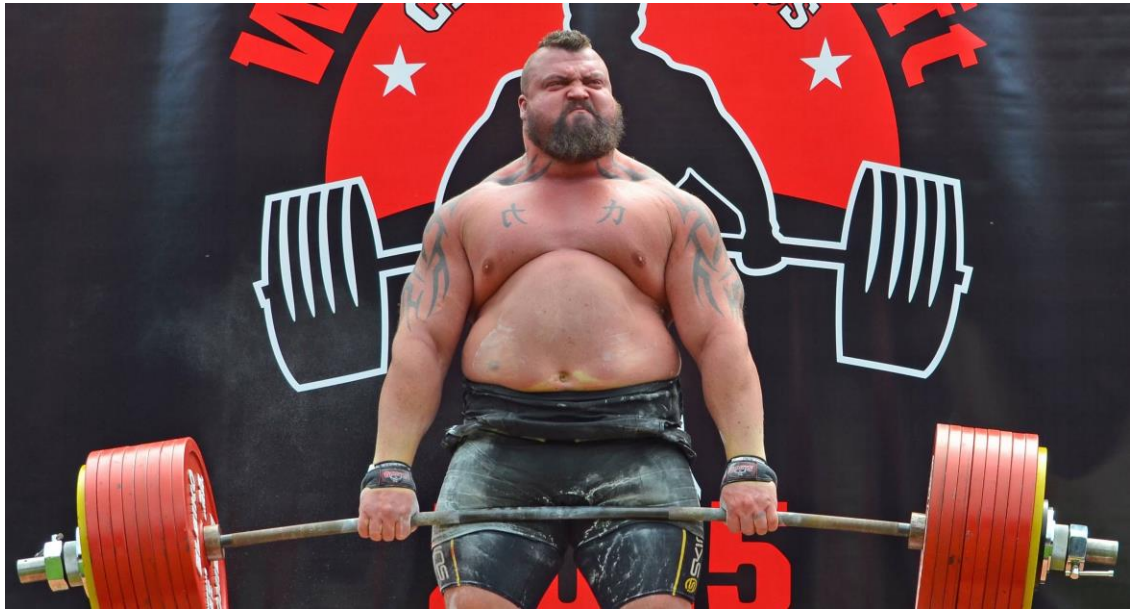

9-

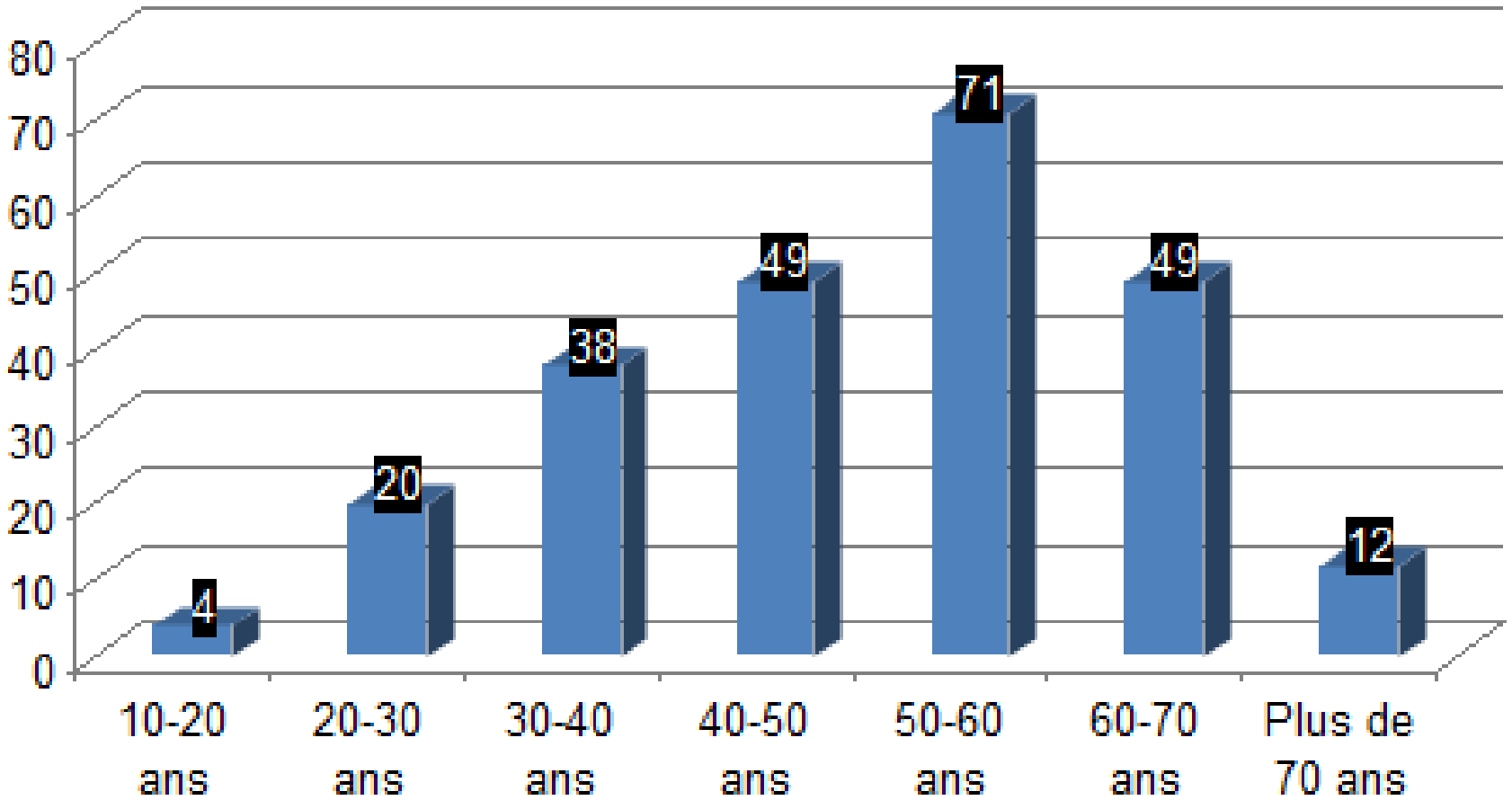

Lire un graphique

Quelles sont les personnes qui vont le moins souvent au théâtre?

Ce sont les

…

10- Calculer avec lecture graphique S1 à 5/Écrire une addition réitérée sous forme de multiplication / Écrire une multiplication sous forme d'addition réitérée S6 et 7 / Trouver le résultat de la multiplication par 10 ou 100 en s'appuyant sur le système décimal J S6 et 7 / Trouver le résultat de la multiplication par 2 en s'appuyant sur les doubles V S6 et 7

Écris le nombre.

$$(3 \times 100) + (4 \times 10) + 1 = \ldots$$