1 Écris l'heure du matin et de l'après-midi indiquées par chaque horloge.

	a.	b.	c.	d.
Matin	5 h 55	3 h 15	4 h 25	7 h 20
Après-midi	17 h 55	15 h 15	16 h 25	19 h 20

2 Indique la durée écoulée (inférieure à 12 h) entre les deux horloges.

a.

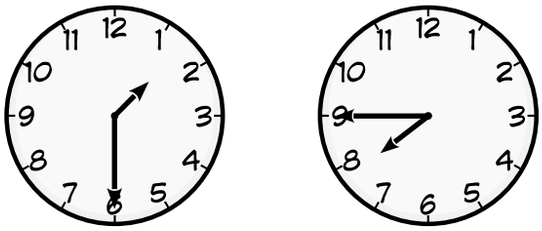

Durée écoulée : 6 h 15

b.

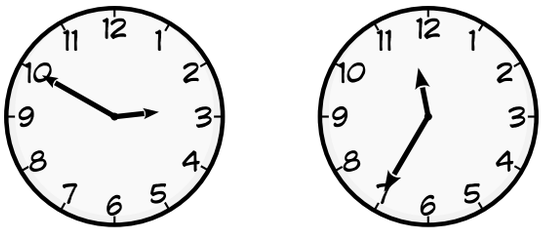

Durée écoulée : 8 h 45

c.

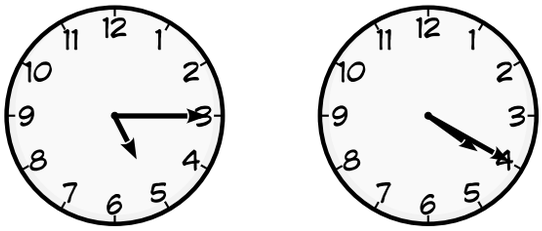

Durée écoulée : 11 h 05

3 On a relevé les informations indiquant certaines heures de lever et de coucher du soleil à Paris en 2012.

Dates	Lever	Coucher
1er avril	7 h 27	20 h 22
1er juillet	5 h 52	21 h 57
1er septembre	7 h 08	20 h 32
1er octobre	7 h 51	19 h 28

a. Quelle est la durée de chacune des journées indiquées ?

1er avril : 12 h 55

1er juillet : 16 h 05

1er septembre : 13 h 24

1er octobre : 11 h 37

b. Classe ces journées dans l'ordre croissant de leur durée.

1er octobre, 1er avril, 1er septembre, 1er juillet

4 Martine prend le train à Paris à 12 h 42 et arrive à Quimper à 17 h 05. Elle revient plusieurs jours plus tard. Elle quitte Quimper à 6 h 44 et arrive à Paris à 11 h 11. Quelle est la durée de son trajet aller et de son trajet retour ? Lequel est le plus rapide ?

Durée du trajet Paris-Quimper : 17 h 05 – 12 h 42 = 4 h 23

Durée du trajet Quimper-Paris : 11 h 11 – 6 h 44 = 4 h 27

Le trajet le plus rapide est celui de Paris à Quimper.