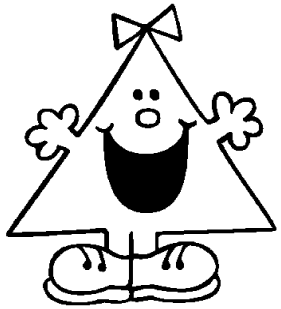

Le triangle

Une figure géométrique qui a **trois** côtés et **trois** sommets s'appelle un **triangle**.

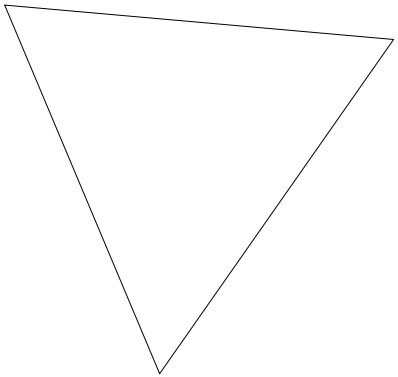

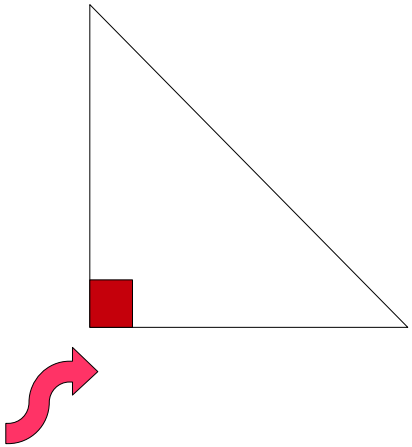

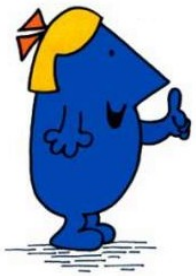

On appelle triangle **rectangle** un triangle qui a **un angle droit**.

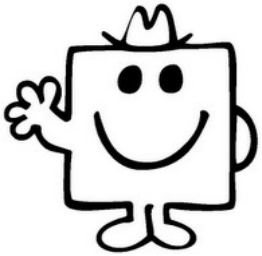

Le carré

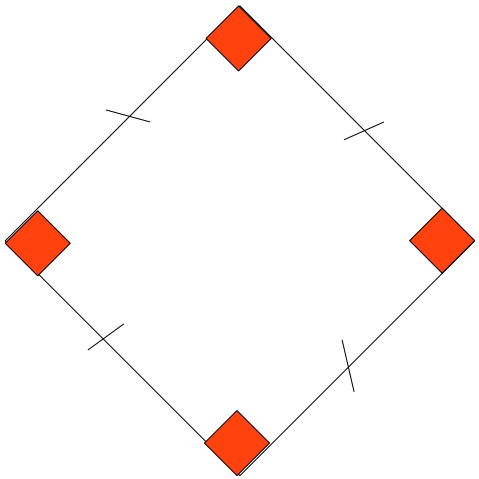

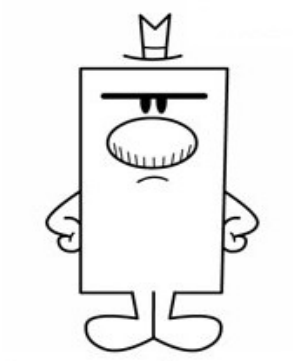

Le carré appartient à la famille des quadrilatères.

Il a :

- Quatre côtés de même longueur
- Quatre sommets
- Quatre angles droits

Le rectangle

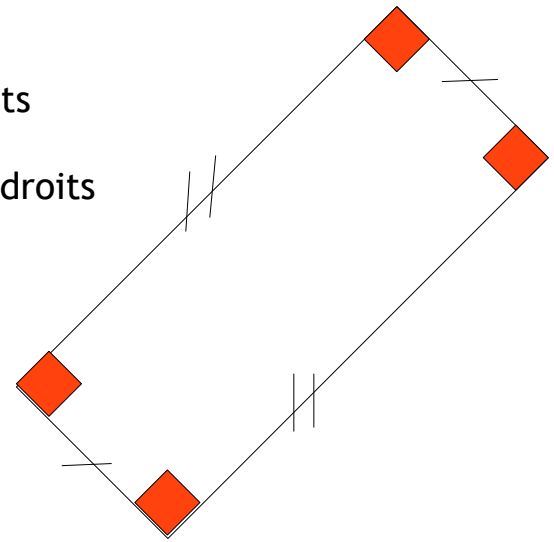

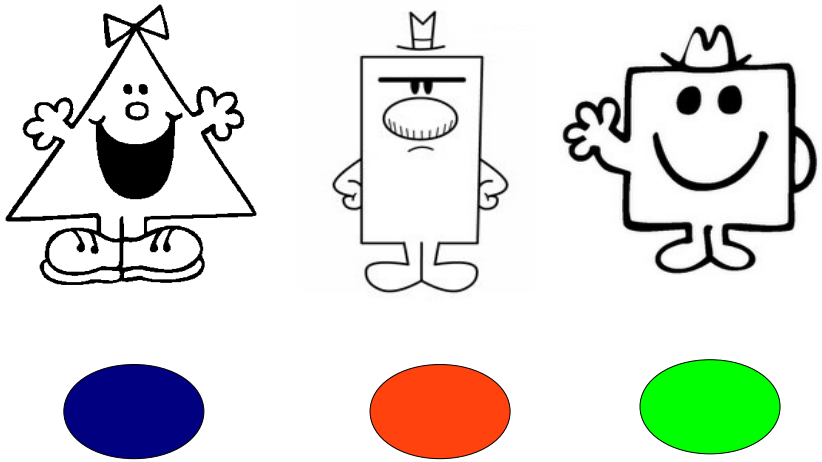

Le rectangle appartient à la famille des quadrilatères.

Il a :

- Quatre côtés mais seuls les côtés opposés ont la même longueur

- Quatre sommets

- Quatre angles droits

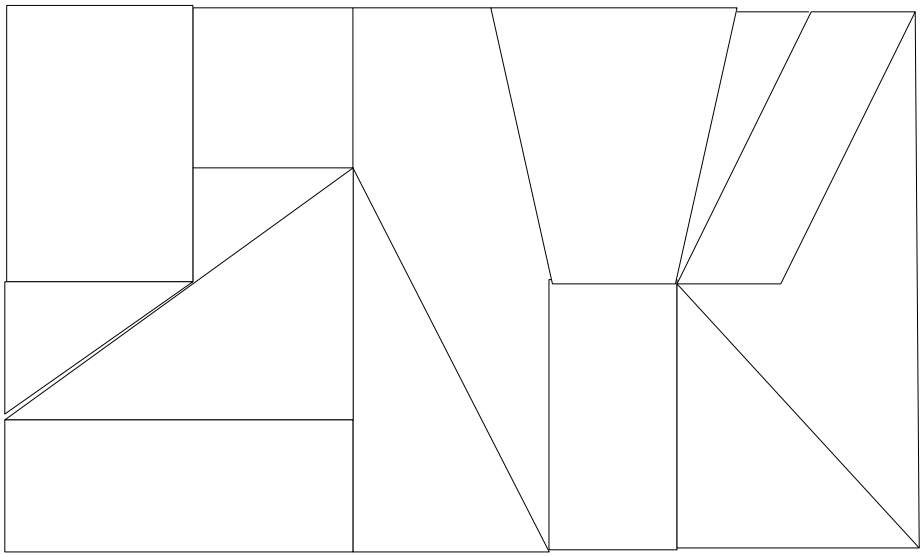

Colorie chaque figure selon le code indiqué :