PRENOM: ..... DATE:.....

GEOMETRIE
LES POLYGONES 1

①

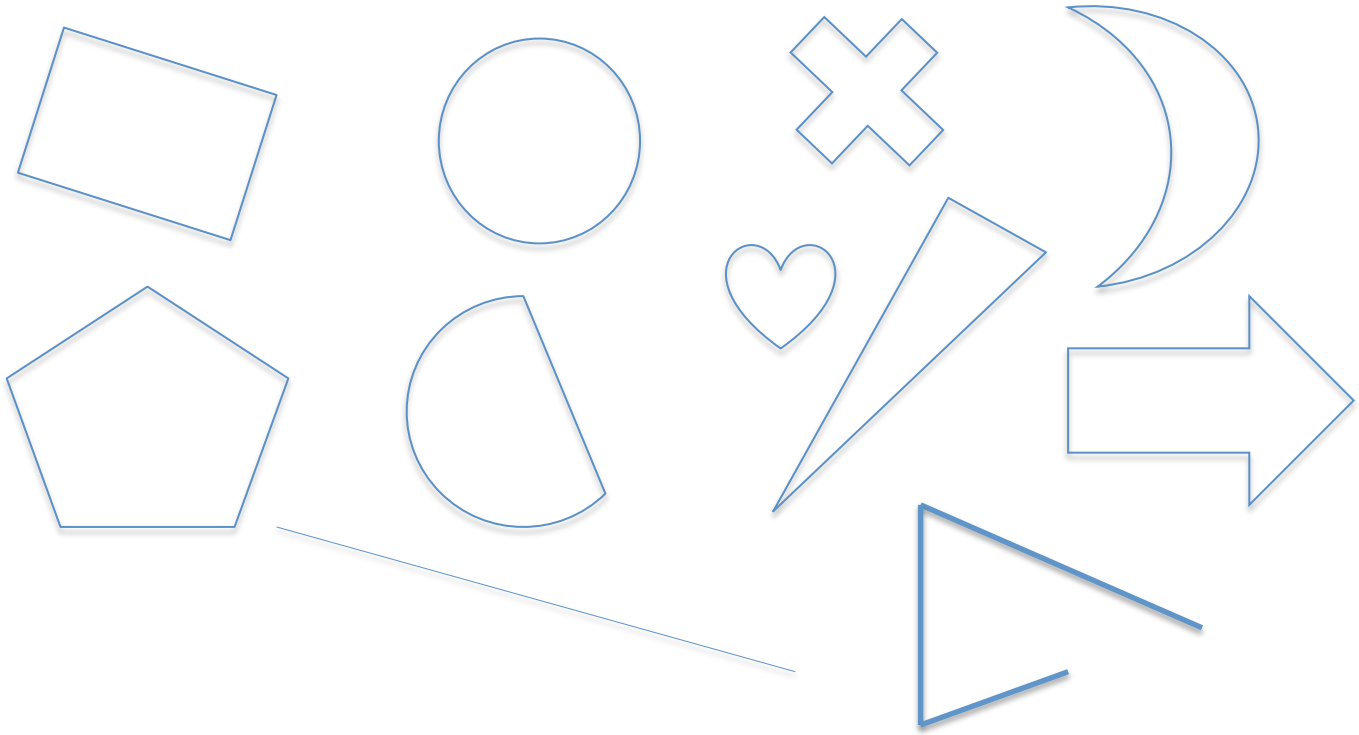

Colorie les figures qui sont des polygones.

②

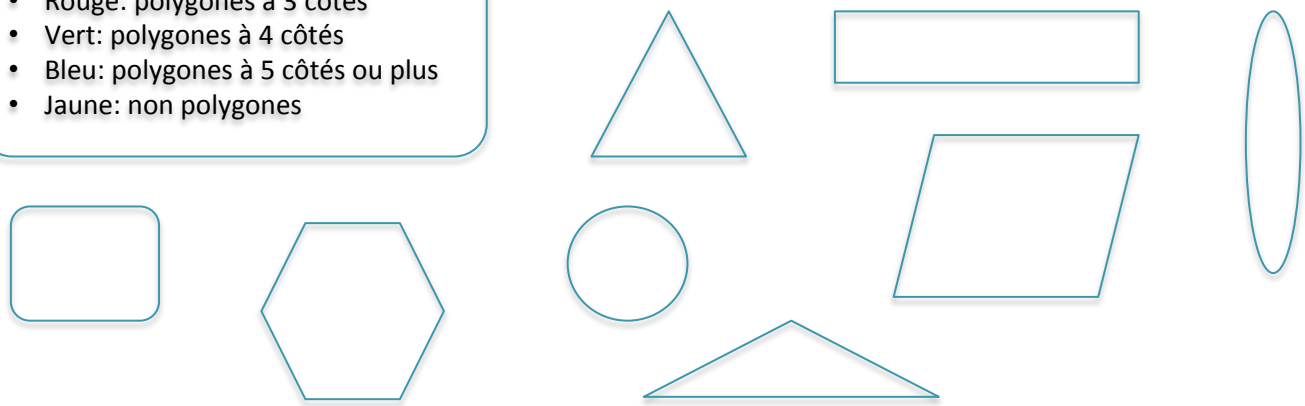

Colorie selon la légende:

- Rouge: polygones à 3 côtés
- Vert: polygones à 4 côtés
- Bleu: polygones à 5 côtés ou plus
- Jaune: non polygones

③ Lis-bien les consignes et trace les figures.

Trace un polygone à 4 côtés.

Trace un polygone à 3 côtés.

Trace un polygone qui a plus de 5 côtés.

PRENOM: …… DATE:……

GEOMETRIE
LES POLYGONES 2

①

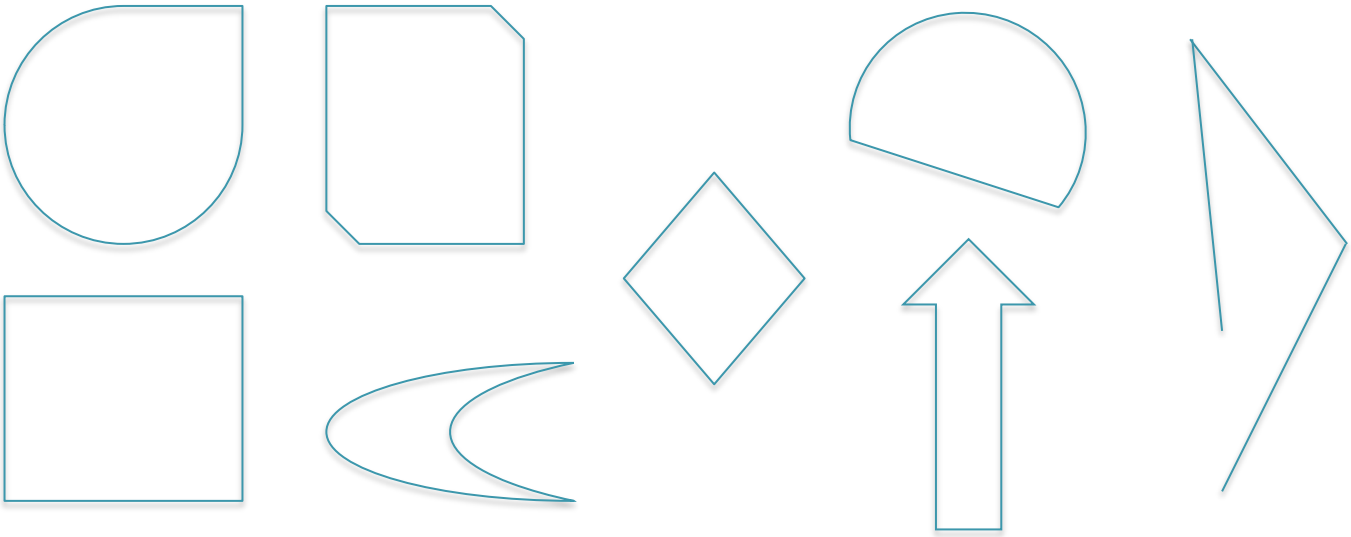

Barre les figures qui ne sont pas des polygones.

②

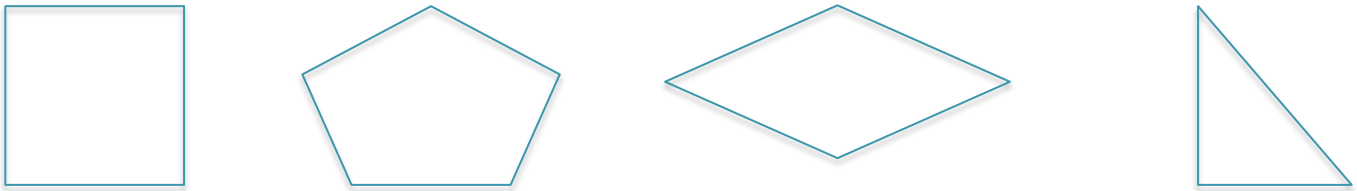

Repasse en bleu tous les côtés de chaque polygone et indique leur nombre.

…… côtés ……. côtés ……. côtés ……. Côtés

③

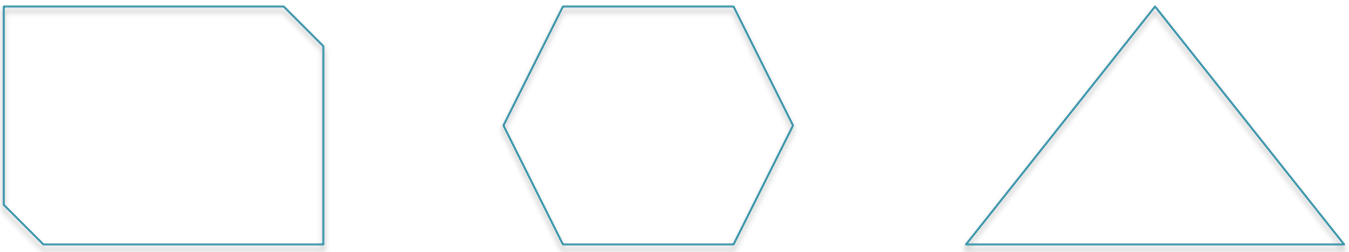

Colorie en orange les sommets de chacun des polygones suivants et indique leur nombre.

…….. sommets …… sommets …….. sommets

④ **Trace un polygone qui a plus de 5 côtés.**