GEOM_D08	GEOMETRIE	*Les solides*	nom :	date : ...../...../.....

1

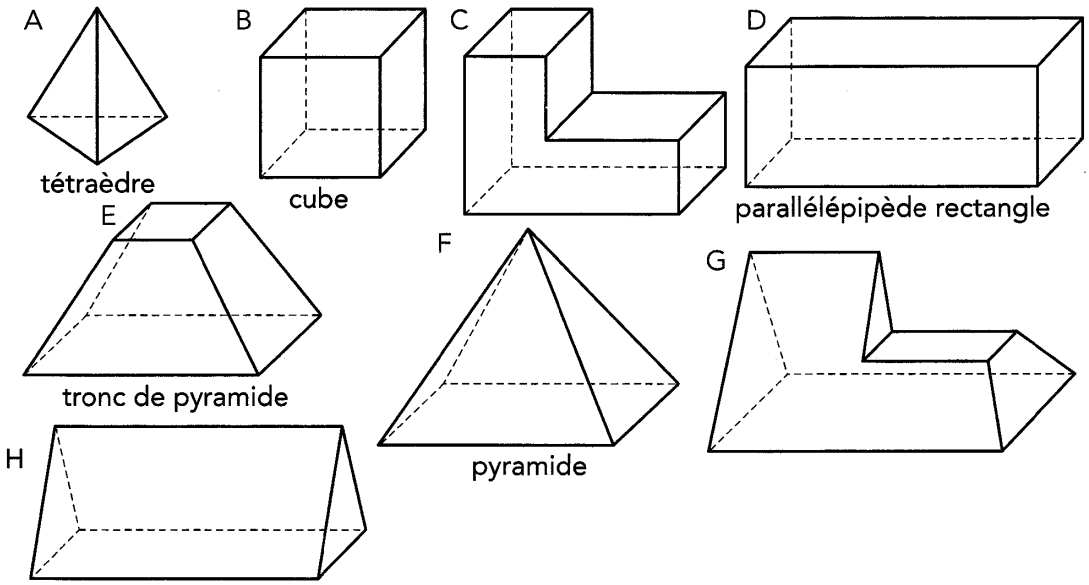

Complète le tableau à partir des polyèdres représentés.

Solides	A	B	C	D	E	F	G	H
Nombres de faces	.....	.....	.....	.....	.....	.....	.....	.....
Nombres de sommets	.....	.....	.....	.....	.....	.....	.....	.....
Nombres d'arêtes	.....	.....	.....	.....	.....	.....	.....	.....

2

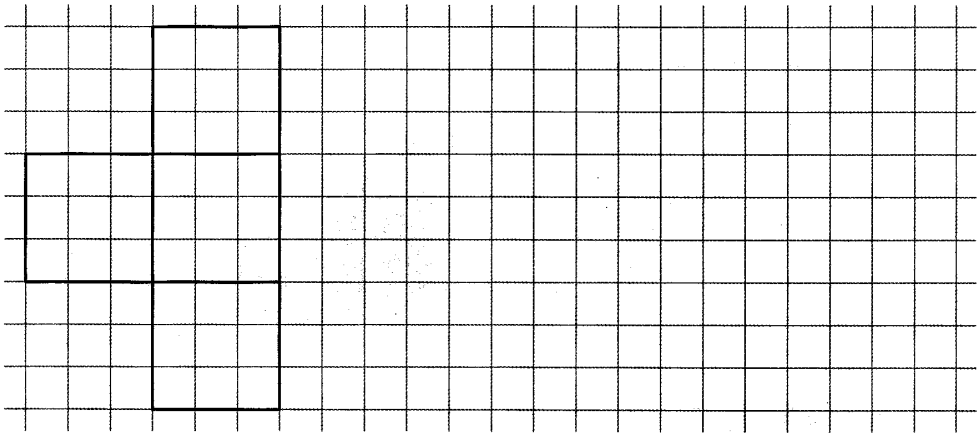

Le patron d'un cube est l'assemblage de :

☐ 4 carrés. ☐ 8 carrés. ☐ 6 carrés.

Complète cette figure pour obtenir le patron d'un **cube**.

3

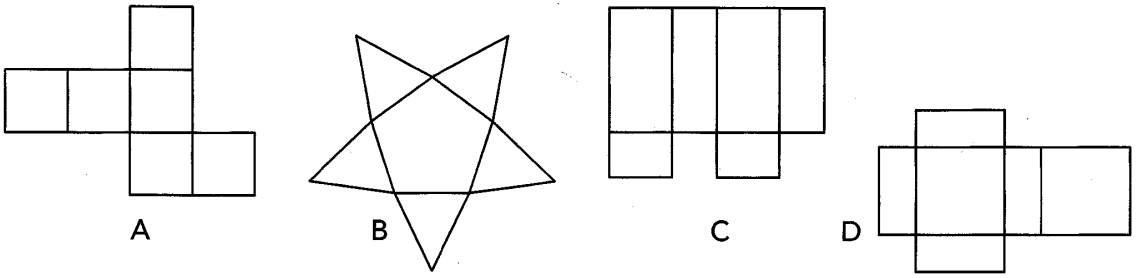

Les faces d'un pavé droit sont :

☐ carrées. ☐ triangulaires. ☐ rectangulaires.

Colorie le patron qui correspond à un **pavé droit**.