Compléments à dix

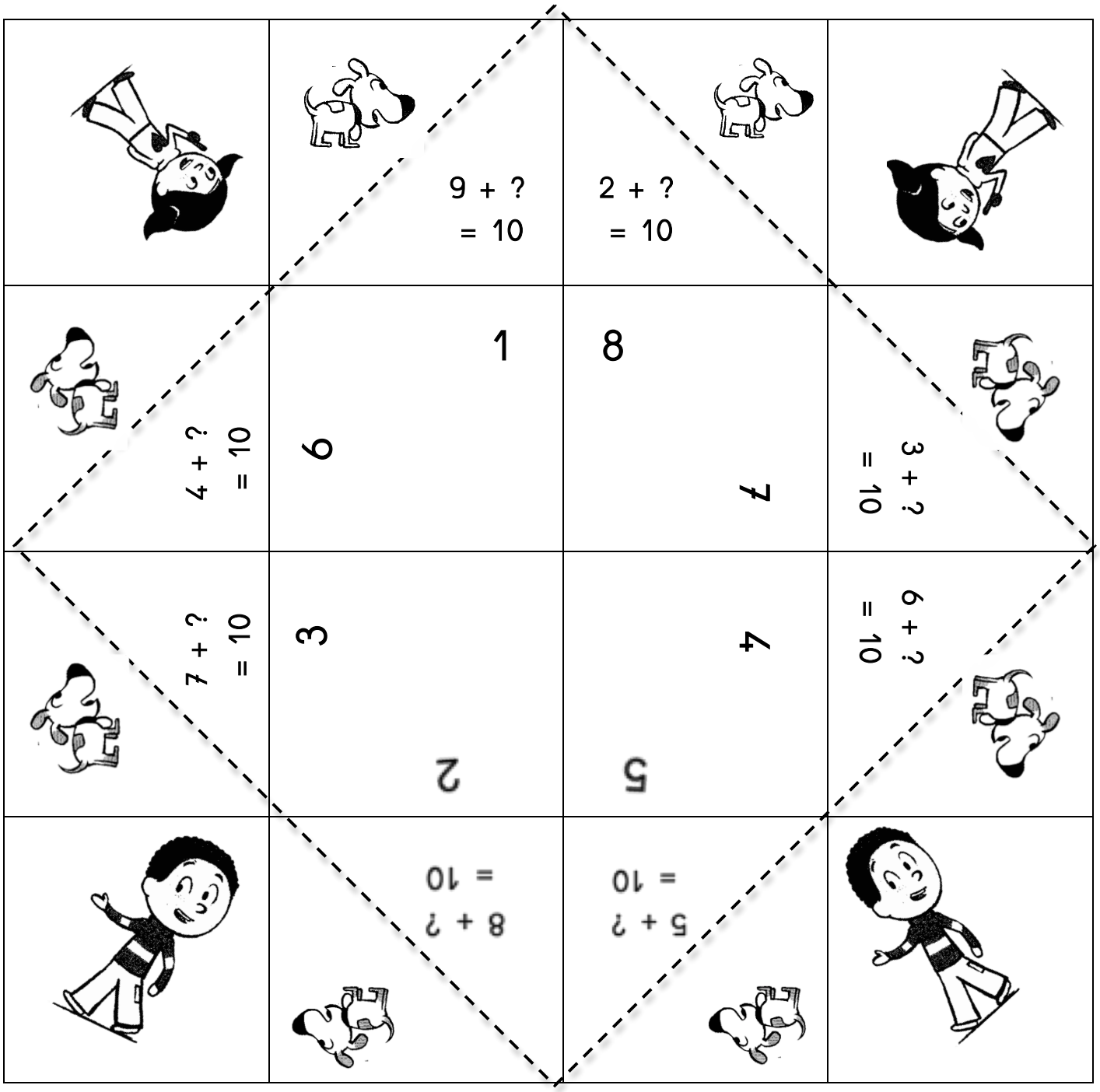