Décrire un carré, un rectangle, un triangle rectangle

1 Complète le tableau.

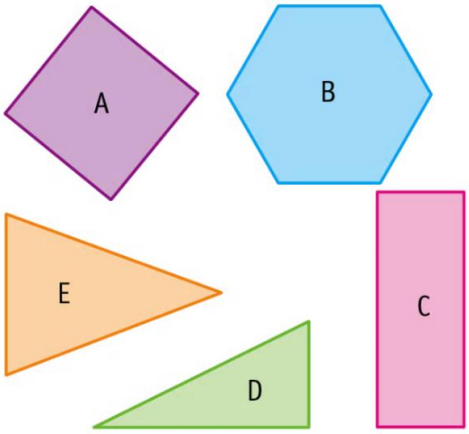

Figures	A	B	C	D	E
Nombre de côtés	.....	.....	.....	.....	.....
Nombre de sommets	.....	.....	.....	.....	.....
Nombre d'angles droits	.....	.....	.....	.....	.....

2 Indique l'angle droit sur les triangles rectangles, barre les autres triangles.

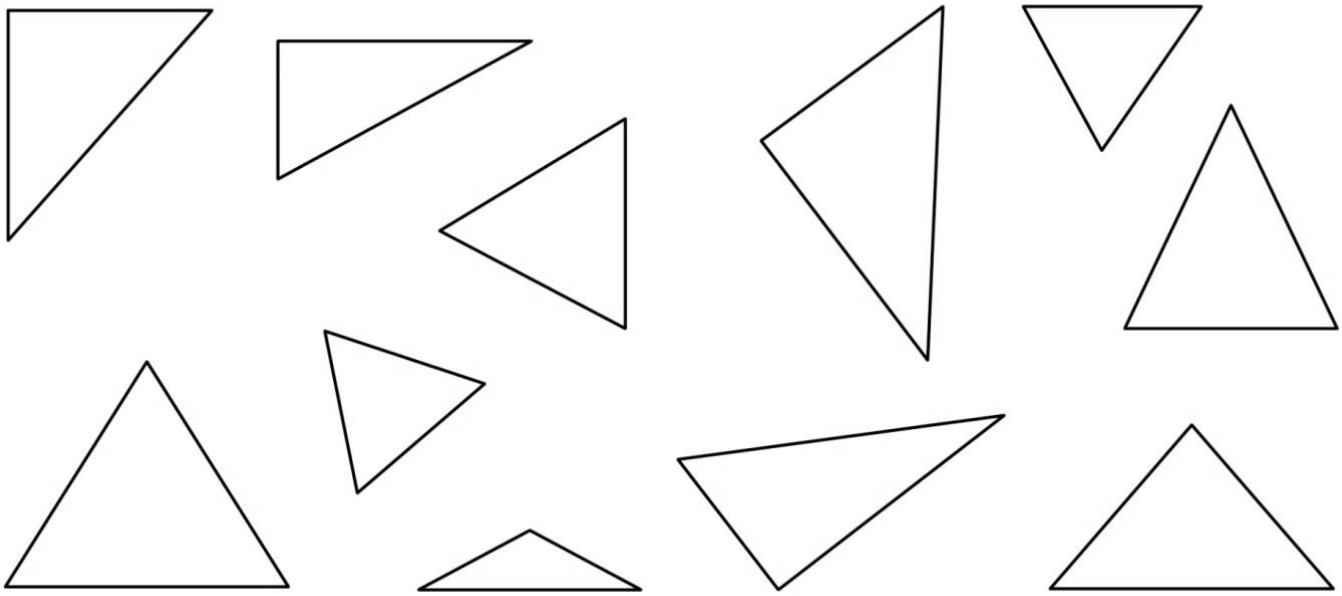

Décrire un carré, un rectangle, un triangle rectangle

3 Colorie en vert les carrés et en rouge les rectangles.

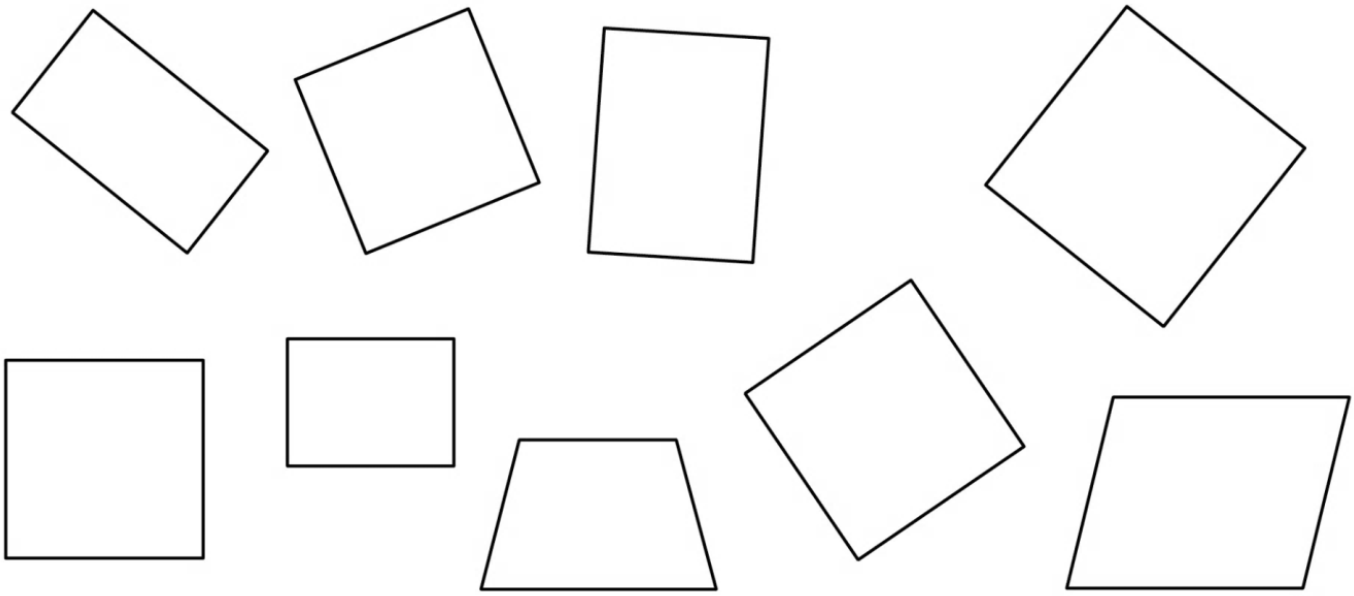

4 Réponds aux questions.

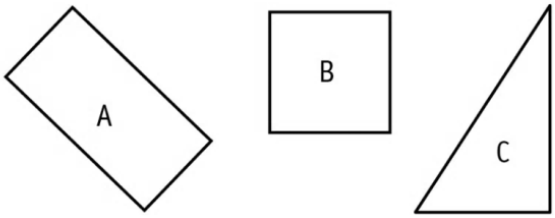

a Peux-tu retrouver la figure de Tom ?

Ma figure a 4 côtés de même longueur.

Tom .....

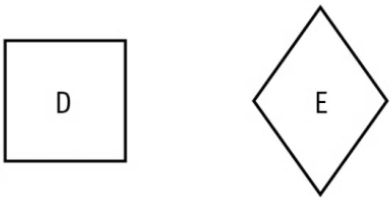

b Peux-tu retrouver la figure de Léa ?

Ma figure a 4 angles droits.

Léa .....