FICHE DE TRAVAIL DE JEUDI 2 AVRIL

Français

1. **Phrase du jour :**
   a) Je colorie les noms en vert et les déterminants en jaune.
   b) Je recopie la phrase en remplaçant Noiraut par Noirault et Noirette.

Noirault se promène dans le jardin.

2. **Vocabulaire : les synonymes (leçon de vocabulaire p. 9)**

   Rappel : Les synonymes sont des mots différents qui veulent dire la même chose.

gai entendre place casser calme	• • • • •	• démolir • tranquille • écouter • joyeux • lieu

3. **Grammaire : les déterminants (leçon de grammaire p. 17)**

   Transforme ces groupes nominaux en utilisant d'autres petits mots pour les accompagner.

- un cahier → ..... cahier
- ta chambre → ..... chambre
- des pommes → ..... pommes
- cet avion → ..... avion
- mon robot → ..... robot

4. **Production d'écrit :**

Écris une phrase par image pour décrire ce que tu vois.

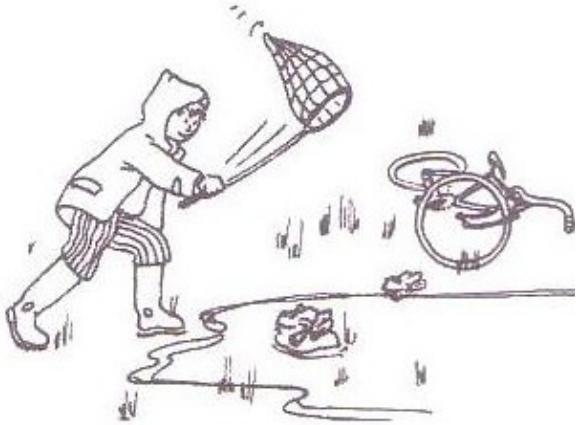	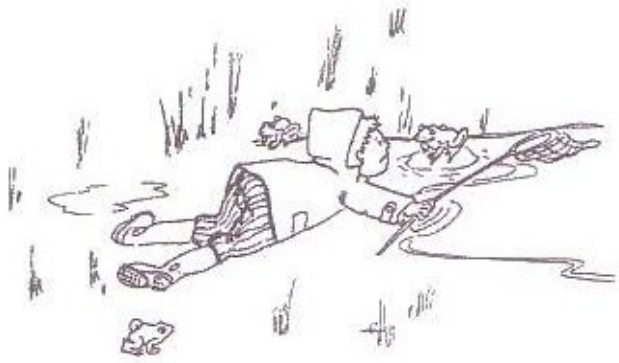

Noms	**Verbes**	**Adjectifs**	**Mots invariables**
un ciré	il met	étonné / étonnée	doucement
un imperméable	il part	surpris / surprise	vite
un filet	il pose	heureux	rapidement
une grenouille	il pêche	content	voilà
la boue	il bouge		mais
une flaque	il tombe		tout à coup
les bottes	il prend		
un vélo	il glisse		
	il s'approche		

Mathématiques :

1. Nombre (leçon de numération p. 14)

Écris les nombres en chiffres.

cent-soixante →		deux-cent-deux →	
trois-cent-soixante-quatre →		neuf-cent-quarante-neuf →	
six-cent-soixante-dix →		huit-cent-quatre-vingts →	
six-cent-soixante-quatorze →		sept-cent-soixante-dix →	

2. Calcul (leçons de calcul p. 19 et 27)

Calcul réfléchi : Complète avec le signe qui convient (+ ou -)

21 .....7 = 14 34 .....9 = 43	82 .....18 = 100 203 .....42 = 161	550 .....75 = 475 41 .....11 = 30

Calcul posé : pose et calcule

186 + 45=	56 - 11 = ...	186 – 62 = ...

3. Grandeurs et mesures

Mesurer des longueurs avec une unité

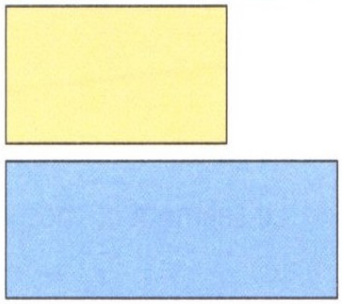

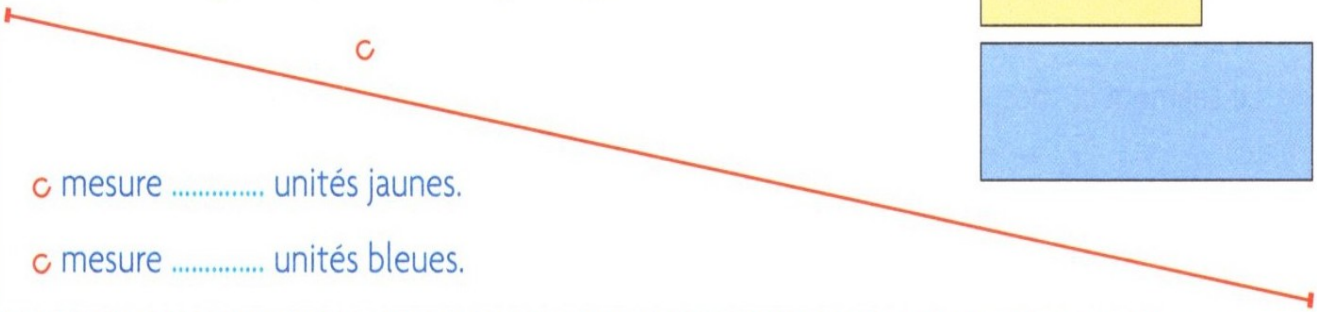

A **Mesure** le segment c avec l'unité jaune, puis avec l'unité bleue.

c mesure ..... unités jaunes.

c mesure ..... unités bleues.