lundi	mardi	mercredi	jeudi	vendredi	samedi	dimanche

La Domrod Classe Mat.

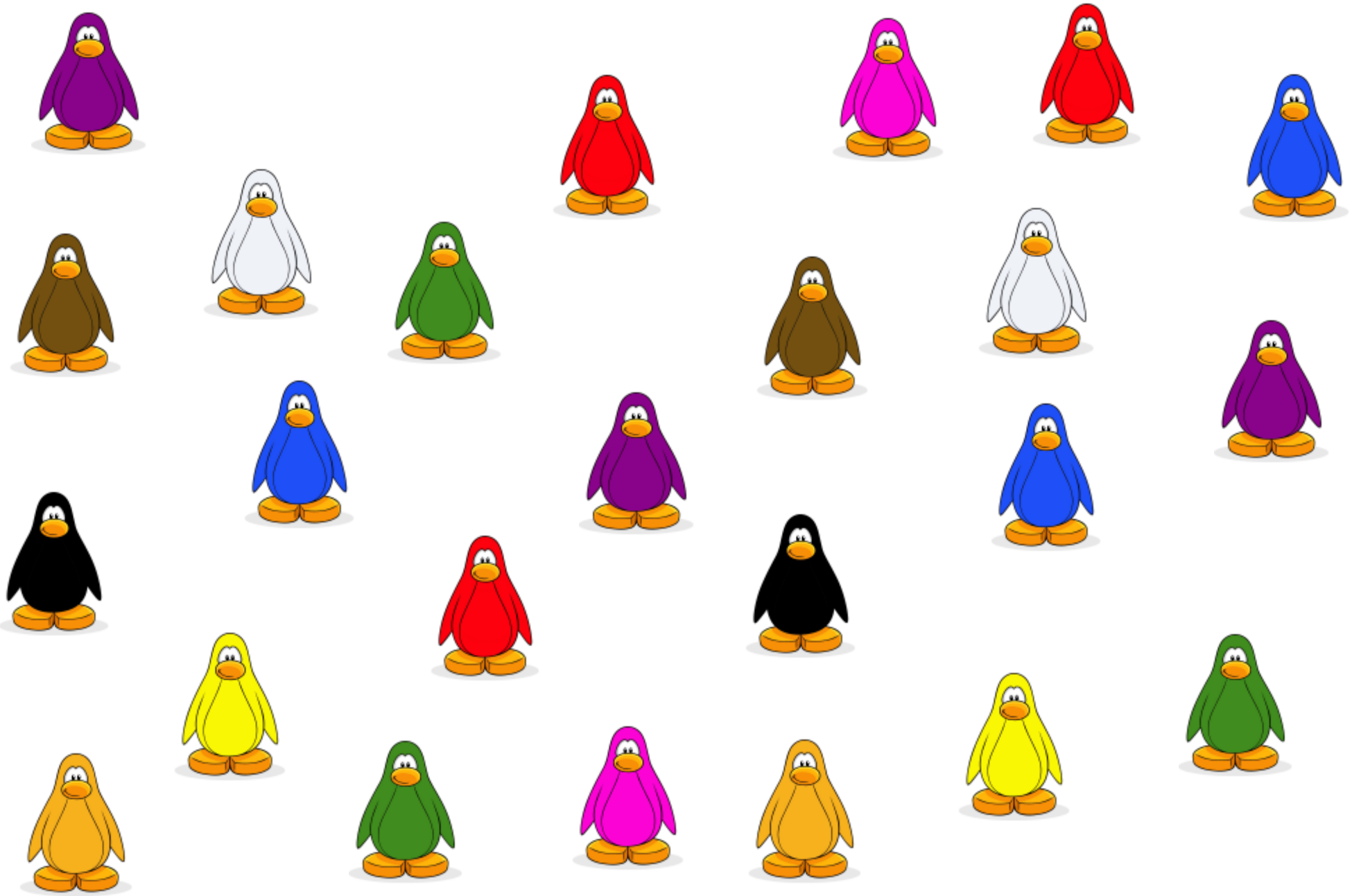

Je compte 3 pingouins et je les entoure.

lundi	mardi	mercredi	jeudi	vendredi	samedi	dimanche

La Domrod Classe Mat.

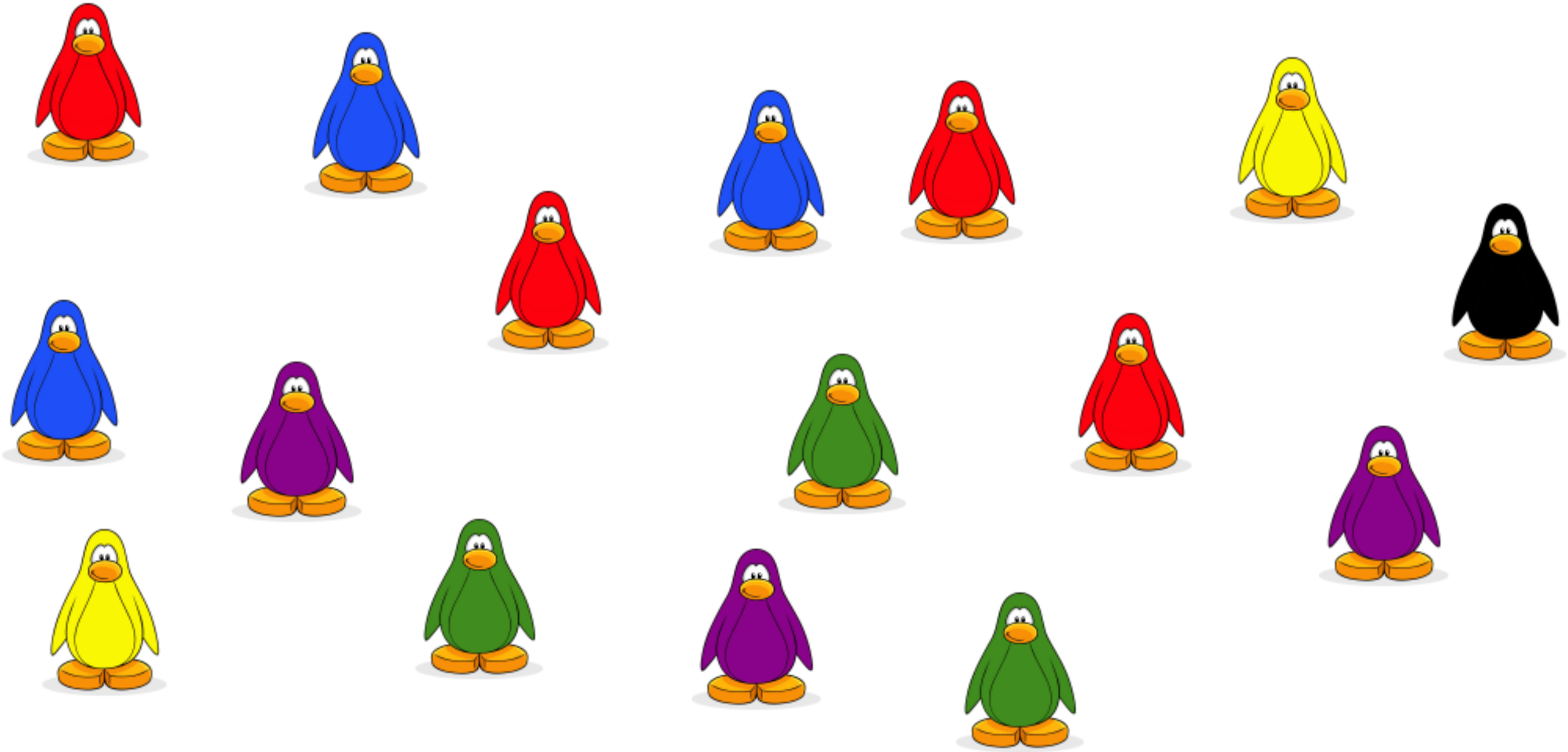

Je compte les pingouins de chaque couleur. J'écris le nombre dans le tableau.

lundi	mardi	mercredi	jeudi	vendredi	samedi	dimanche

La Domrod Classe Mat.

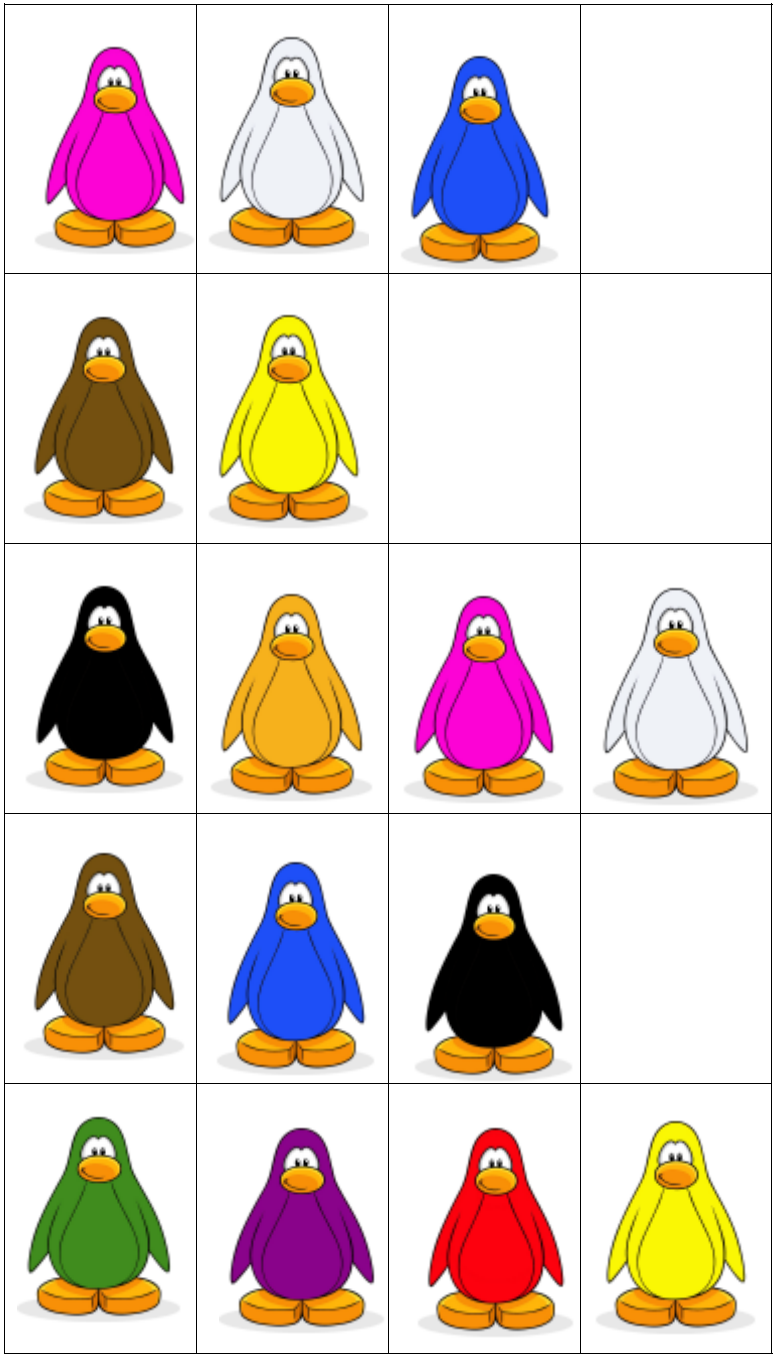

Je compte les pingouins de chaque ligne. Je colle les étiquettes correspondant au nombre dans les boîtes.

La Domrod Classe Mat.

1	2	3	4
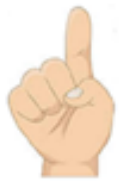	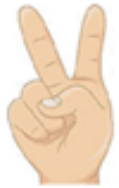	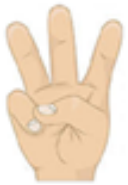	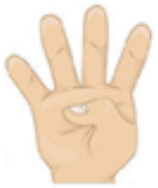
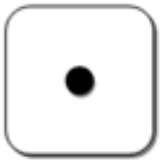	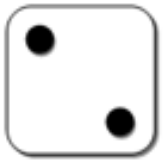	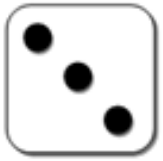	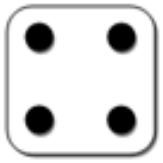

1	2	3	4
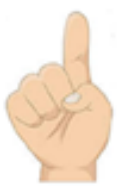	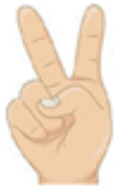	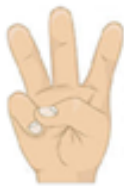	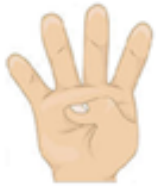
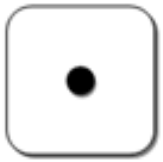	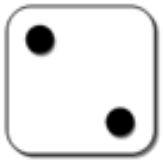	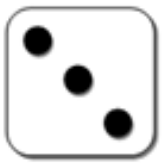	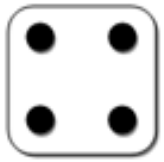

1	2	3	4
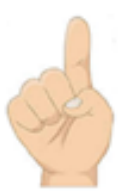	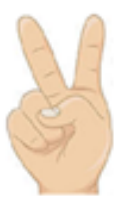	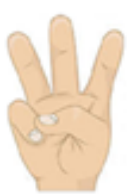	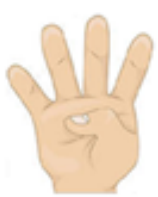
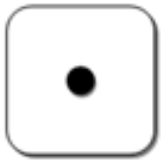	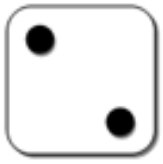	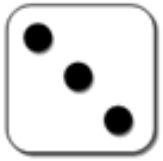	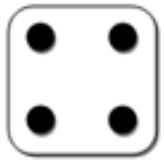

1	2	3	4
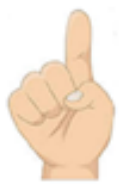	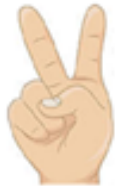	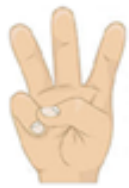	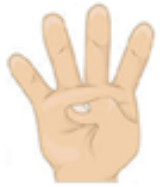
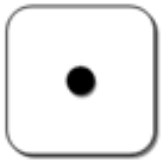	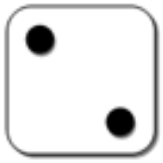	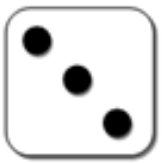	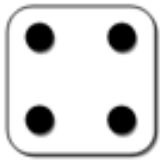

lundi	mardi	mercredi	jeudi	vendredi	samedi	dimanche

La Domrod Classe Mat.

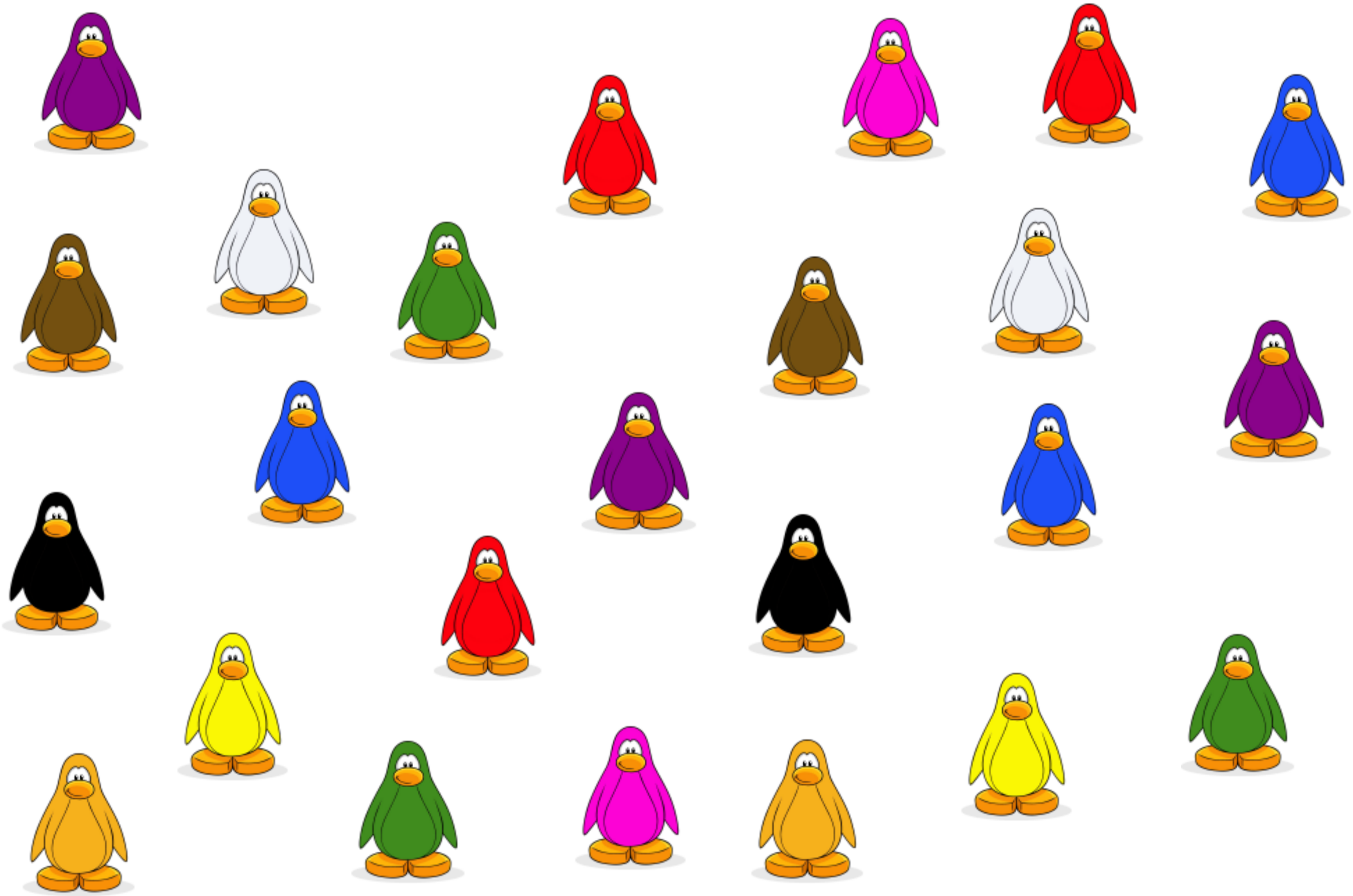

Je compte 4 pingouins et je les entoure.

lundi	mardi	mercredi	jeudi	vendredi	samedi	dimanche

La Domrod Classe Mat.

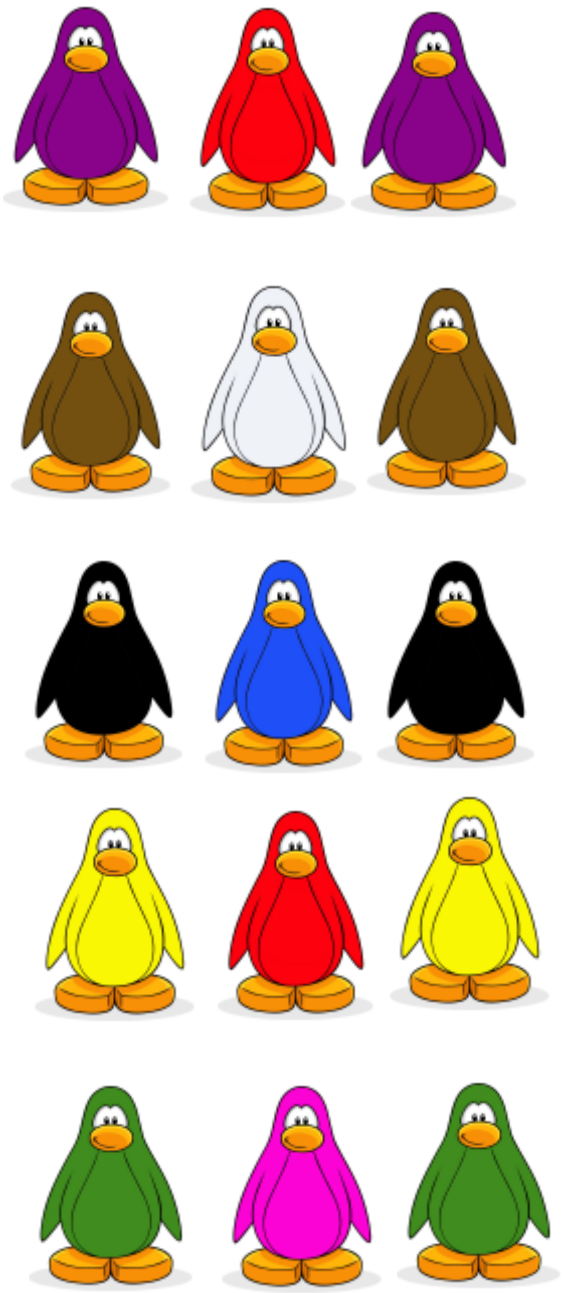

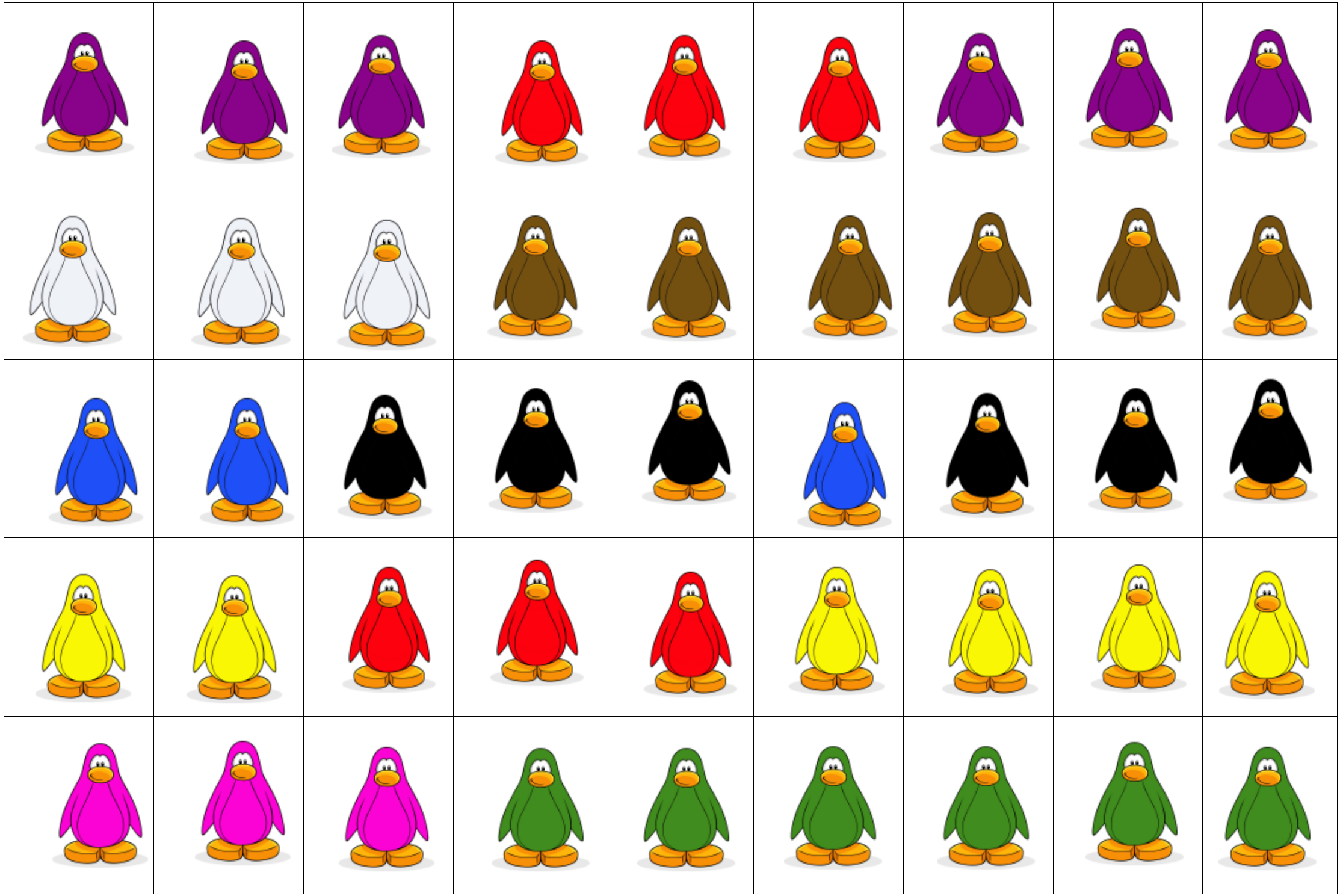

Je continue la suite de pingouins.

La Domrod Classe Mat.