Combien ?

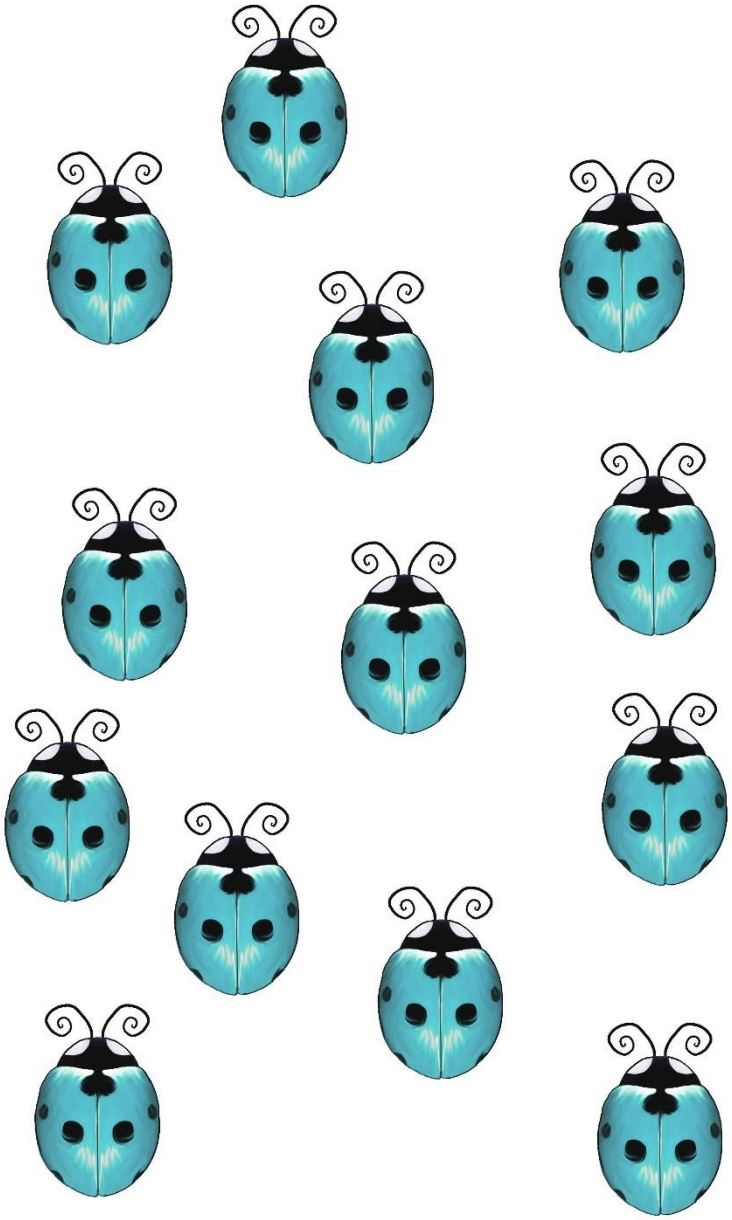

Combien ?

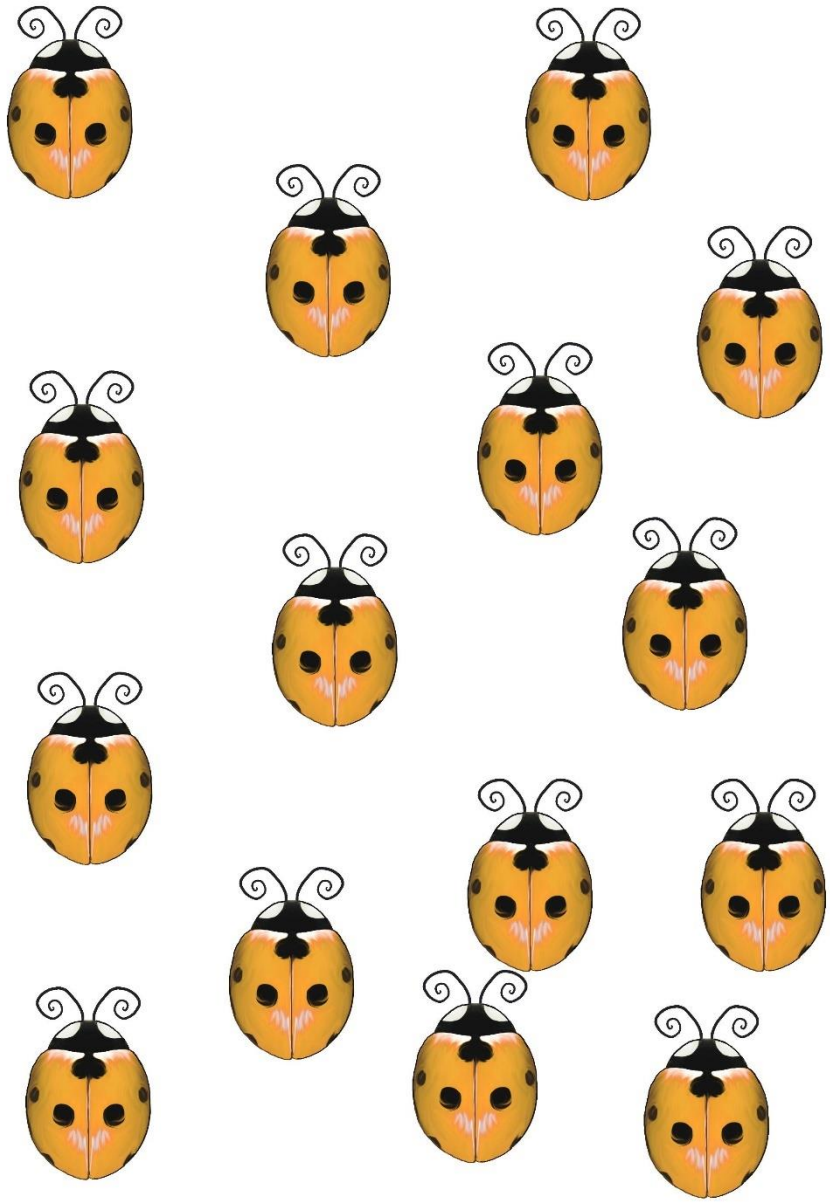

Combien ?

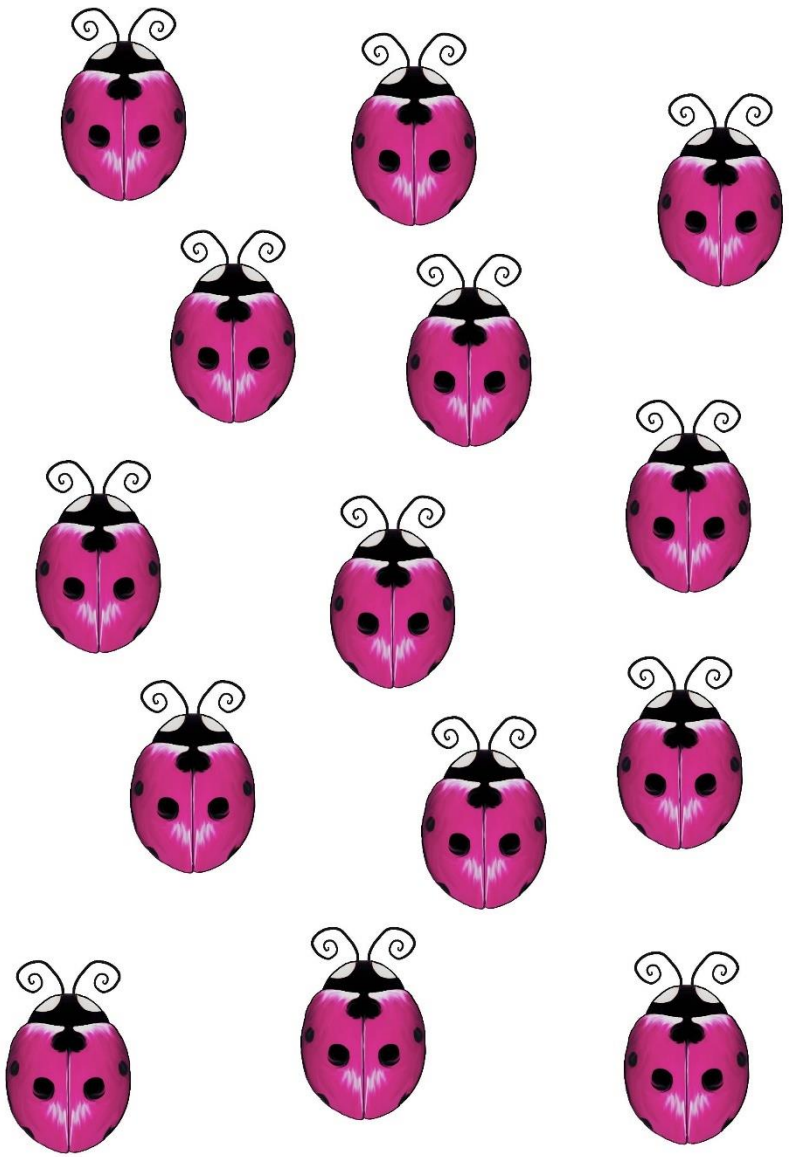

Combien ?

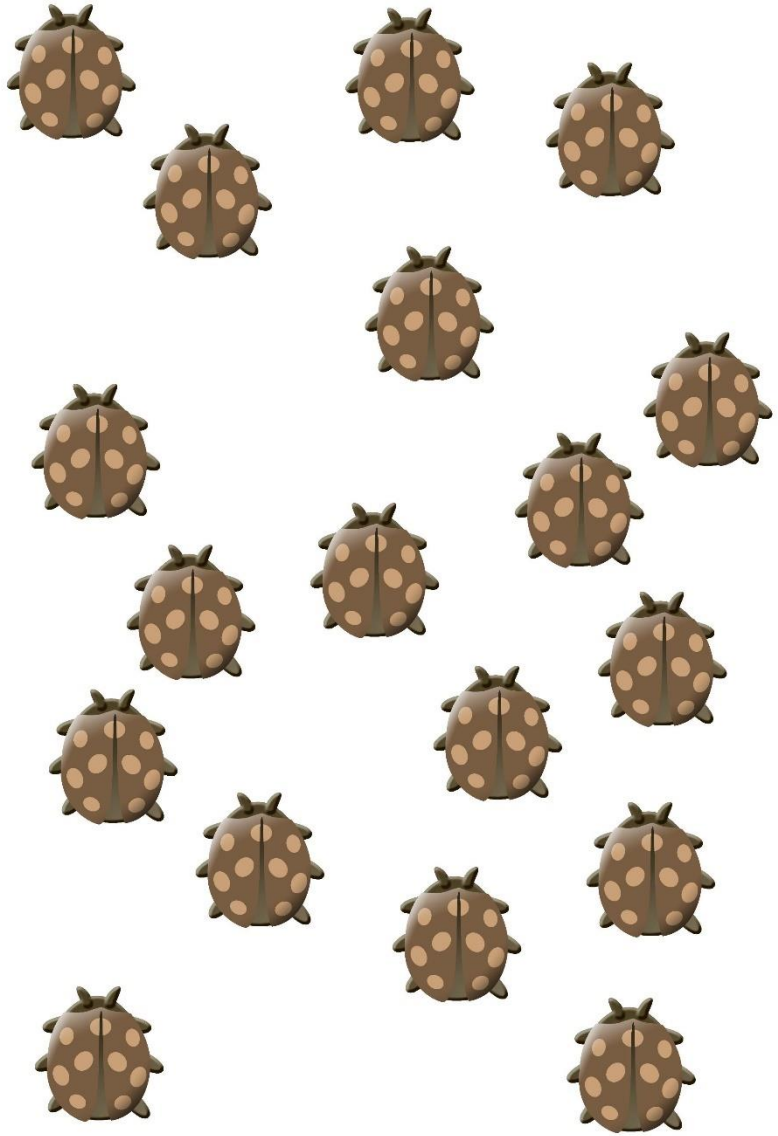

Combien ?

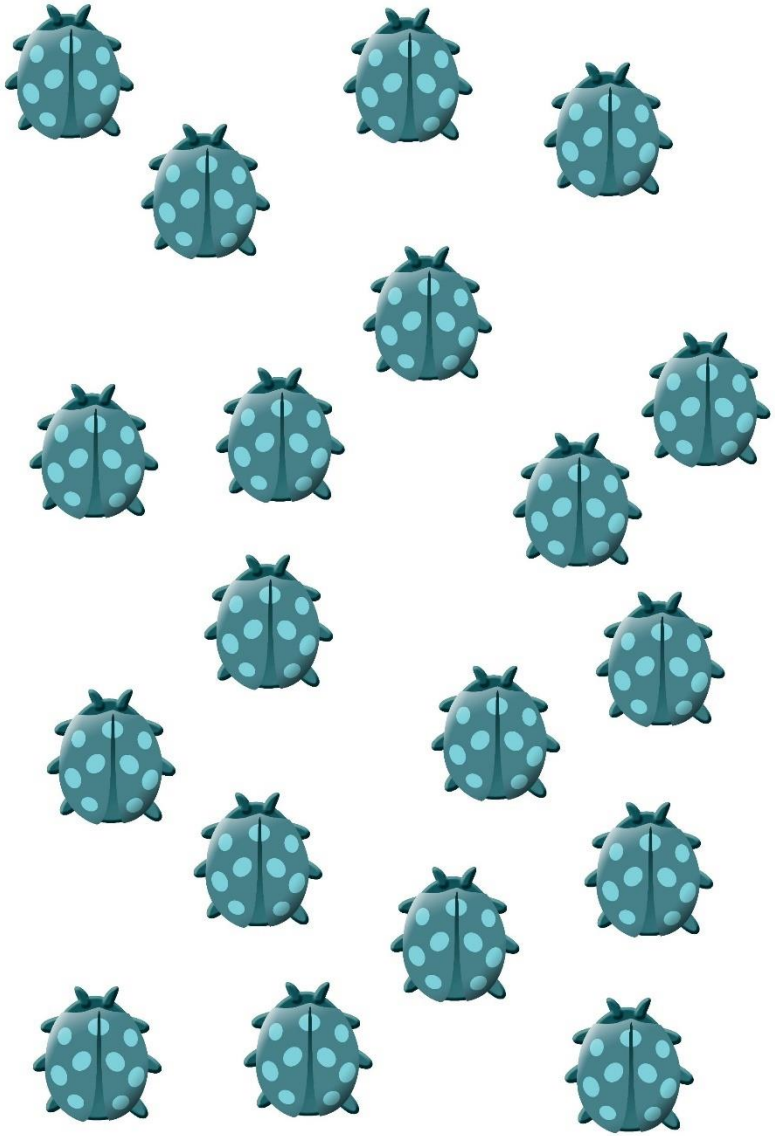

Combien ?

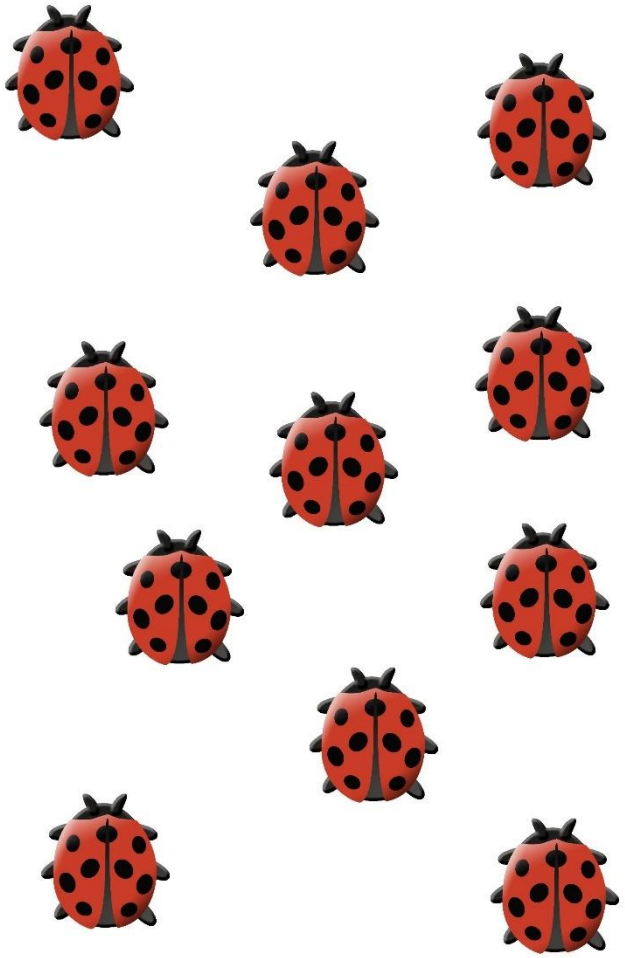

Combien ?

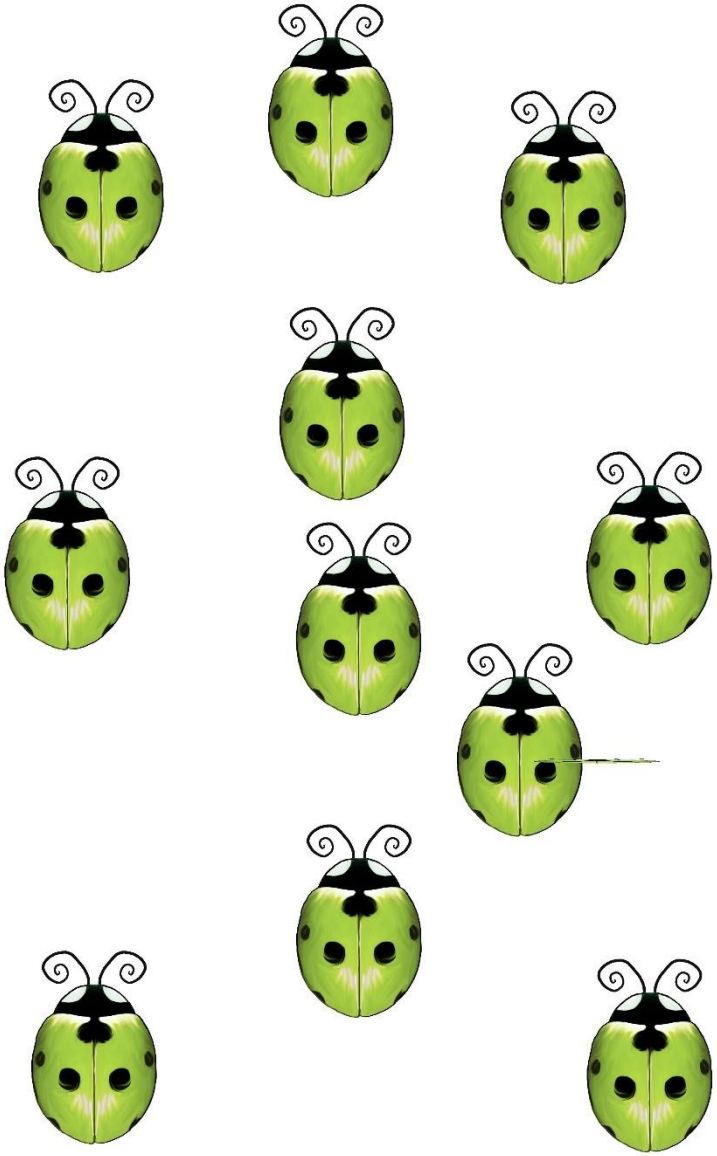

Combien ?

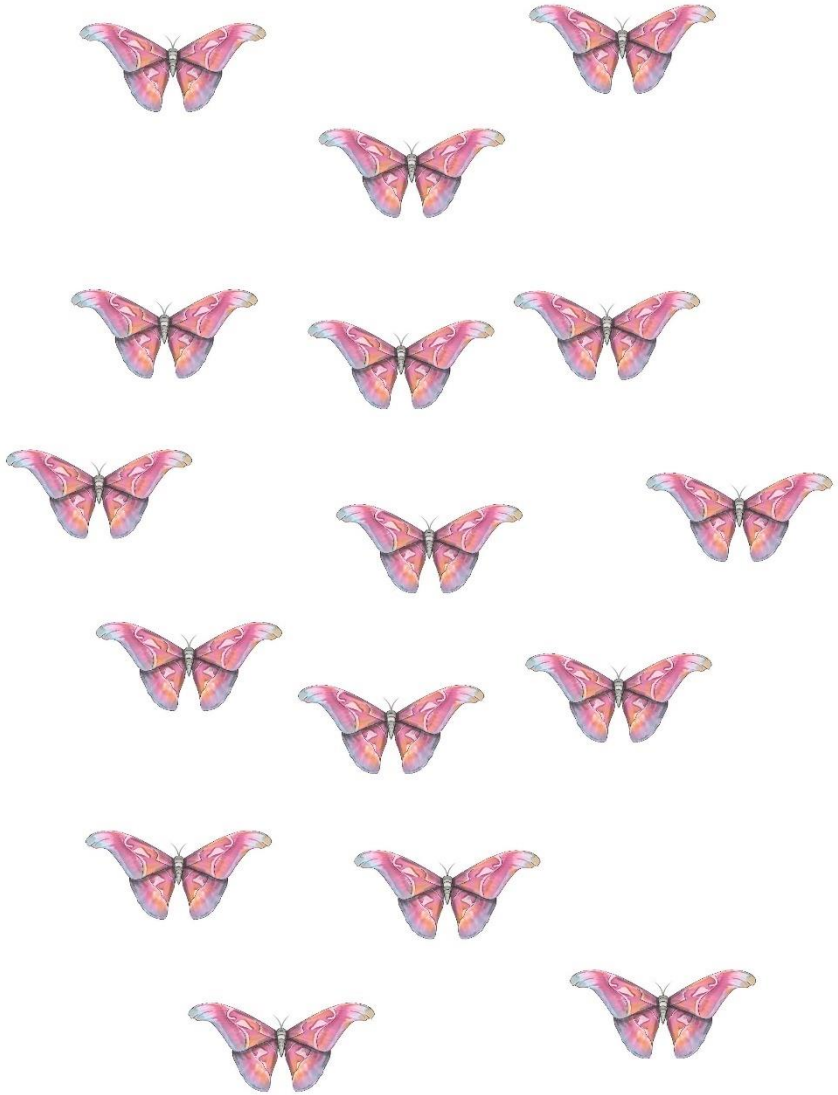

Combien ?

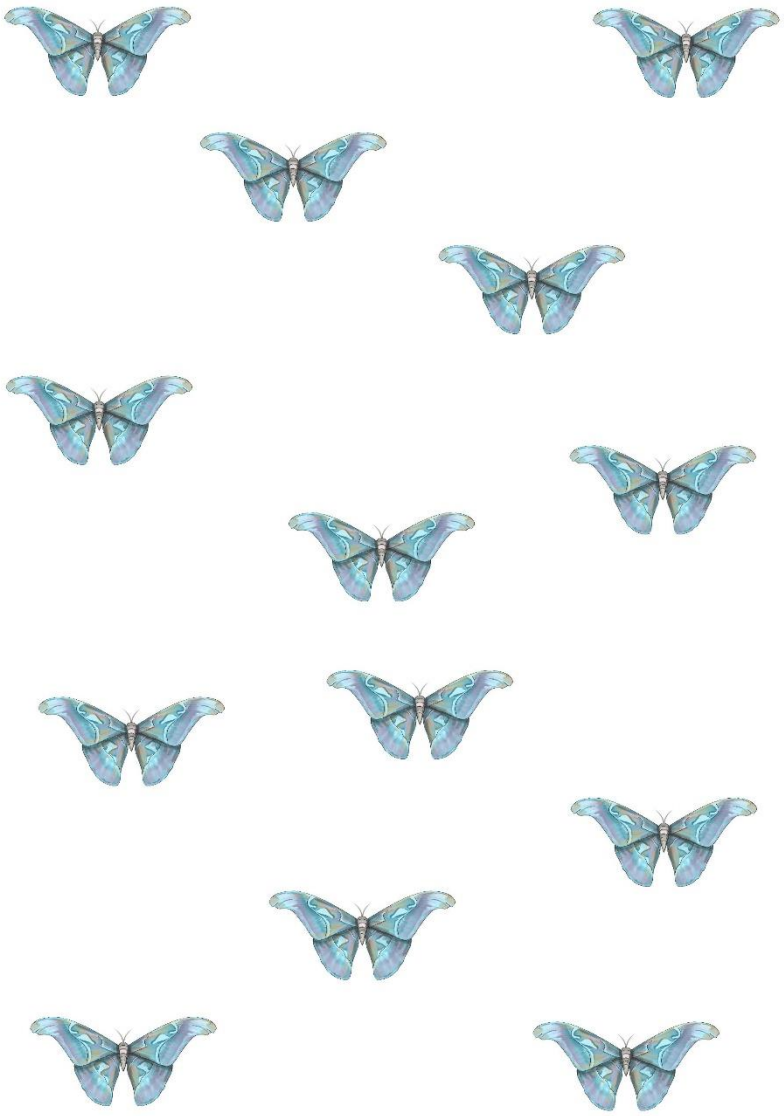

Combien ?

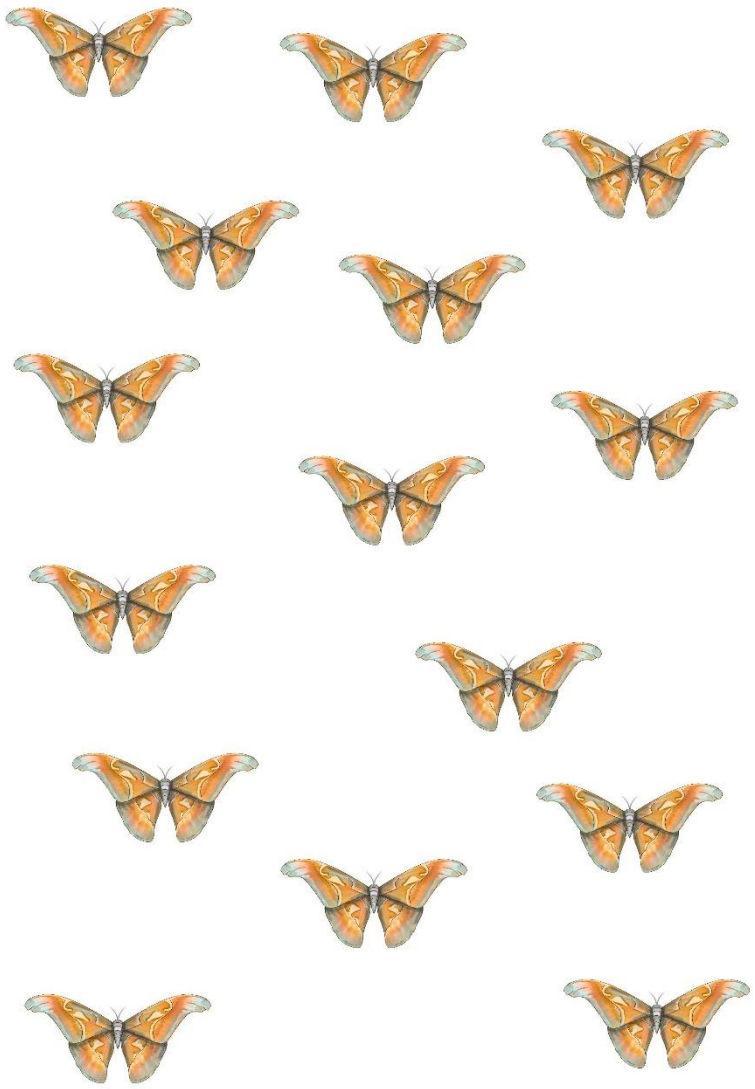

Combien ?

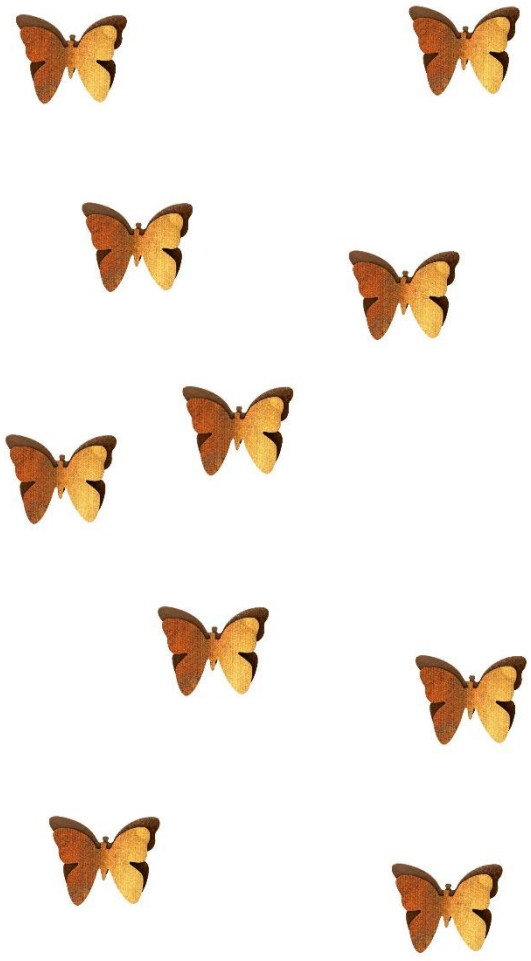

Combien ?

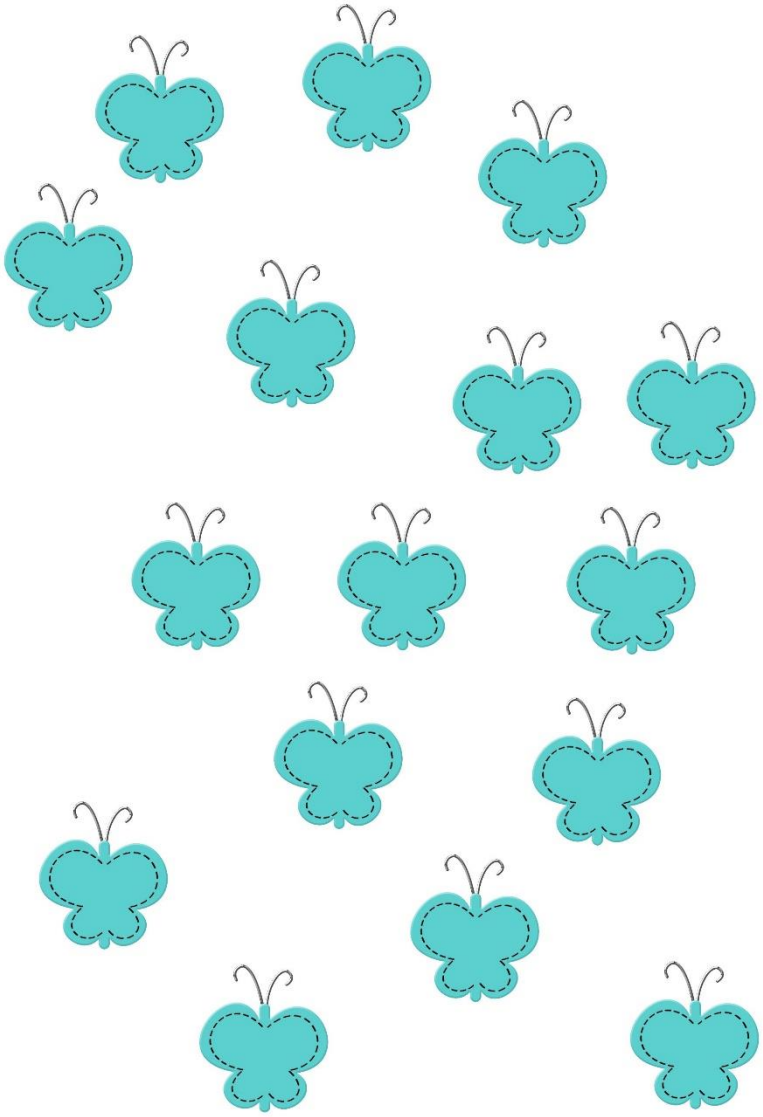

Combien ?

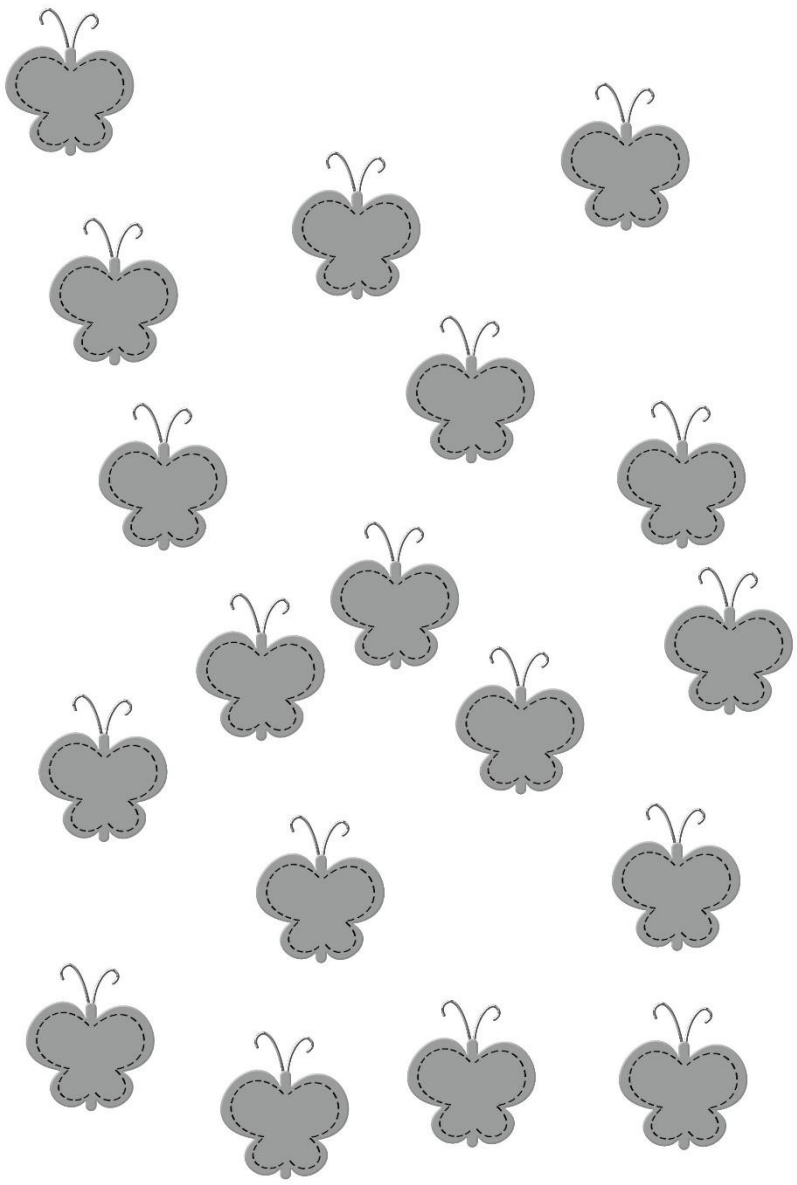

Combien ?

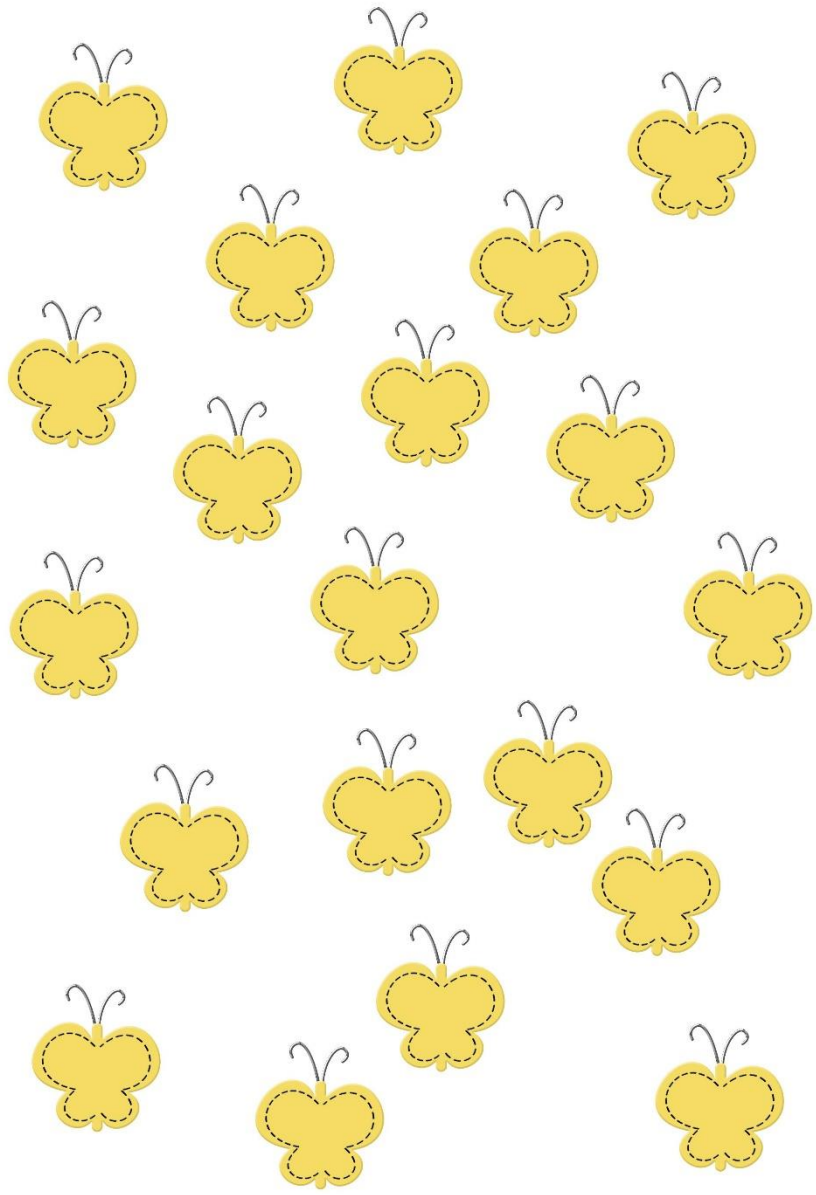

Combien ?

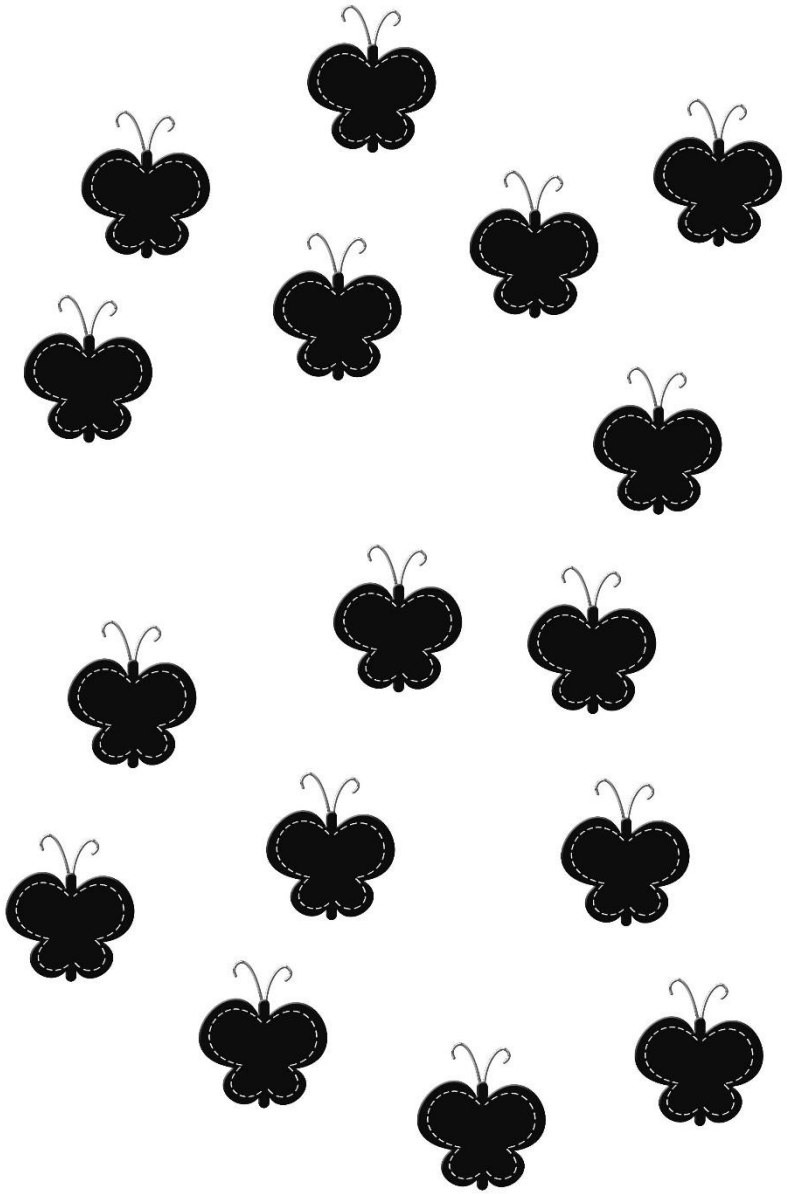

Combien ?

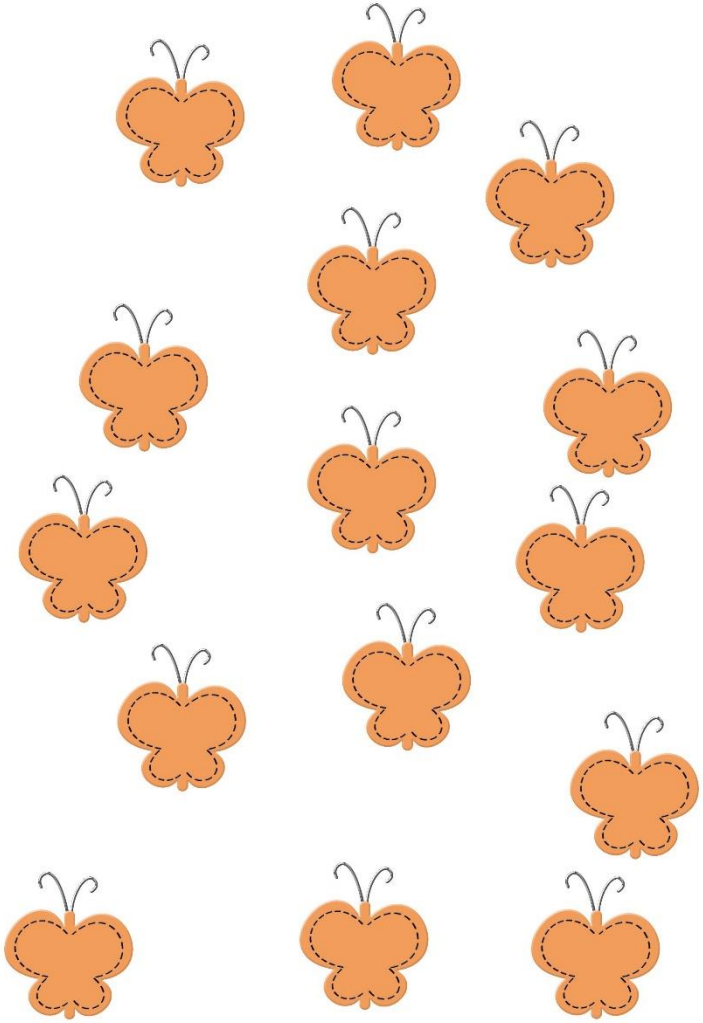

Combien ?

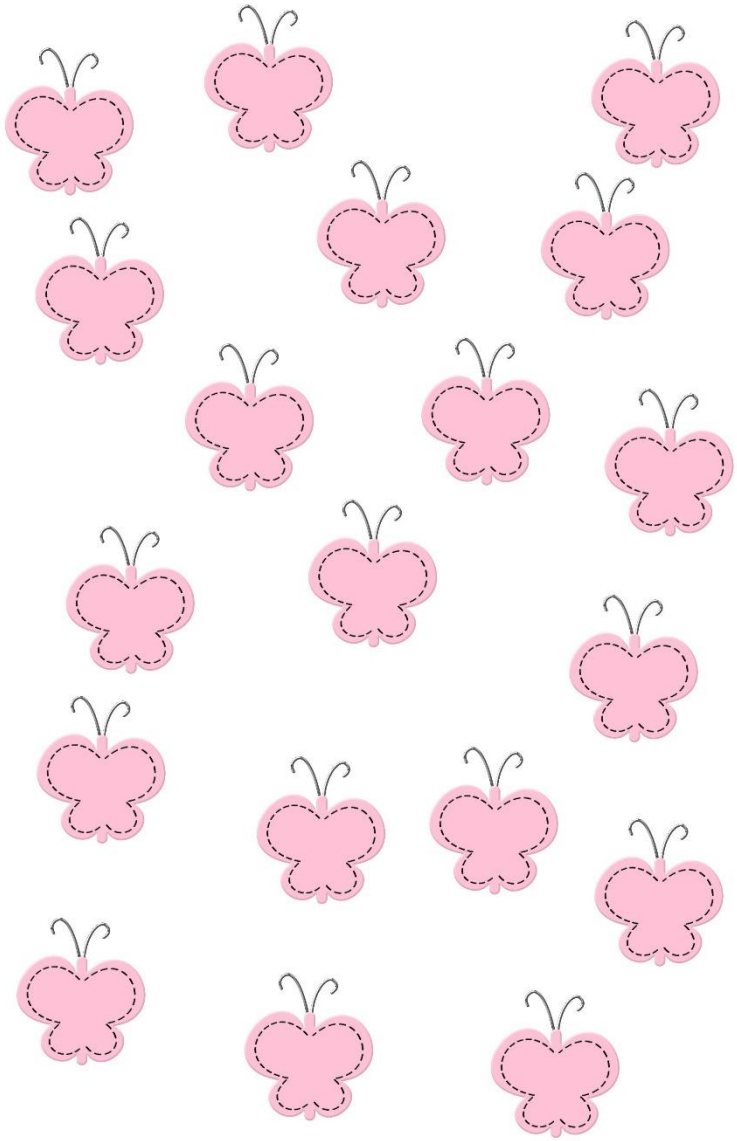

Combien ?

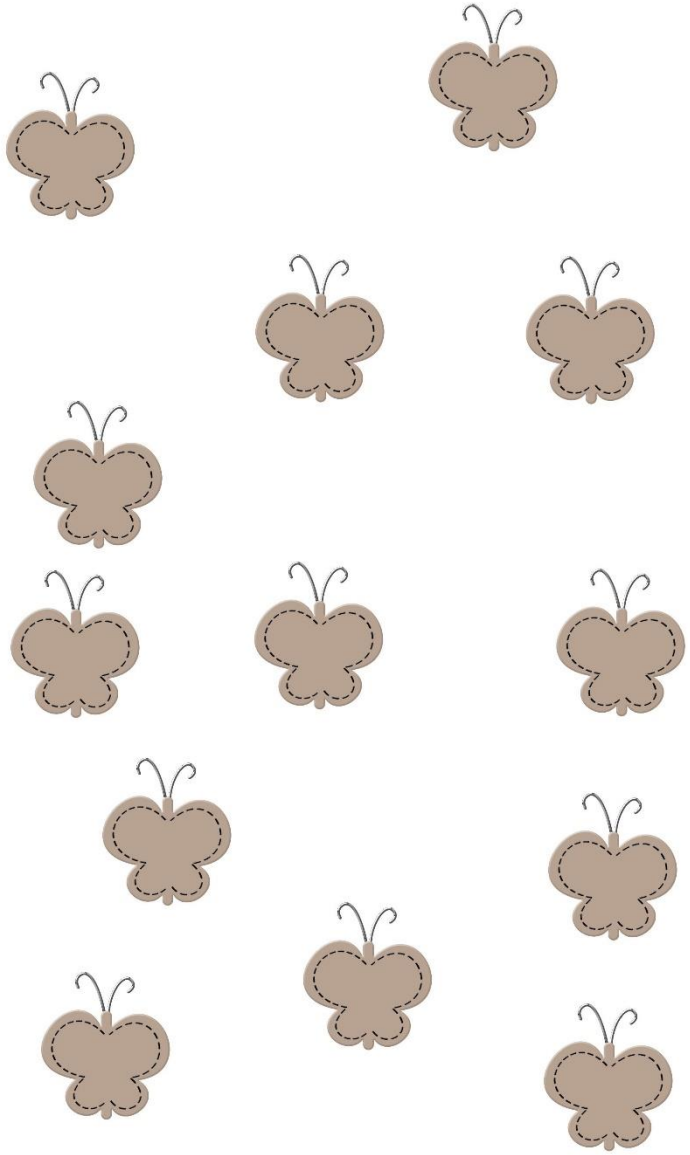

Combien ?

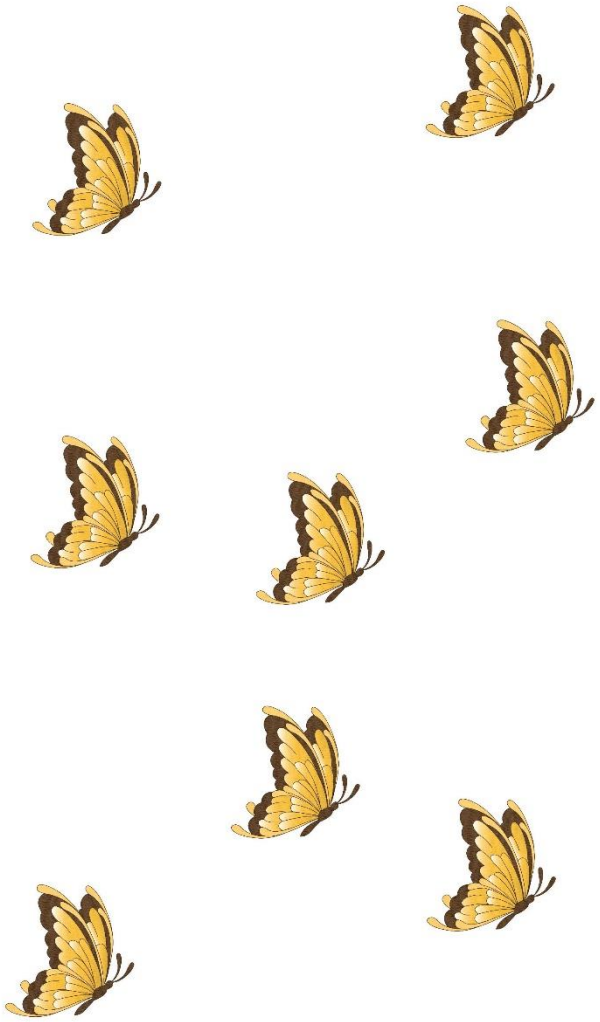

Combien ?

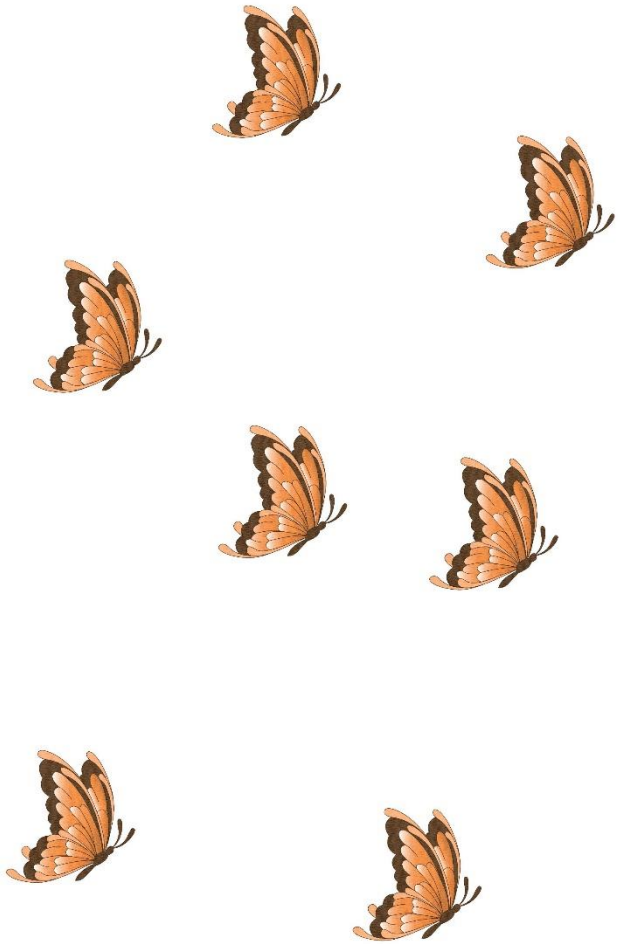

Combien ?

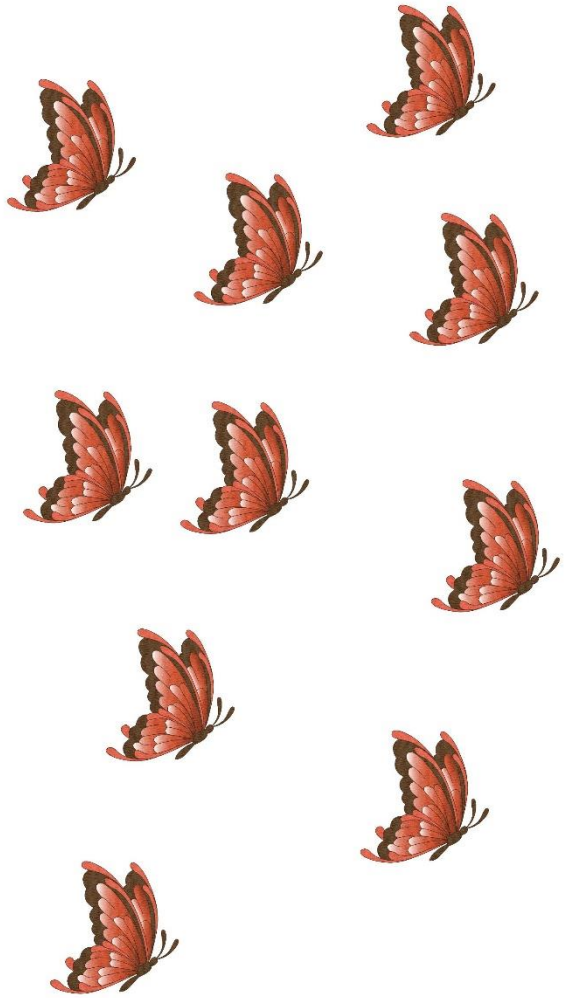

Combien ?

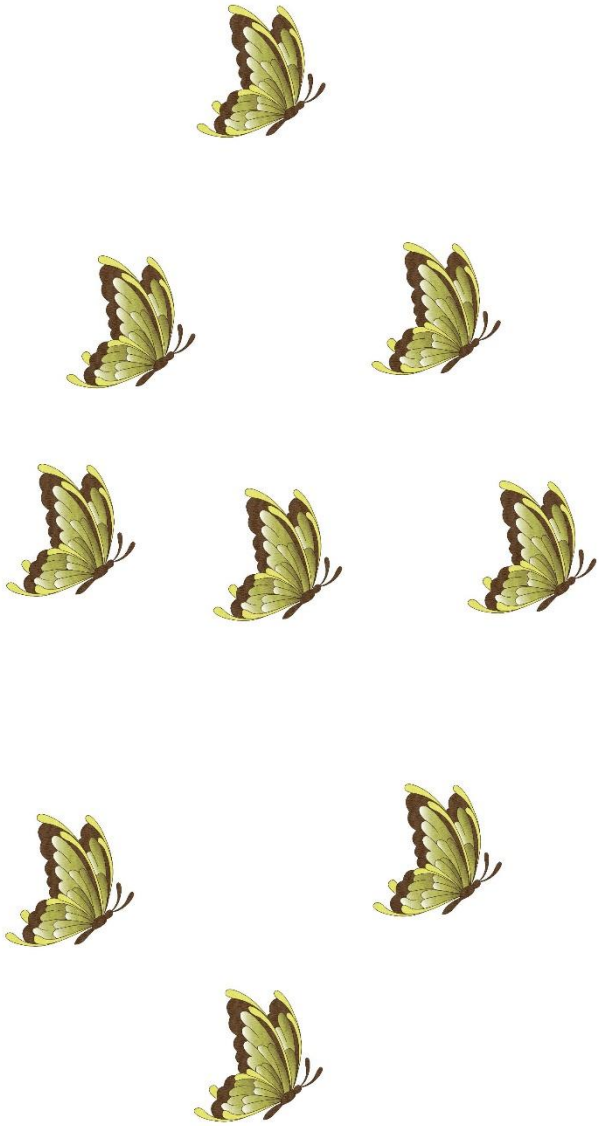

Combien ?

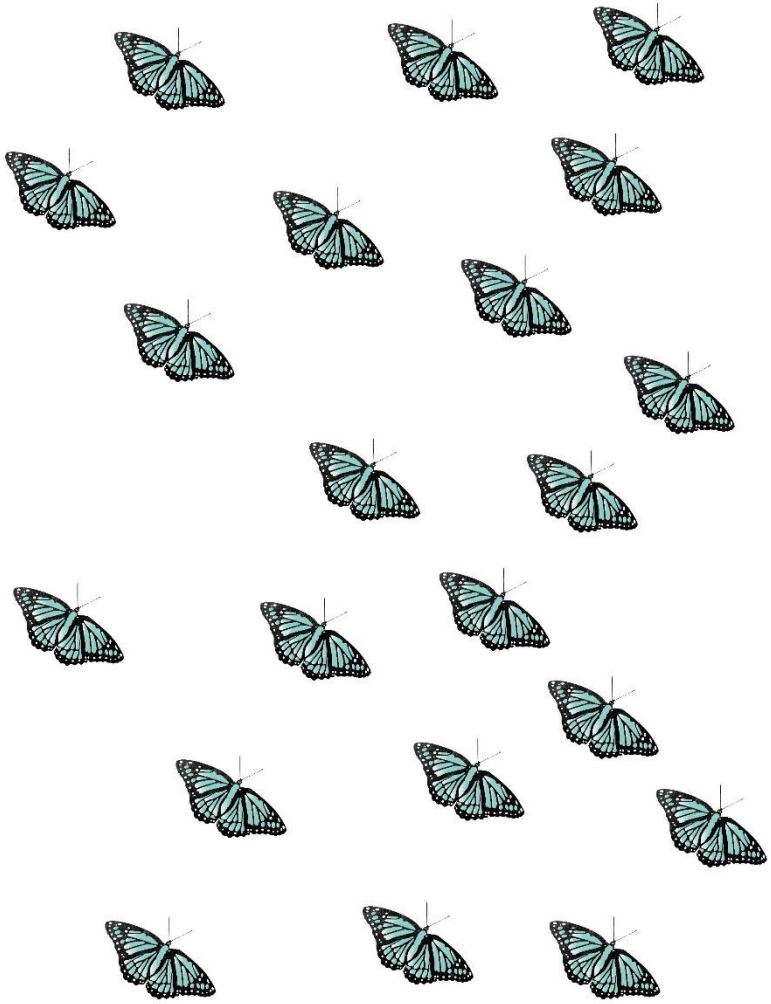

Combien ?

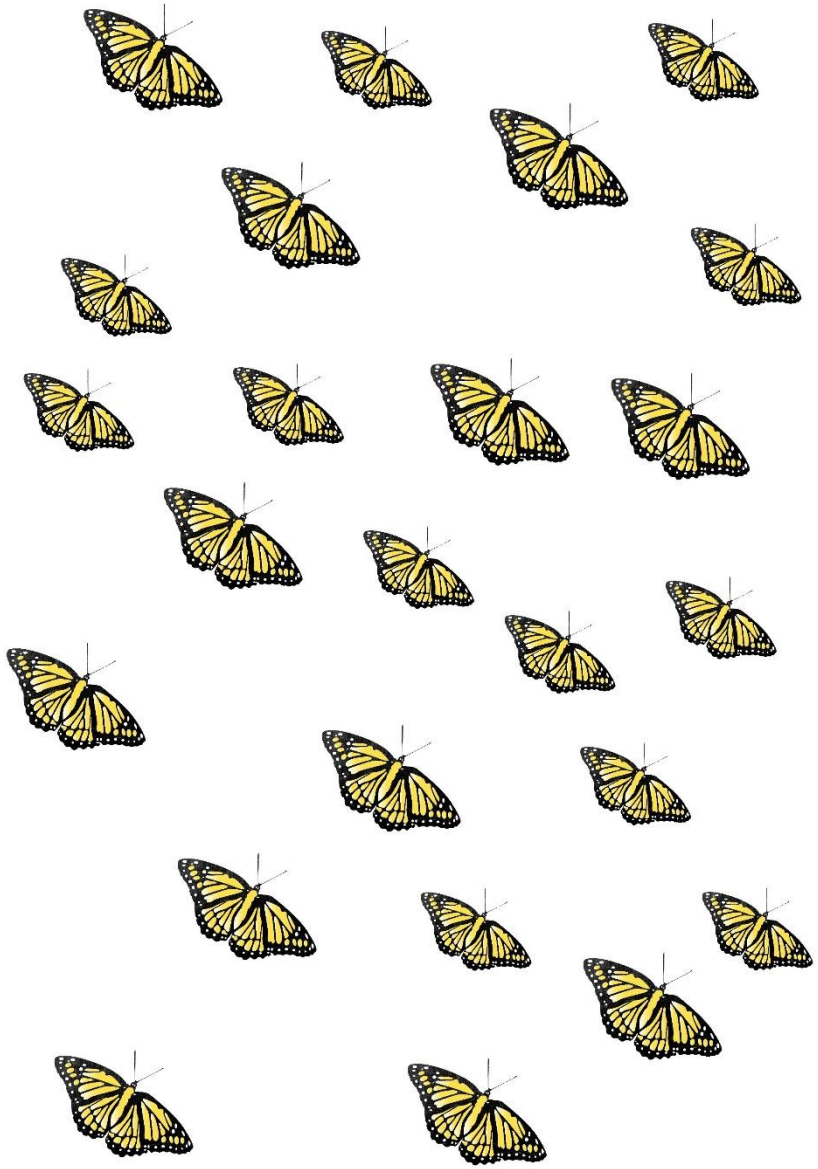

Combien ?

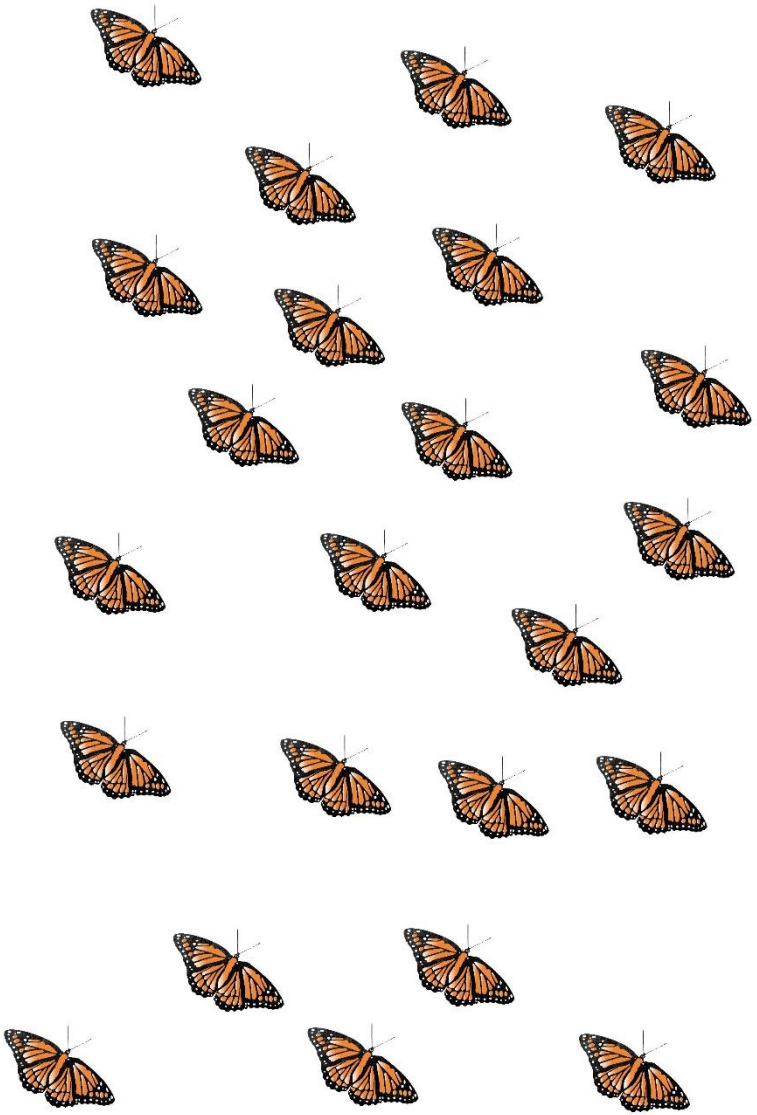

Combien ?

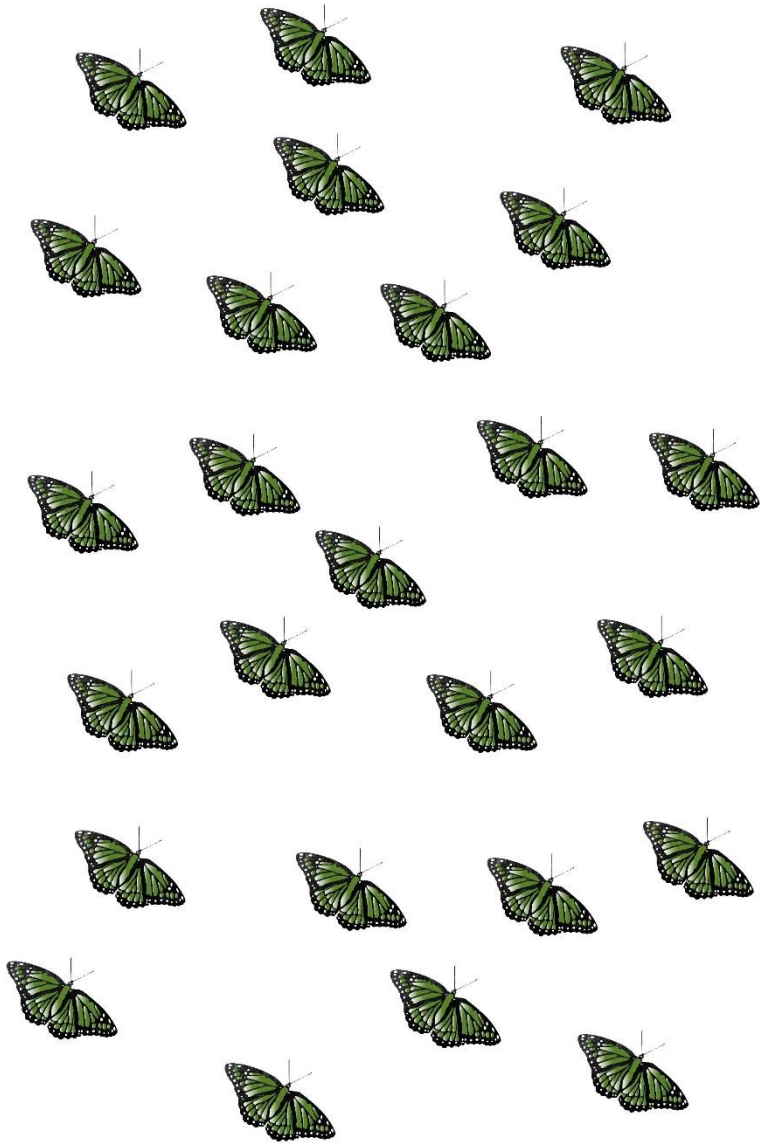

Je m’appelle _____.

Nous sommes le ___ / ___ / _____

Je prends une fiche « combien ? ».
Je compte les dessins et j’écris ma réponse.

Je compte les dessins.	Ma réponse	Correction.
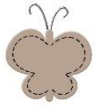		
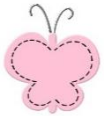		
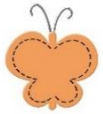		
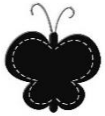		
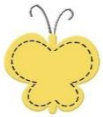		
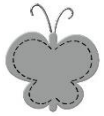		
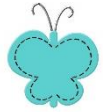		

Je m’appelle _____.

Nous sommes le ___ / ___ / _____

Je prends une fiche « combien ? ».
Je compte les dessins et j’écris ma réponse.

Je compte les dessins.	Ma réponse	Correction.
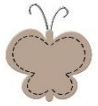		
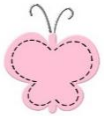		
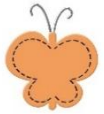		
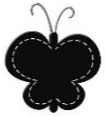		
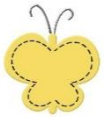		
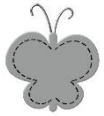		
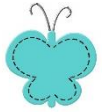		

Je m’appelle _____.

Nous sommes le ___ / ___ / _____

Je prends une fiche « combien ? ».
Je compte les dessins et j’écris ma réponse.

Je compte les dessins.	Ma réponse	Correction.
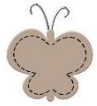		
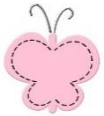		
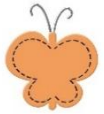		
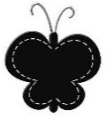		
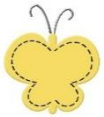		
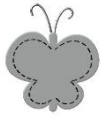		
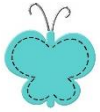		

Je m’appelle _____.

Nous sommes le ___ / ___ / _____

Je prends une fiche « combien ? ».
Je compte les dessins et j’écris ma réponse.

Je compte les dessins.	Ma réponse	Correction.
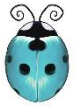		
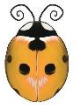		
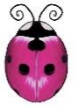		
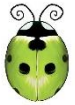		
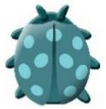		
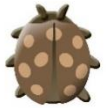		
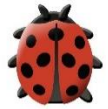		

Je m’appelle _____.

Nous sommes le ___ / ___ / _____

Je prends une fiche « combien ? ».
Je compte les dessins et j’écris ma réponse.

Je compte les dessins.	Ma réponse	Correction.
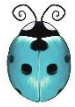		
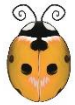		
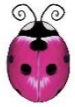		
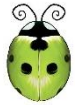		
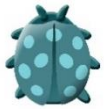		
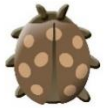		
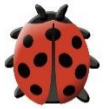		

Je m’appelle _____.

Nous sommes le ___ / ___ / _____

Je prends une fiche « combien ? ».
Je compte les dessins et j’écris ma réponse.

Je compte les dessins.	Ma réponse	Correction.
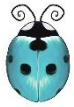		
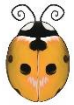		
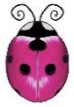		
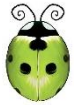		
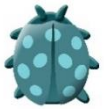		
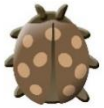		
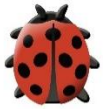		

Je m’appelle _____.

Nous sommes le ___ / ___ / _____

Je prends une fiche « combien ? ».
Je compte les dessins et j’écris ma réponse.

Je compte les dessins.	Ma réponse	Correction.
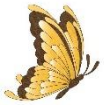		
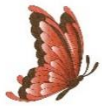		
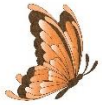		
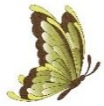		

Je m’appelle _____.

Nous sommes le ___ / ___ / _____

Je prends une fiche « combien ? ».
Je compte les dessins et j’écris ma réponse.

Je compte les dessins.	Ma réponse	Correction.
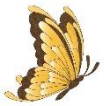		
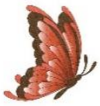		
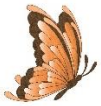		
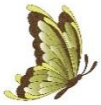		

Je m’appelle _____.

Nous sommes le ___ / ___ / _____

Je prends une fiche « combien ? ».
Je compte les dessins et j’écris ma réponse.

Je compte les dessins.	Ma réponse	Correction.
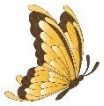		
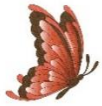		
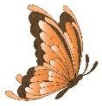		
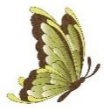		

Je m’appelle _____.

Nous sommes le ___ / ___ / _____

Je prends une fiche « combien ? ».
Je compte les dessins et j’écris ma réponse.

Je compte les dessins.	Ma réponse	Correction.
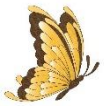		
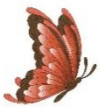		
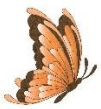		
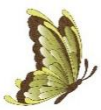		

Je m’appelle _____.

Nous sommes le ___ / ___ / _____

Je prends une fiche « combien ? ».
Je compte les dessins et j’écris ma réponse.

Je compte les dessins.	Ma réponse	Correction.
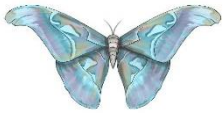		
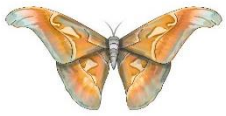		
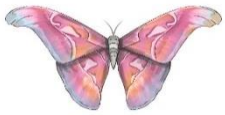		
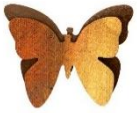		

Je m’appelle _____.

Nous sommes le ___ / ___ / _____

Je prends une fiche « combien ? ».
Je compte les dessins et j’écris ma réponse.

Je compte les dessins.	Ma réponse	Correction.
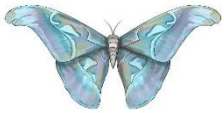		
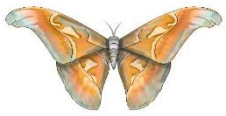		
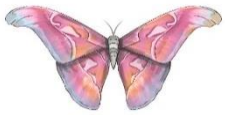		
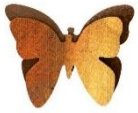		

Je m’appelle _____.

Nous sommes le ___ / ___ / _____

Je prends une fiche « combien ? ».
Je compte les dessins et j’écris ma réponse.

Je compte les dessins.	Ma réponse	Correction.
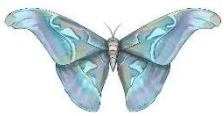		
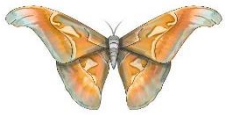		
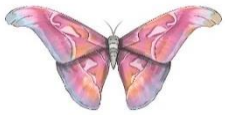		
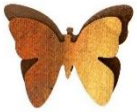		

Je m’appelle _____.

Nous sommes le ___ / ___ / _____

Je prends une fiche « combien ? ».
Je compte les dessins et j’écris ma réponse.

Je compte les dessins.	Ma réponse	Correction.
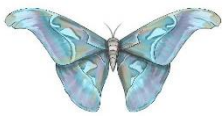		
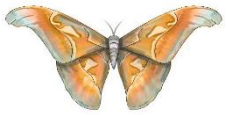		
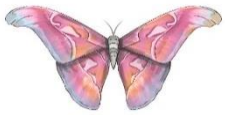		
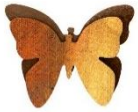		

Je m’appelle _____.

Nous sommes le ___ / ___ / _____

Je prends une fiche « combien ? ».
Je compte les dessins et j’écris ma réponse.

Je compte les dessins.	Ma réponse	Correction.
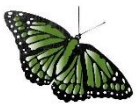		
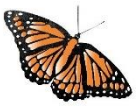		
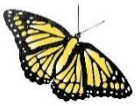		
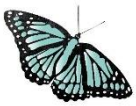		

Je m’appelle _____.

Nous sommes le ___ / ___ / _____

Je prends une fiche « combien ? ».
Je compte les dessins et j’écris ma réponse.

Je compte les dessins.	Ma réponse	Correction.
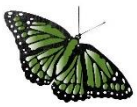		
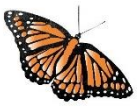		
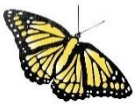		
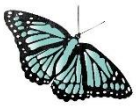		

Je m’appelle _____.

Nous sommes le ___ / ___ / _____

Je prends une fiche « combien ? ».
Je compte les dessins et j’écris ma réponse.

Je compte les dessins.	Ma réponse	Correction.
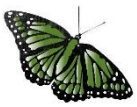		
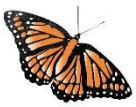		
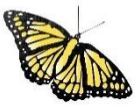		
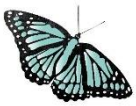		

Je m’appelle _____.

Nous sommes le ___ / ___ / _____

Je prends une fiche « combien ? ».
Je compte les dessins et j’écris ma réponse.

Je compte les dessins.	Ma réponse	Correction.
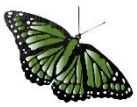		
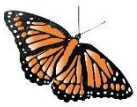		
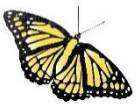		
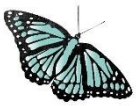		

Je compte les dessins.	Correction.	Je compte les dessins.	Correction.
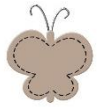	13	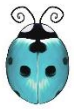	13
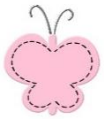	19	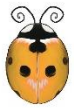	15
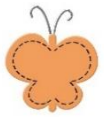	15	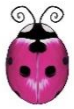	14
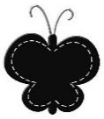	16	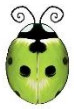	11
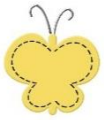	20	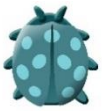	19
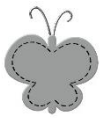	18	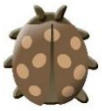	18
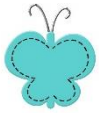	16	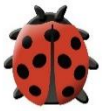	11

Je compte les dessins.	Correction.	Je compte les dessins.	Correction.	Je compte les dessins.	Correction.
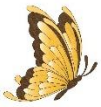	8	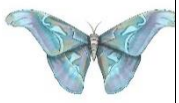	13	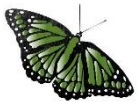	25
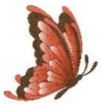	10	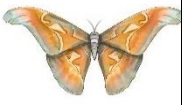	15	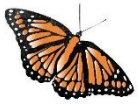	23
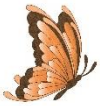	7	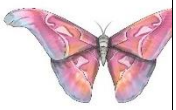	16	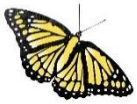	24
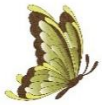	9	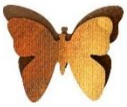	10	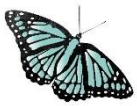	21

élève	13	19	15	16	20	18	16	8	10	7	9		25	23
élève	13	15	14	11	19	18	11	13	15	16	10		24	21