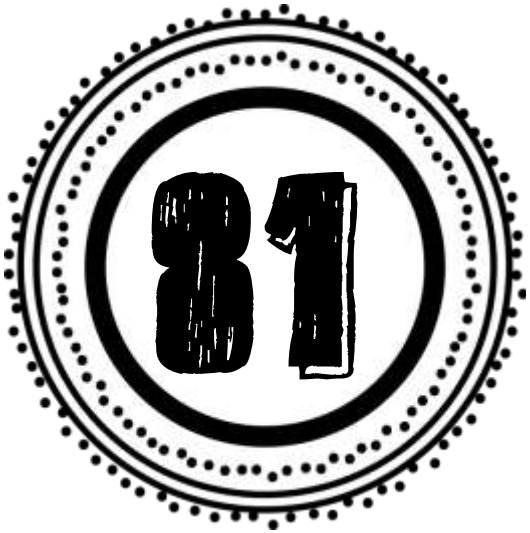

Aujourd'hui, Chou a construit une pyramide avec 81 morceaux de sucres.

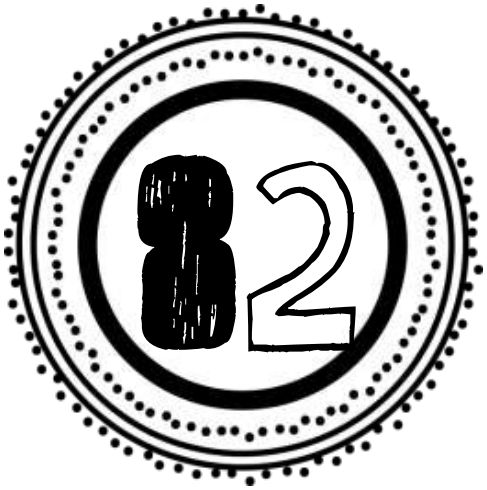

A ton tour: dessine les 81 morceaux de sucre.

Chou a quatre-vingt-deux euros dans sa tirelire.

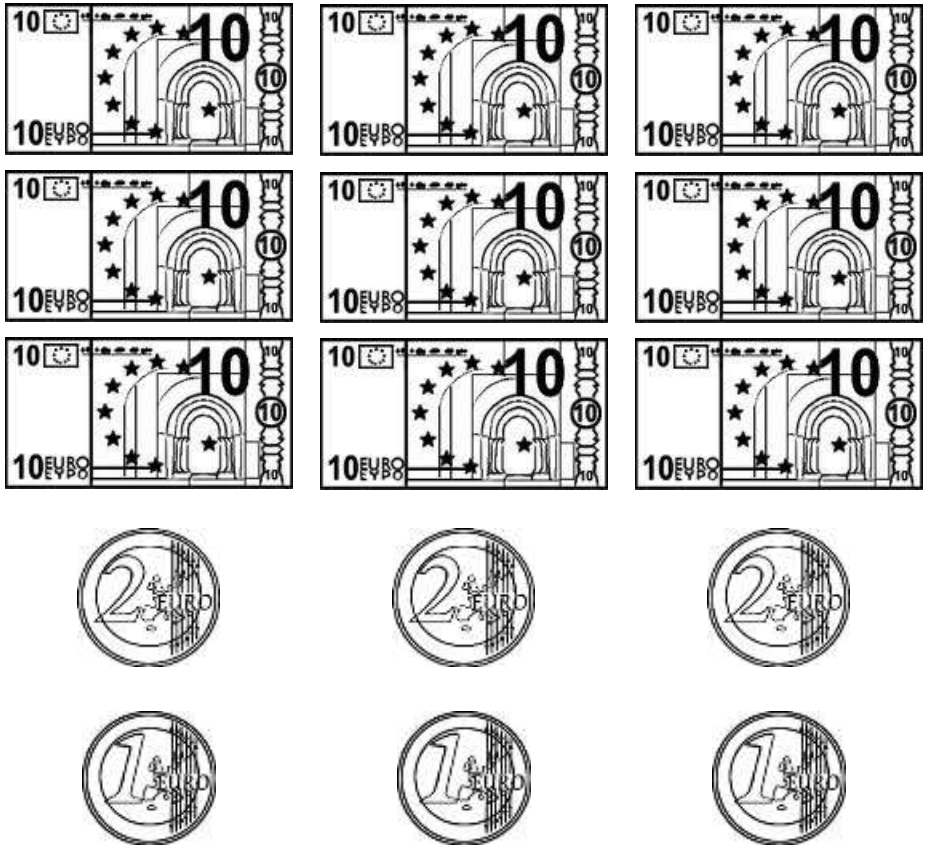

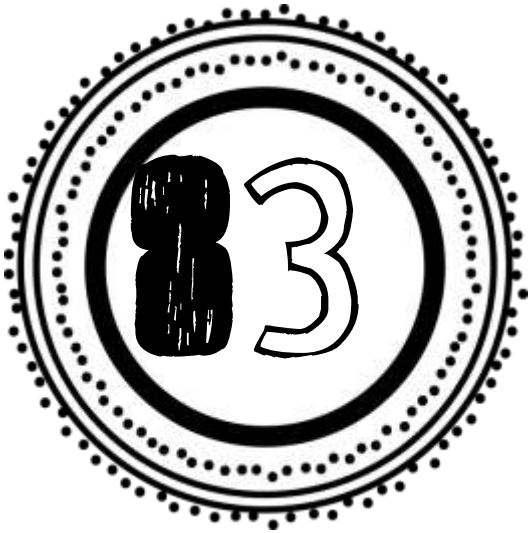

A ton tour: colorie 82 euros

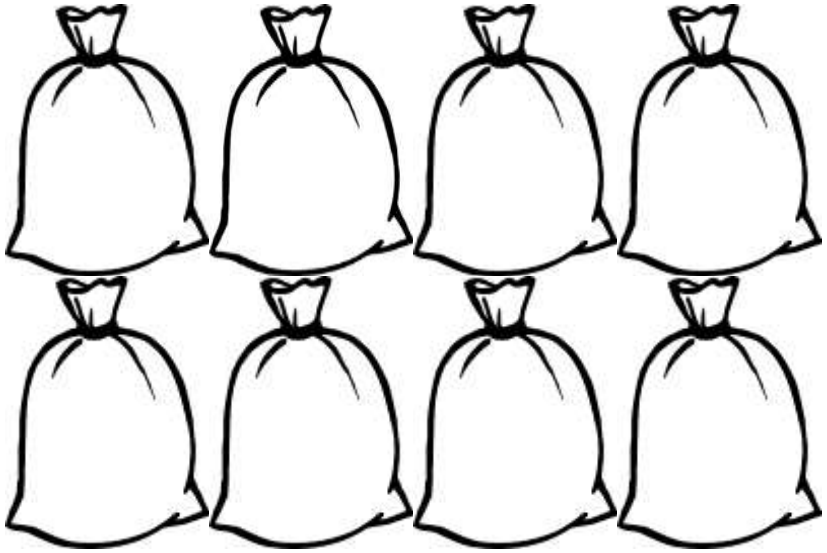

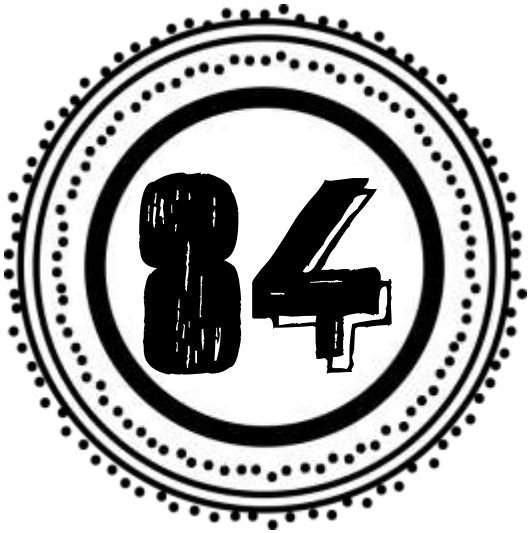

Chou a quatre-vingt-trois billes.

Dans chaque sac, il y a 10 billes.

A ton tour: dessine les 83 billes.

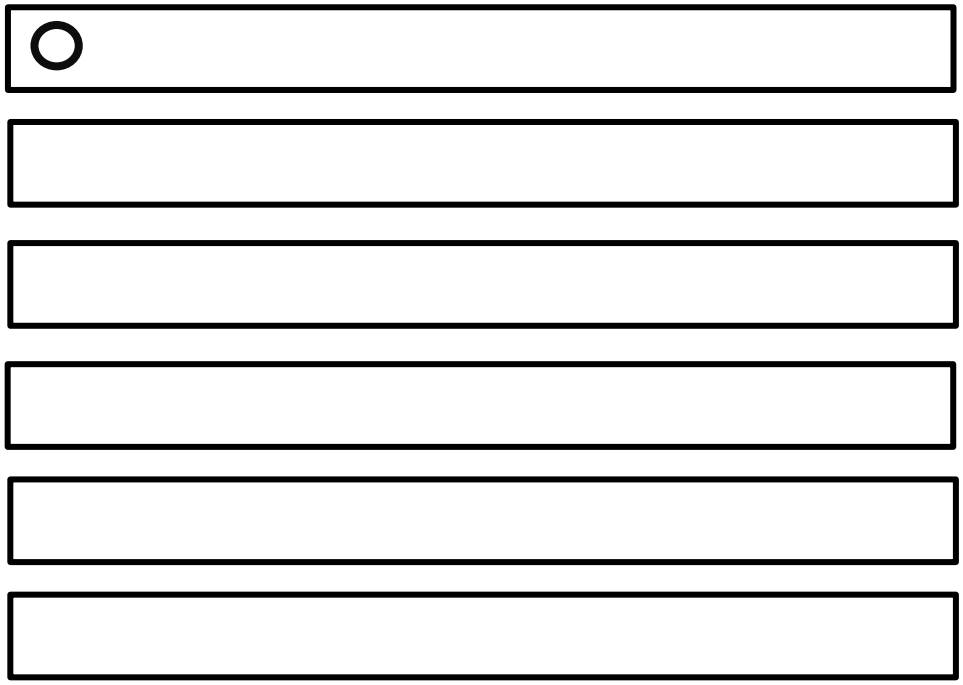

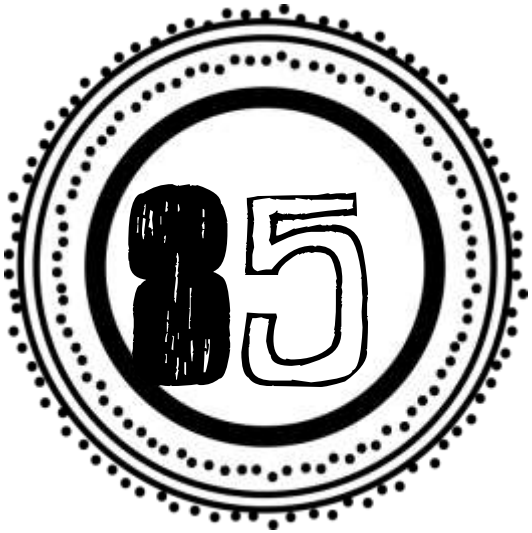

Aujourd'hui, Chou a préparé sept douzaines de petits gâteaux avec sa grand-mère.

A ton tour: dessine les 7 douzaines de gâteaux.

Il y a …….. gâteaux.

http://dixmois.eklablog.com

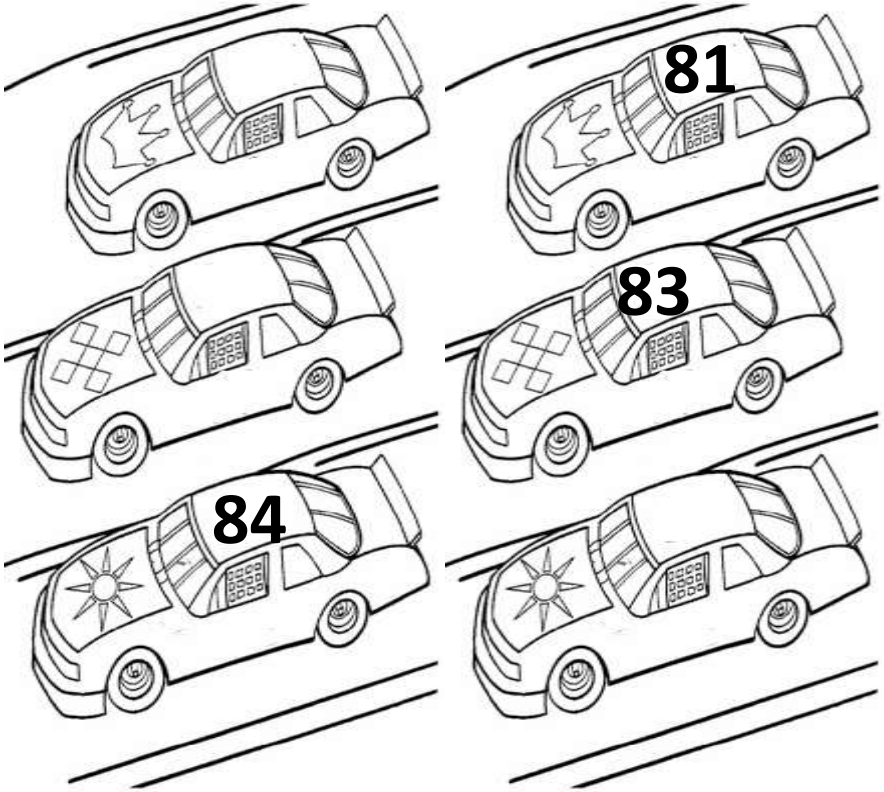

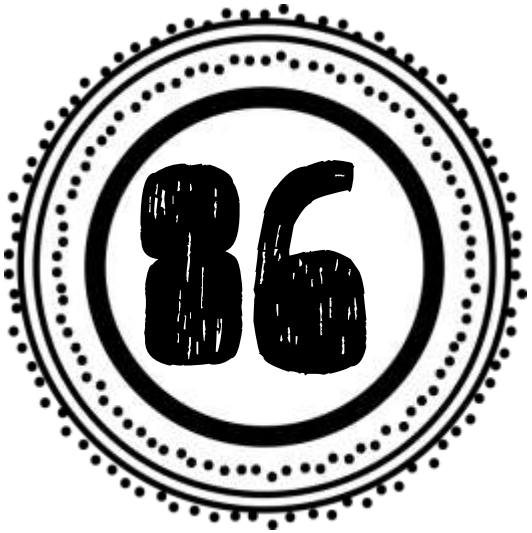

Chou va voir une course de voitures. Avant l'épreuve, les voitures défilent dans l'ordre.

A ton tour: écris le numéro correspondant à chaque voiture.

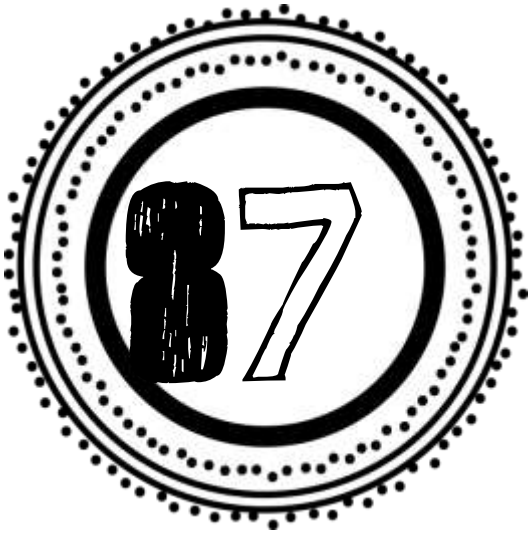

Aujourd'hui, Chou a compté de10 en 10 de à 6 à 86.

A ton tour: complète la bande numérique.

6	16			

	66			

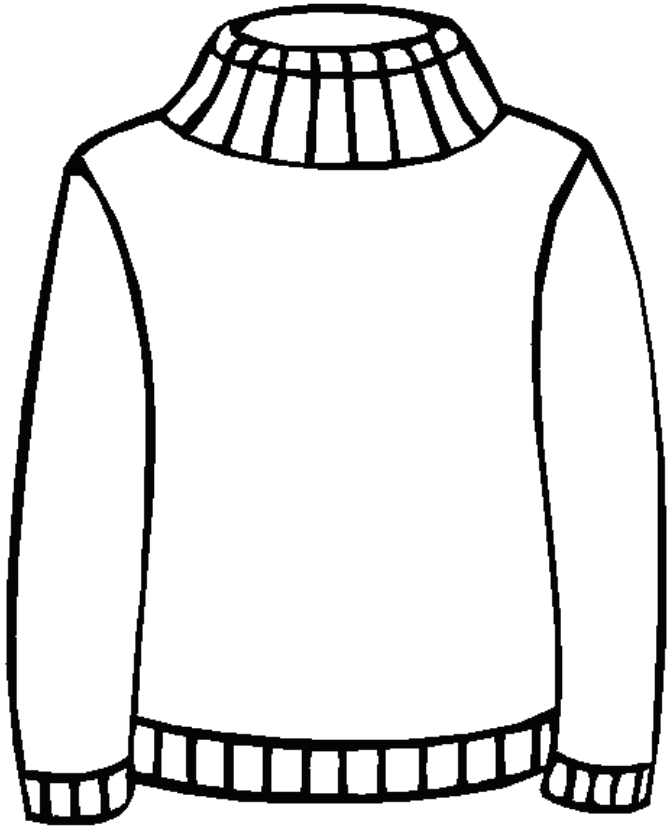

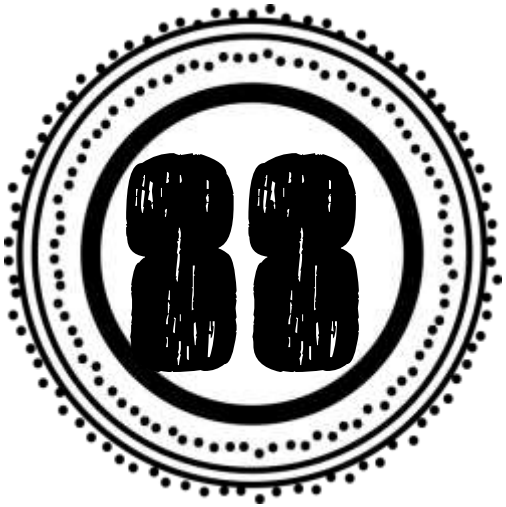

Chou a compté 87 points sur son pull.

A ton tour: dessine les 87 points.

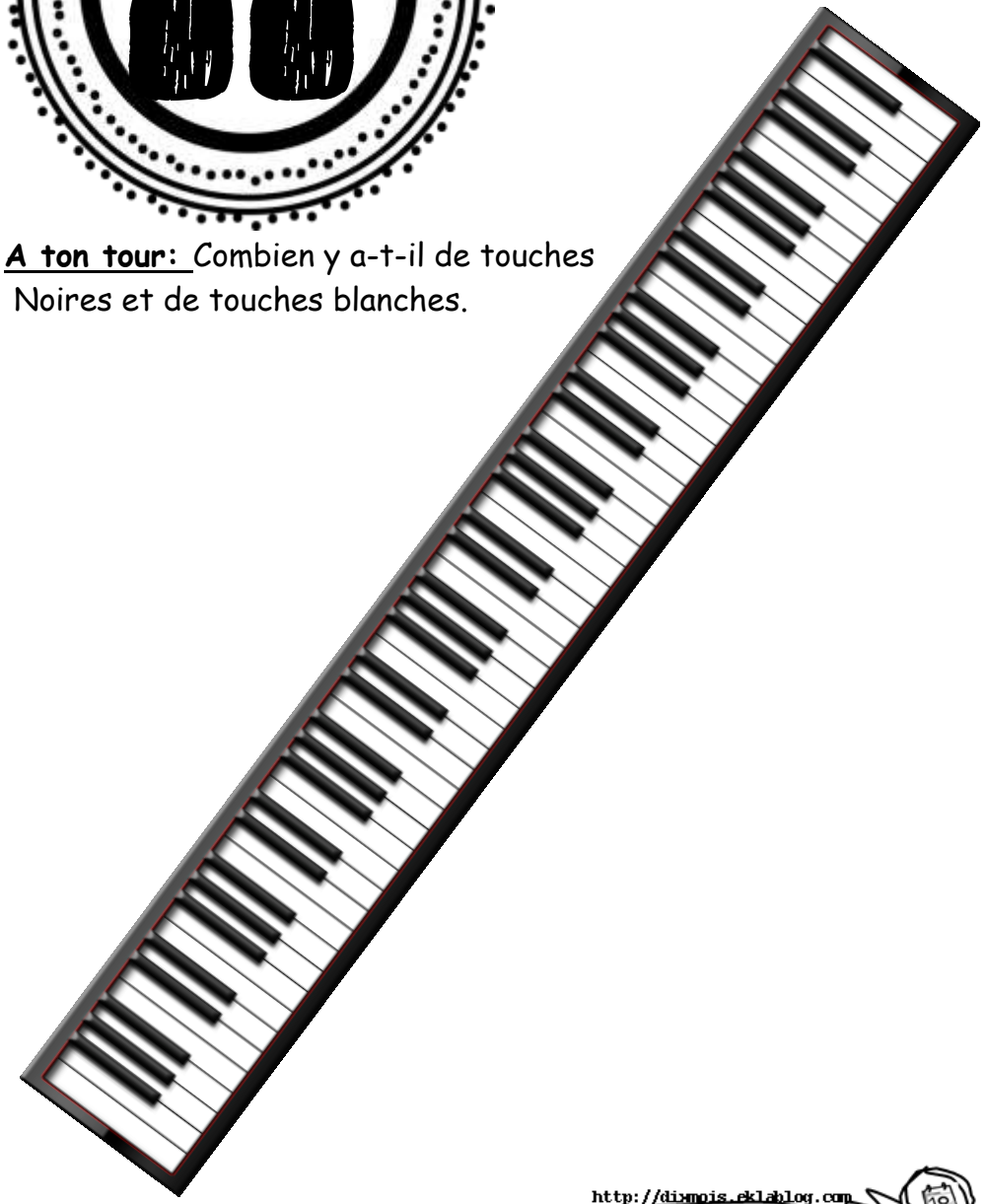

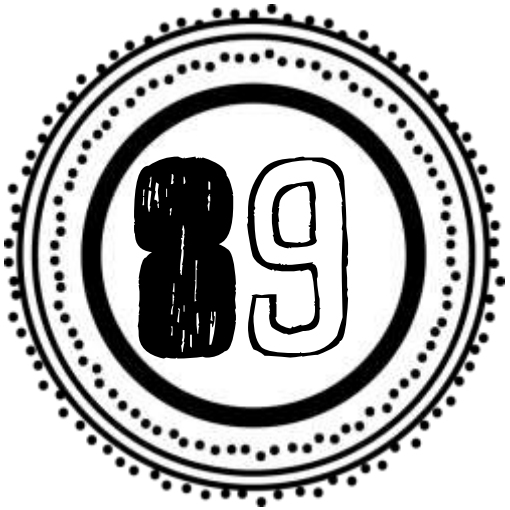

Chou joue du piano. Sur le piano, il a quatre-vingt-huit touches.

A ton tour: Combien y a-t-il de touches Noires et de touches blanches.

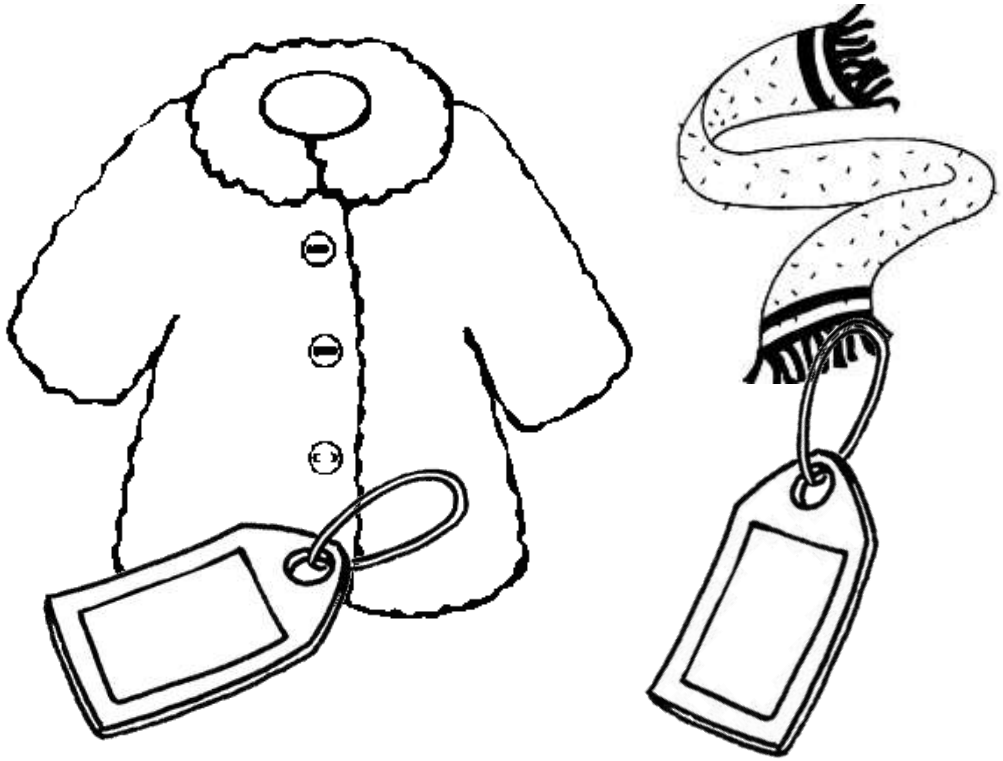

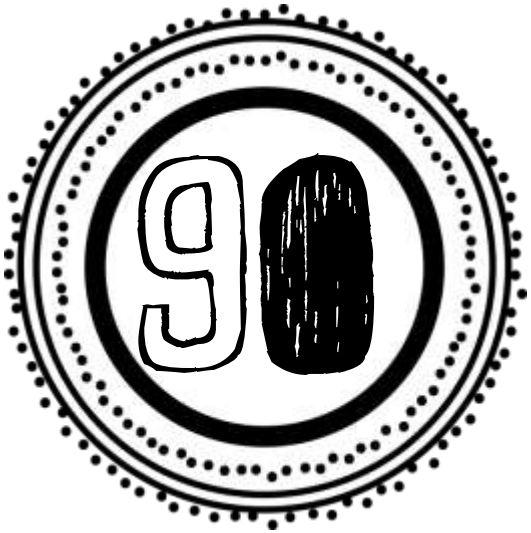

Chou a acheté un manteau à 80 euros et une écharpe.

Elle a dépensé 89 euros.

A ton tour: complète les étiquettes.

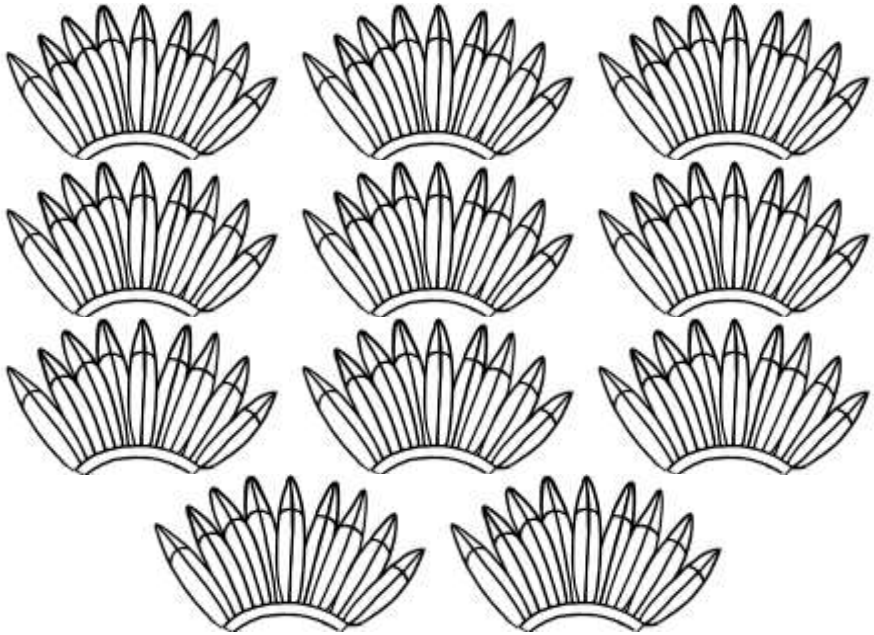

Les élèves de la classe ont fabriqué des coiffes indiennes. Ils ont utilisé 90 plumes.

A ton tour: colorie 90 plumes.

Avec 90 plumes, les élèves ont fabriqué

……..coiffes indiennes.