CLIS

Mesures de longueurs – Découverte mm

___/___/___

3 mathématiques

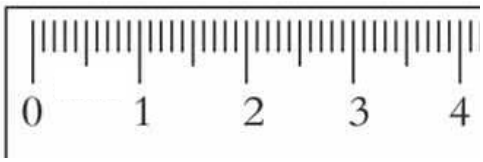

Compétence : mesurer un segment
Consigne : Colorie chaque cm d'une couleur différente.

Compétence : mesurer un segment
Consigne : Mesure les segments suivants.

A = ... cm

B = ...cm

A

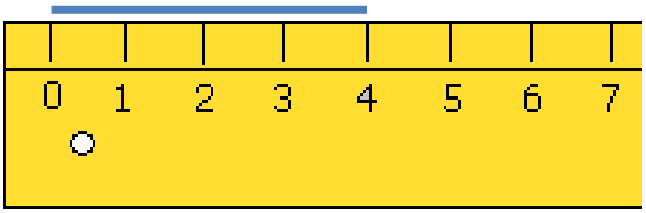

B

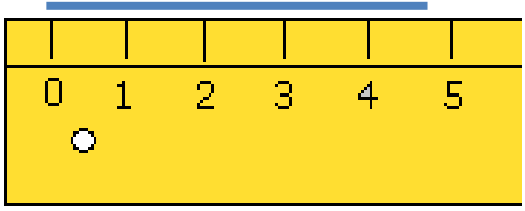

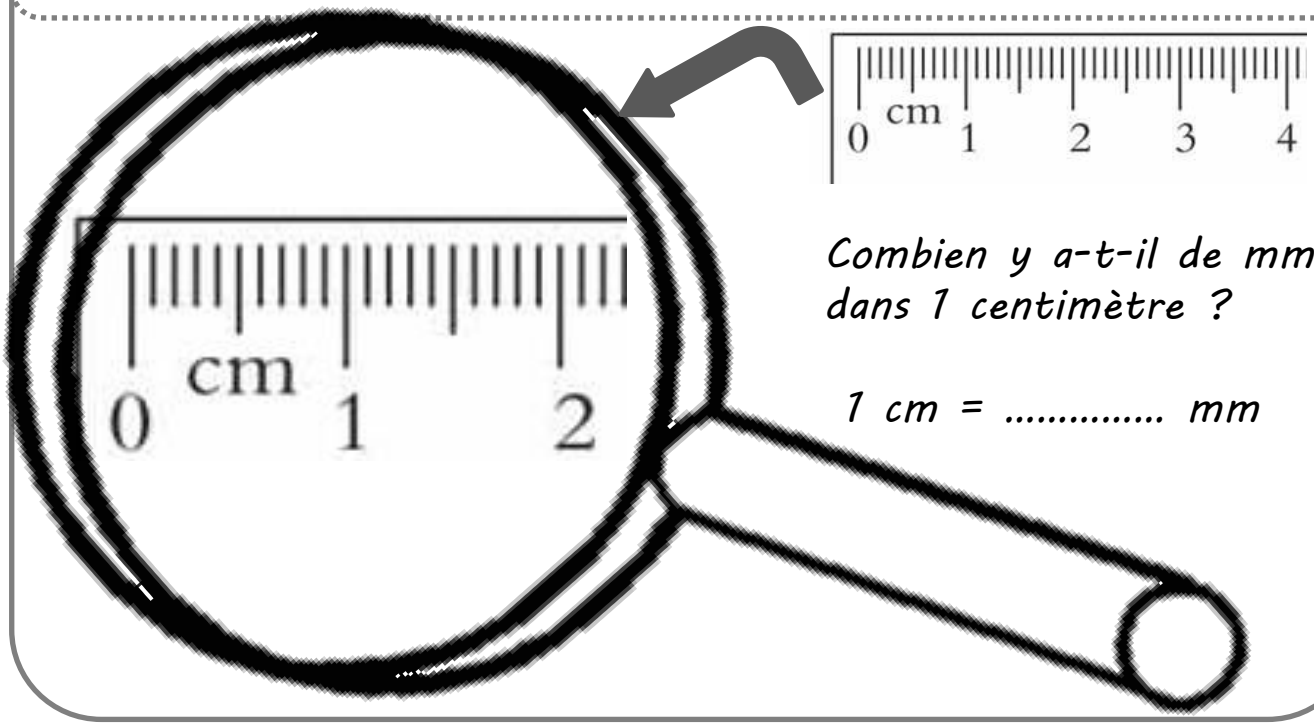

Compétence : mesurer un segment
Consigne Colorie chaque millimètre d'une couleur différente. Utilise 2 couleurs en alternance.

Combien y a-t-il de mm dans 1 centimètre ?

1 cm = ... mm