Nom : _____ Prénom : _____ Date : _____

EVALUATION DE GEOMETRIE

→ *Compétences évaluées : - Savoir reconnaître un angle droit*
- Maîtriser l'utilisation de l'équerre
- Avoir acquis une méthode pour tracer des droites perpendiculaires

1 –

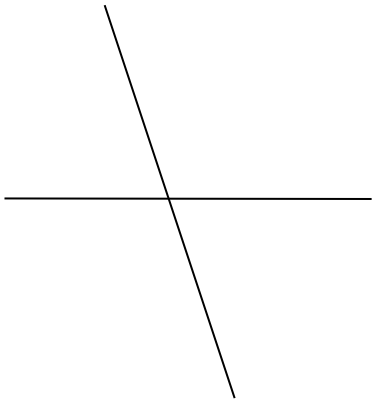

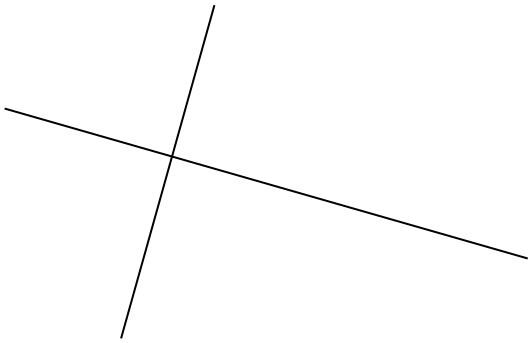

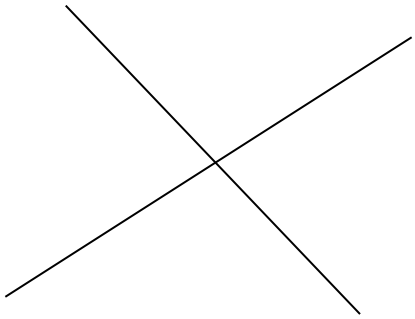

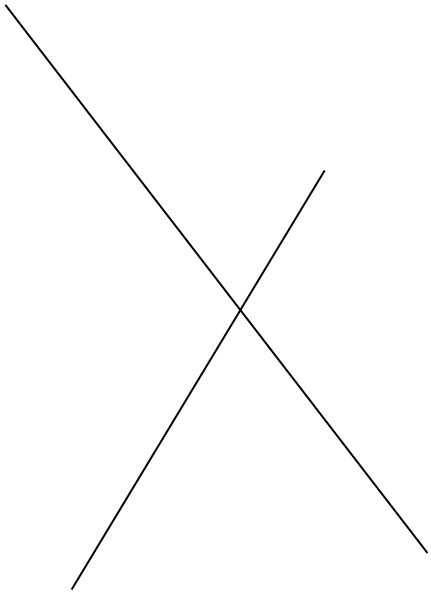

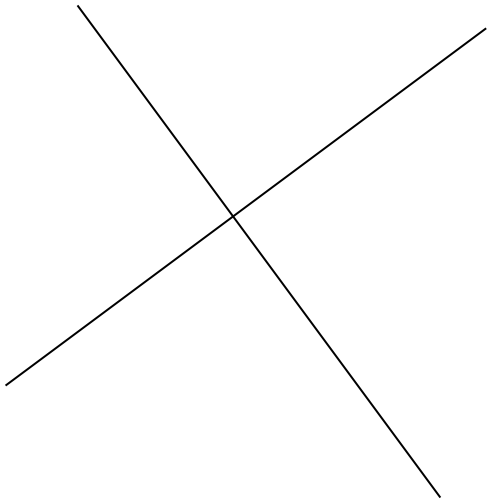

Utilise ton équerre pour trouver les angles droits et marque-les

2 –

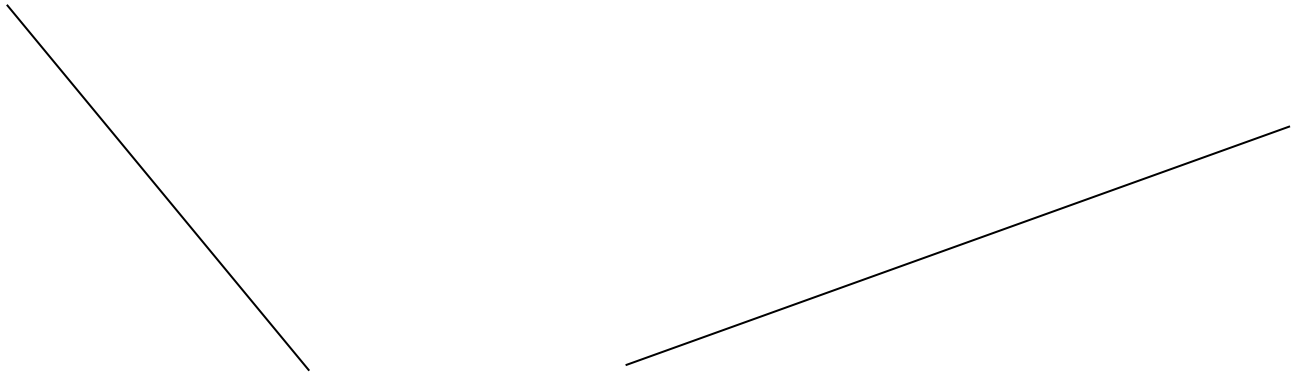

A l'aide d'une équerre, trace une droite perpendiculaire à la droite (a)

3 -

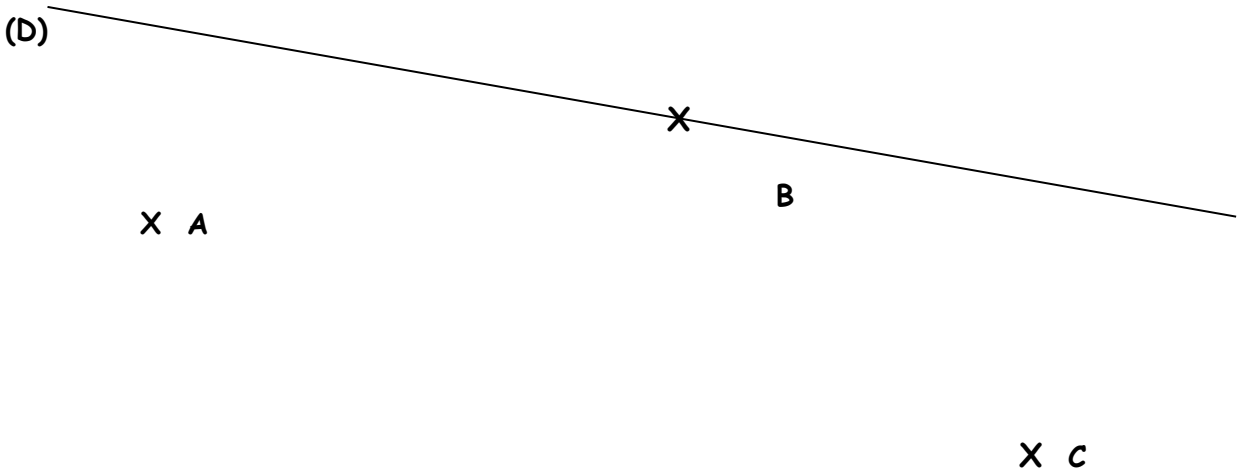

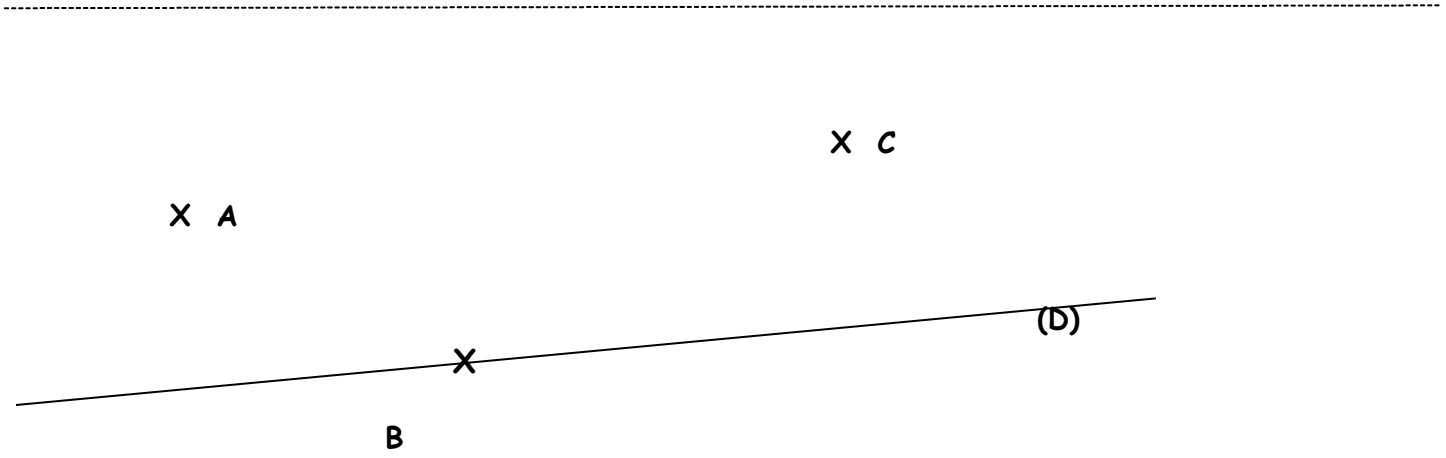

À l'aide d'une équerre, trace la droite perpendiculaire à la droite (D), passant par chaque point