Numération

Le nombre 80

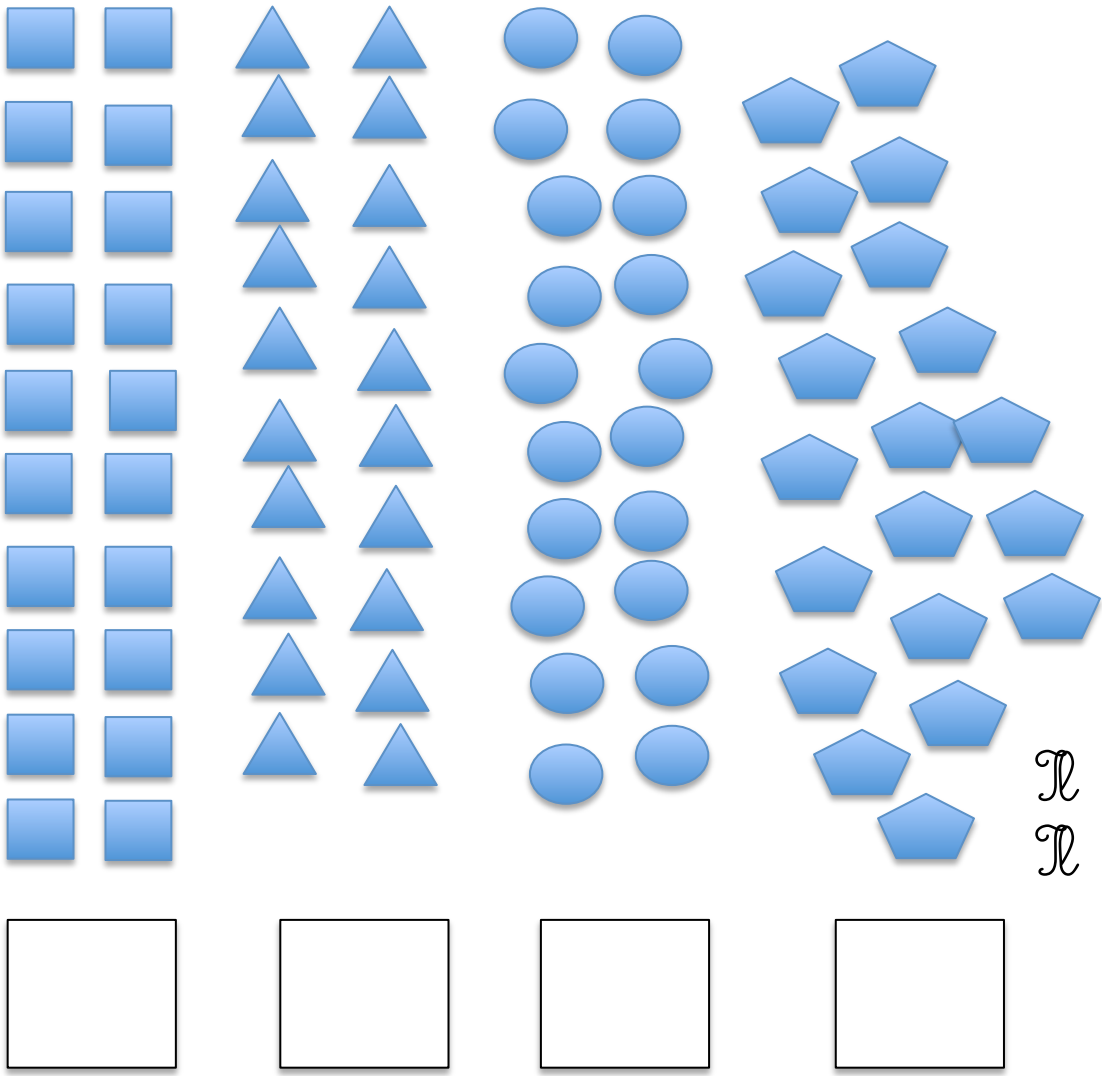

Combien y a-t-il de rectangles?

Combien y a-t-il de triangles?

Combien y a-t-il d'ovales?

Combien y a-t-il de polygones?

Combien y a-t-il de figures en tout?

Il y a ..... figures en tout.
Il y a 4 groupes de ..... figures.

quatre – vingt figures

Numération Les nombres de 80 à 89

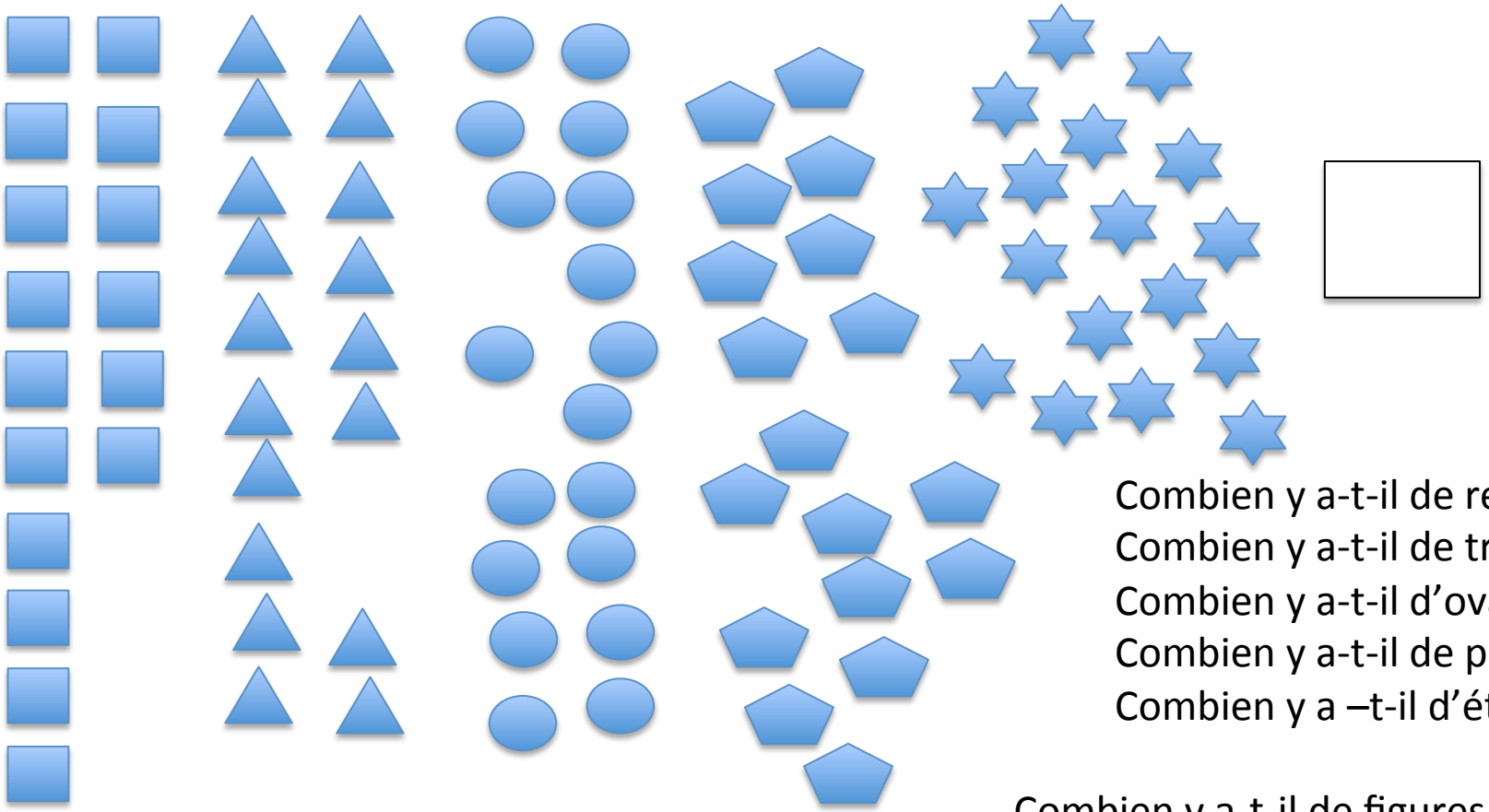

Combien y a-t-il de rectangles?
Combien y a-t-il de triangles?
Combien y a-t-il d'ovales?
Combien y a-t-il de polygones?
Combien y a –t-il d'étoiles?

Combien y a-t-il de figures en tout?

..... + ... + ... + ... + ... = ...

Il y a ..... figures en tout.