1 5

MATHEMATIQUES

Résolution de problèmes

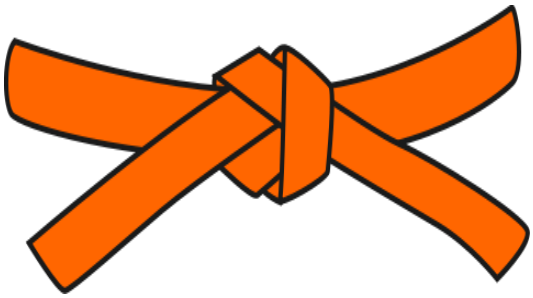

Niveau 4

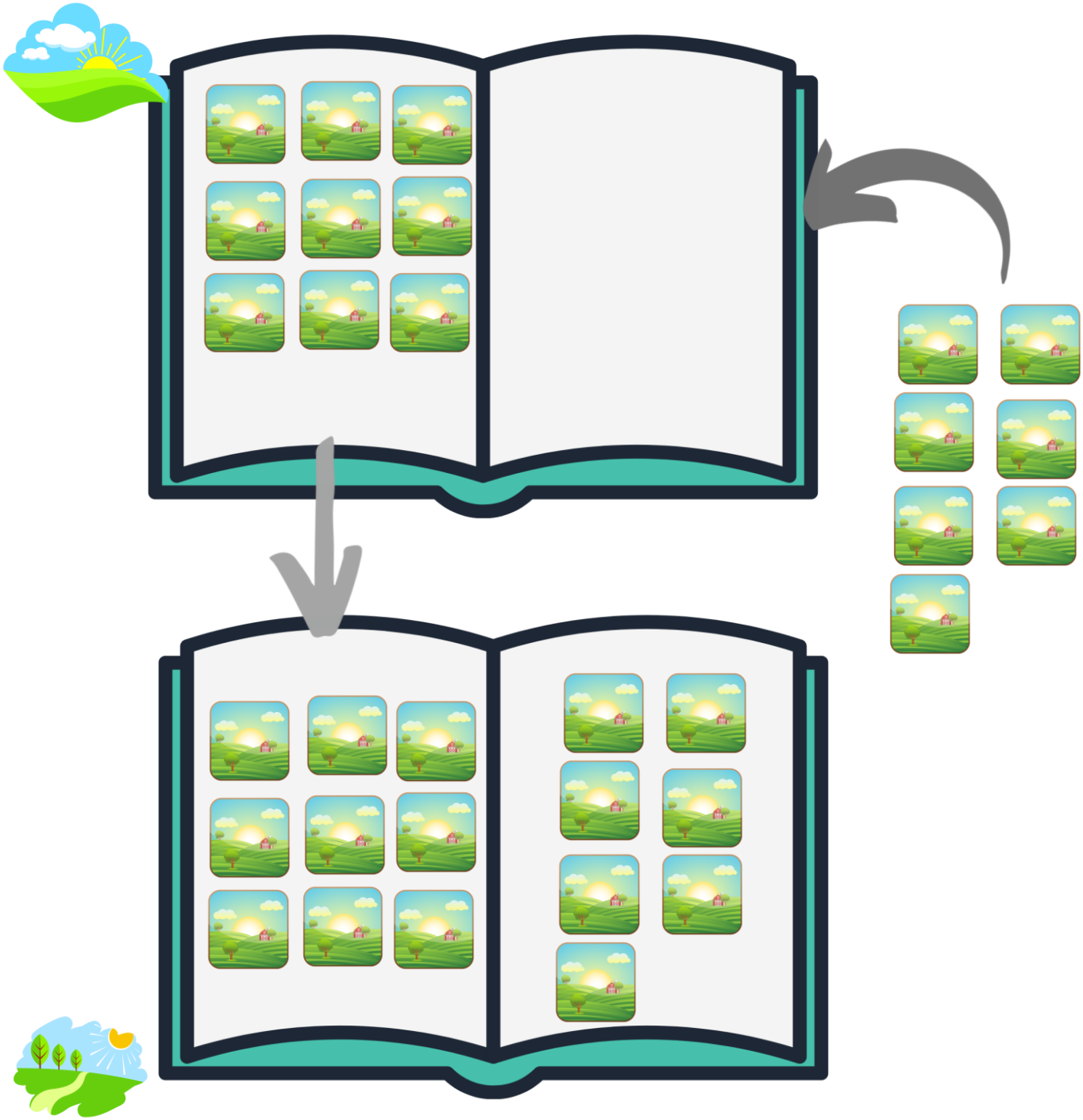

1

Dans mon album, j'avais 9 photos. J'en ai ajoutés 7.

Combien de photos ai-je maintenant?

Niveau 4

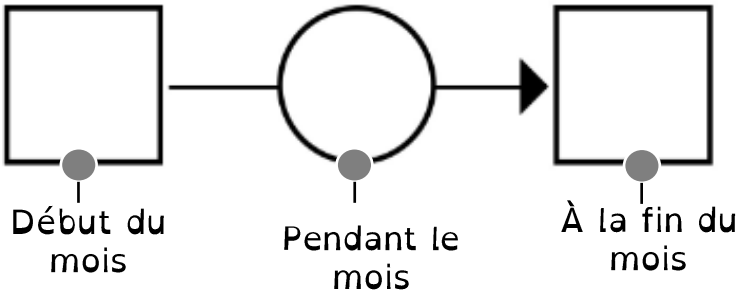

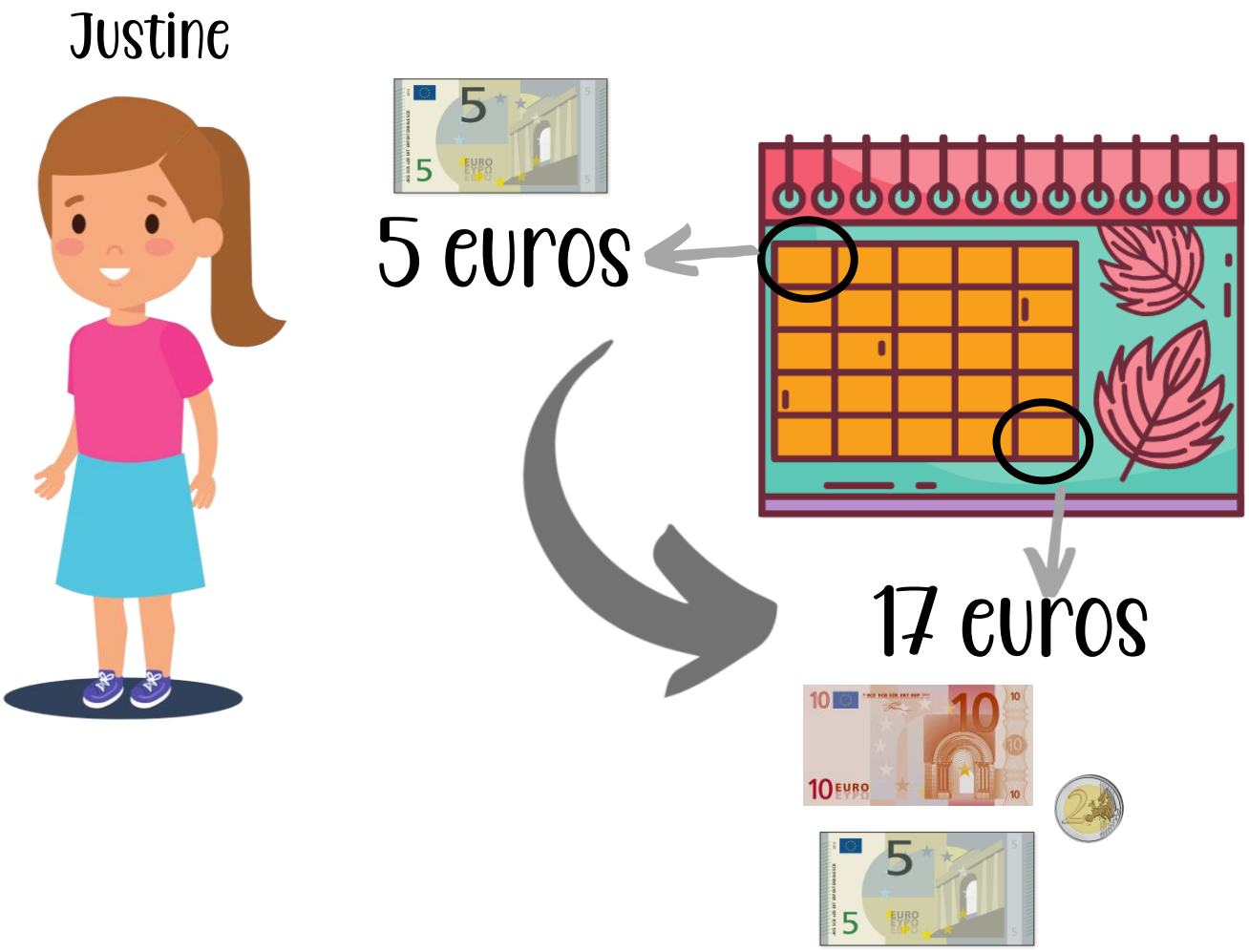

2	Au début du mois Justine avait 5 euros. A la fin du mois elle a 17 euros. Combien d'euros a-t-elle gagnés ?

Niveau 4

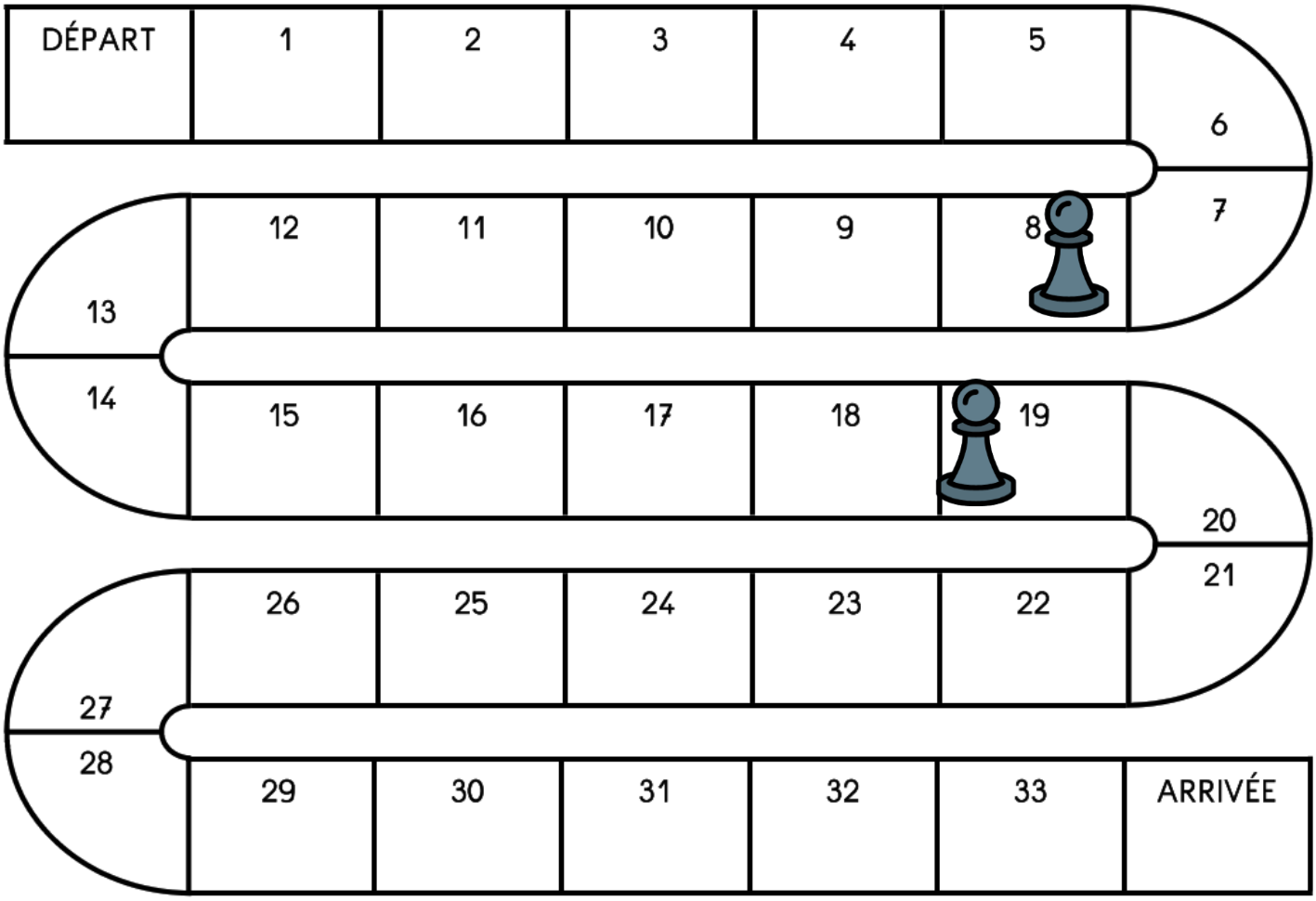

3

Coralie joue au jeu de l'oie. Elle part de la case 8 et arrive sur la case 19.

De combien de cases a-t-elle avancé?

Niveau 4

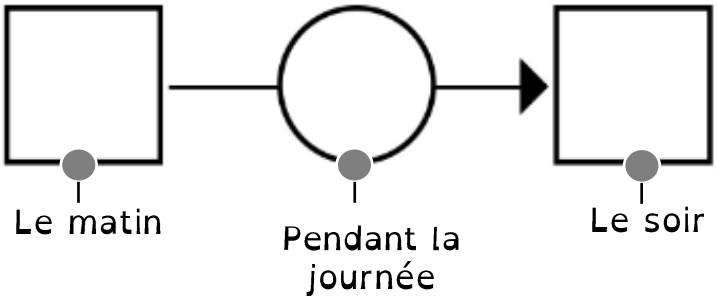

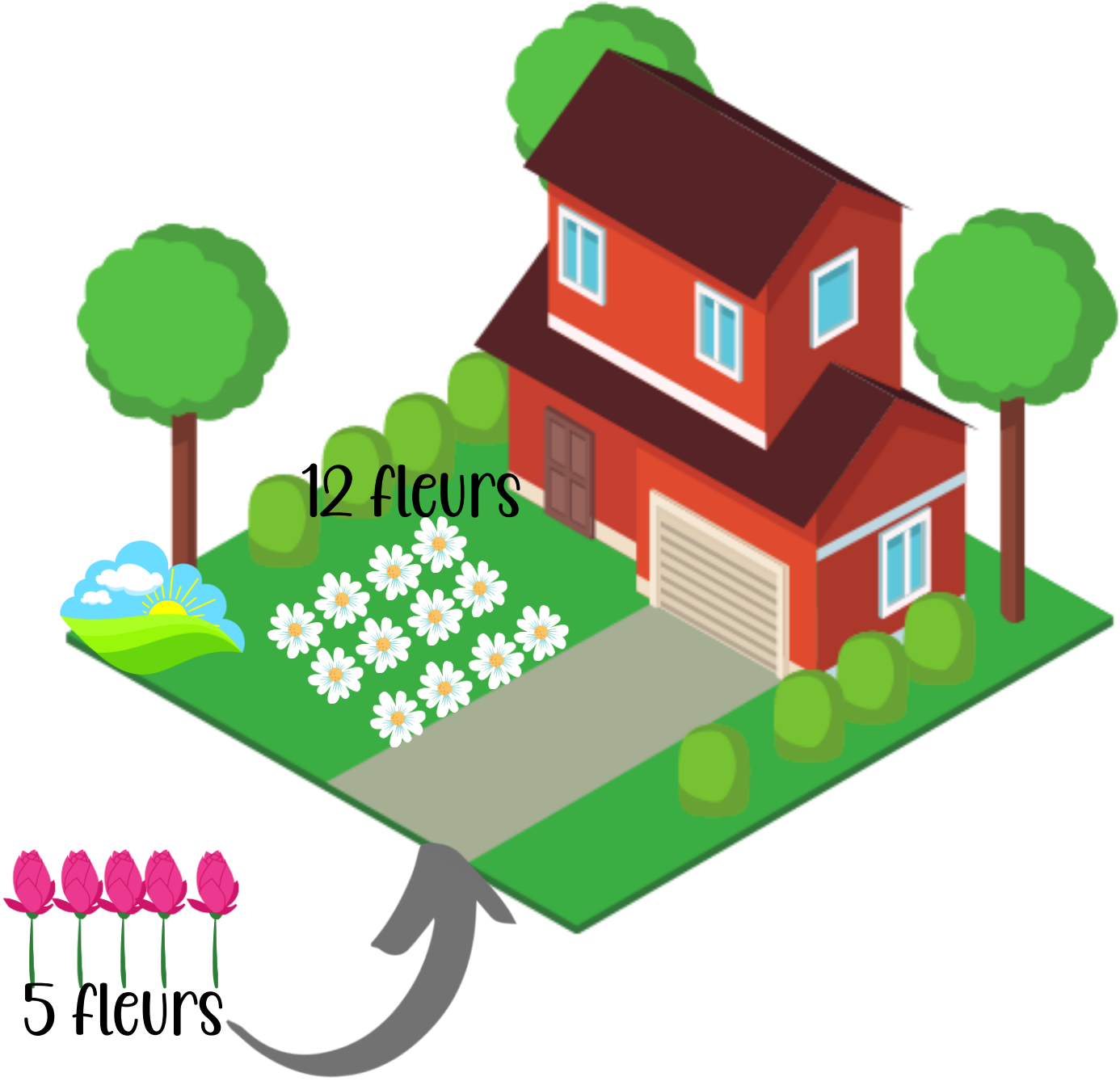

4	Dans le jardin, il y avait 12 fleurs ce matin. J'ai ajouté 5 fleurs. Combien y a-t-il de fleurs dans le jardin ce soir?

Niveau 4

5

Kamel avait 6 autocollants. Il en gagne 12.

Combien en a-t-il maintenant?

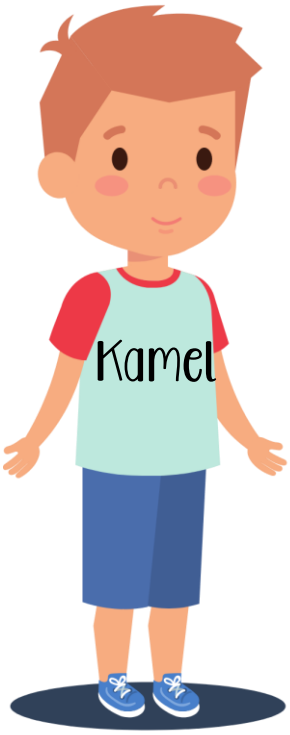

6 autocollants

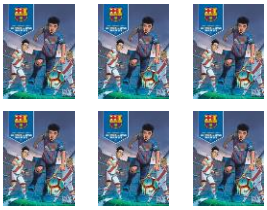

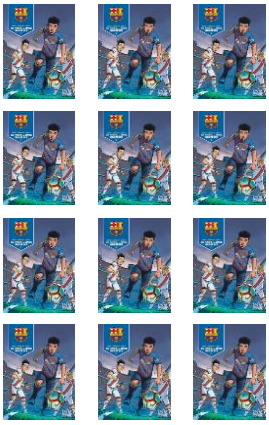

12 autocollants

Niveau 4

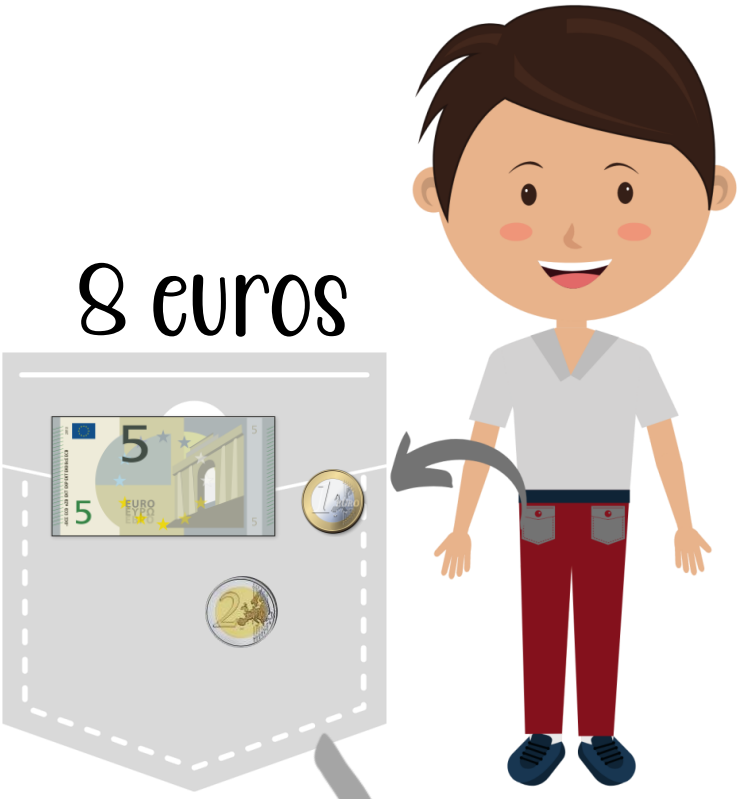

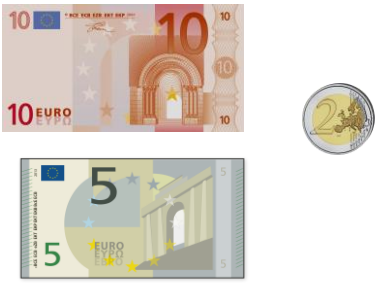

6

J'ai 8 euros dans ma poche.

Combien d'euros dois-je ajouter pour en avoir 17 ?

J'ai ajouté ? euros

17 euros

Niveau 4

7

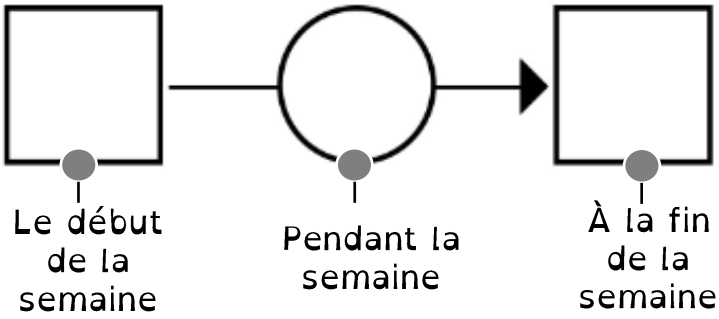

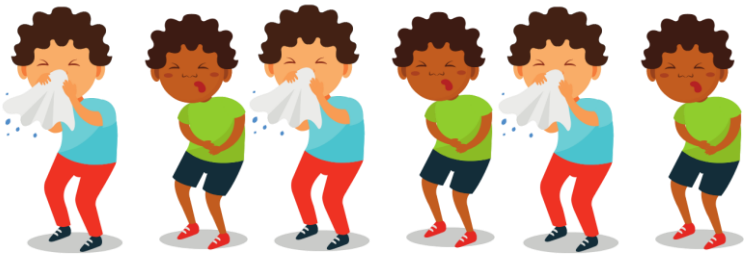

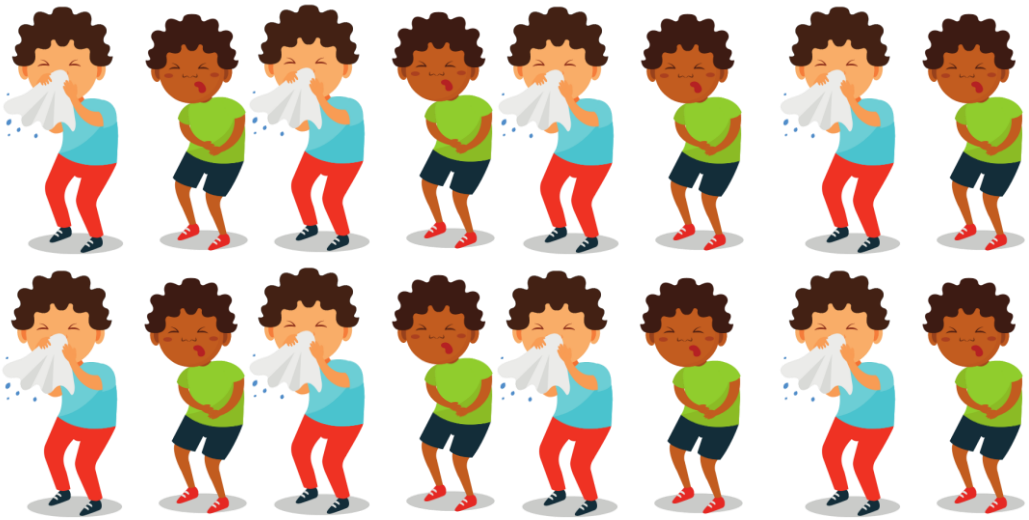

Au début de la semaine il y avait 6 élèves malades. A la fin de la semine il y a 16 malades.

Combien d'élèves sont tombés malade ?

6 enfants malades

16 enfants malades

Niveau 4

8	Mohamed avait 13 billes. Il en gagne 5. Combien a-t-il de billes maintenant ?

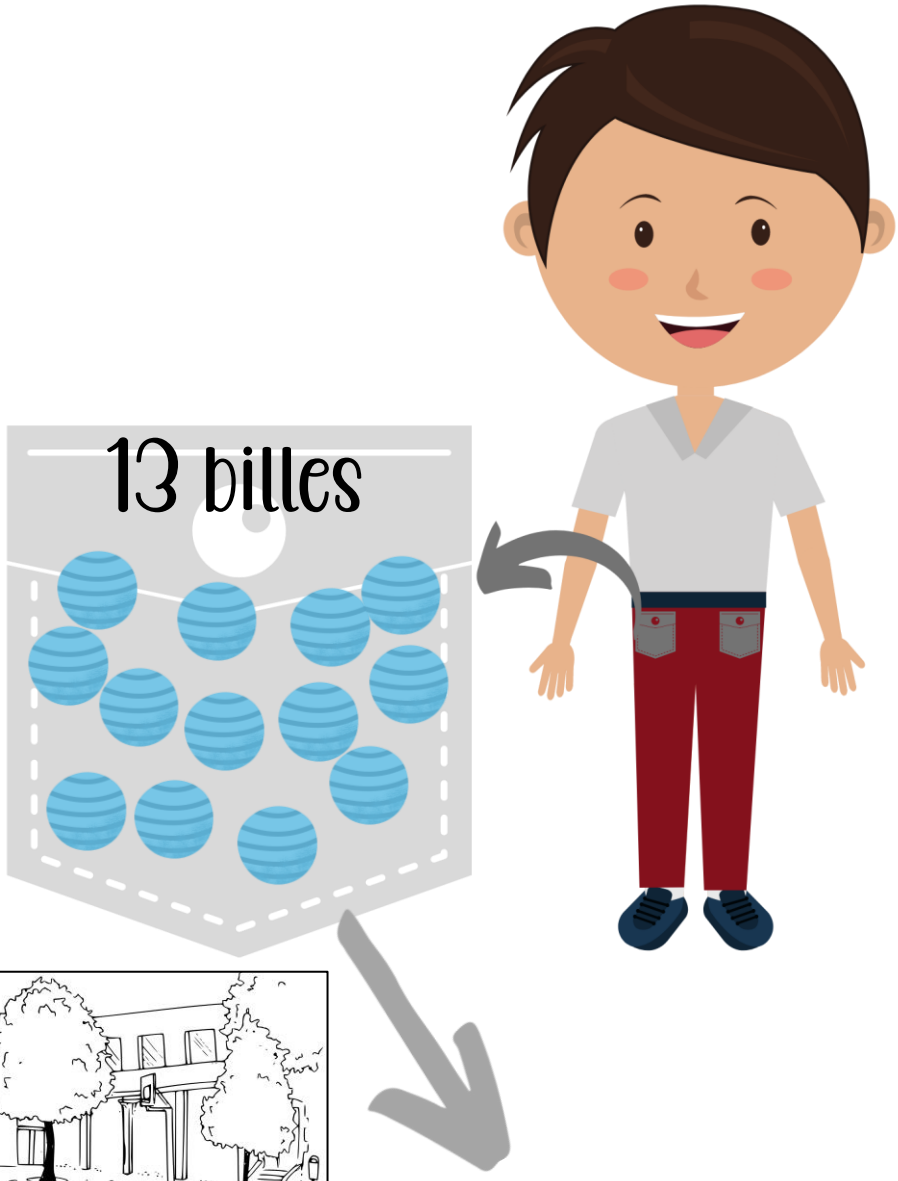

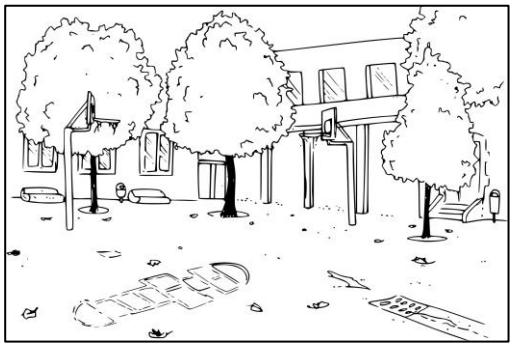

gagne 5 billes

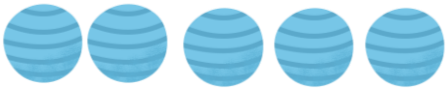

? billes