Axe de symétrie (3)

1

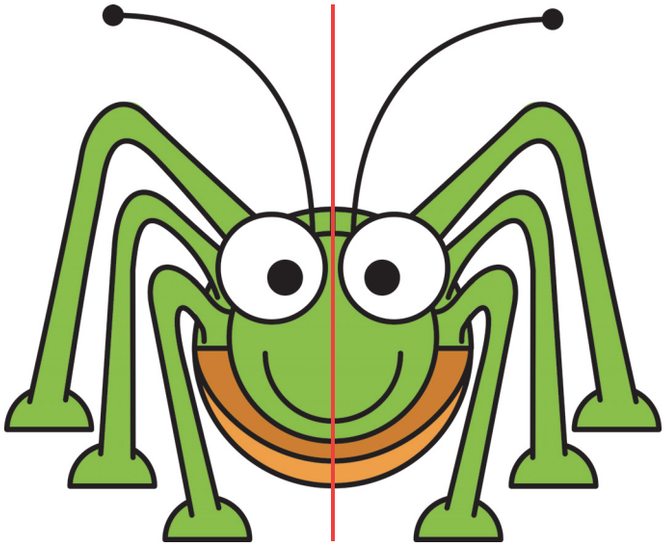

À l'aide d'un calque, complète pour que la droite rouge soit un axe de symétrie.

2

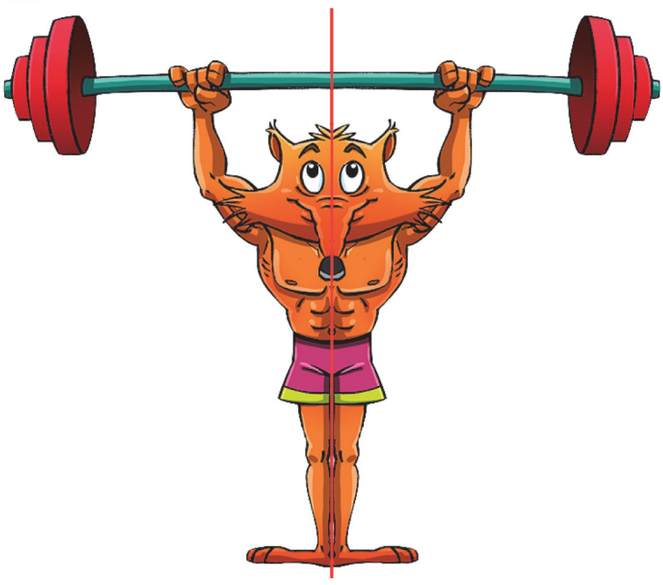

Même énoncé que précédemment.

3

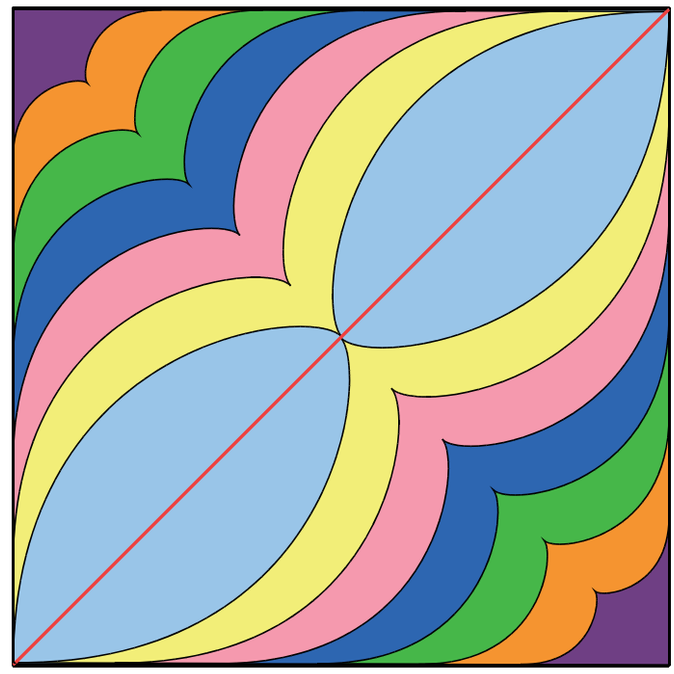

Colorie ce carré pour que les couleurs se superposent par pliage autour de l'axe rouge.

4

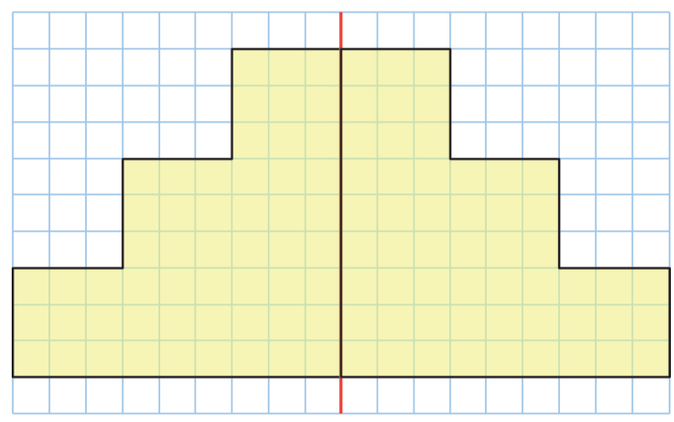

Complète pour que la droite rouge soit un axe de symétrie de la figure.

5

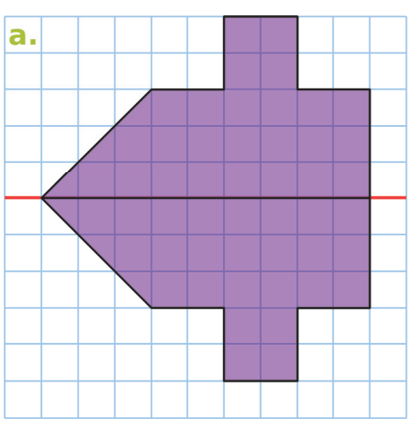

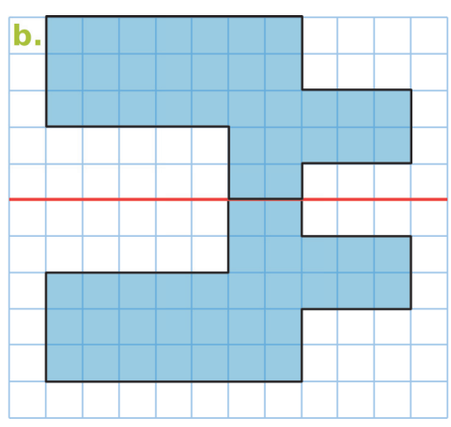

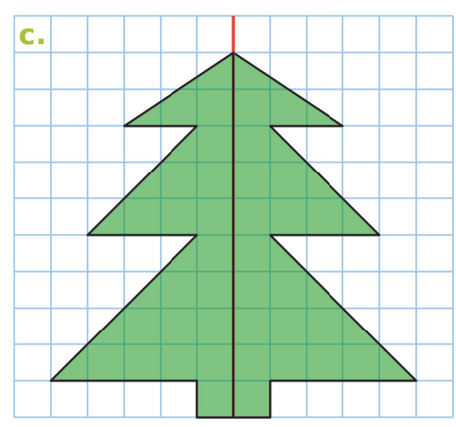

Même énoncé qu'à l'exercice **4**.