1 5

MATHEMATIQUES

Résolution de problèmes

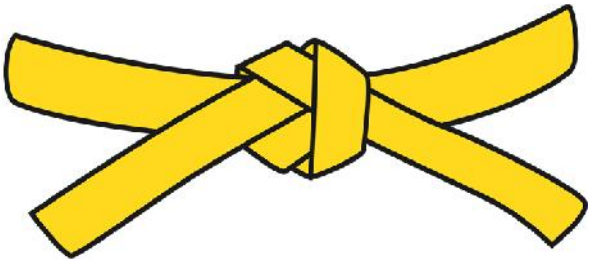

Niveau 2

1

Je suis venu ce matin avec 4 billes. Je rentre ce soir avec 10 billes

Combien de billes ai-je gagnées ?

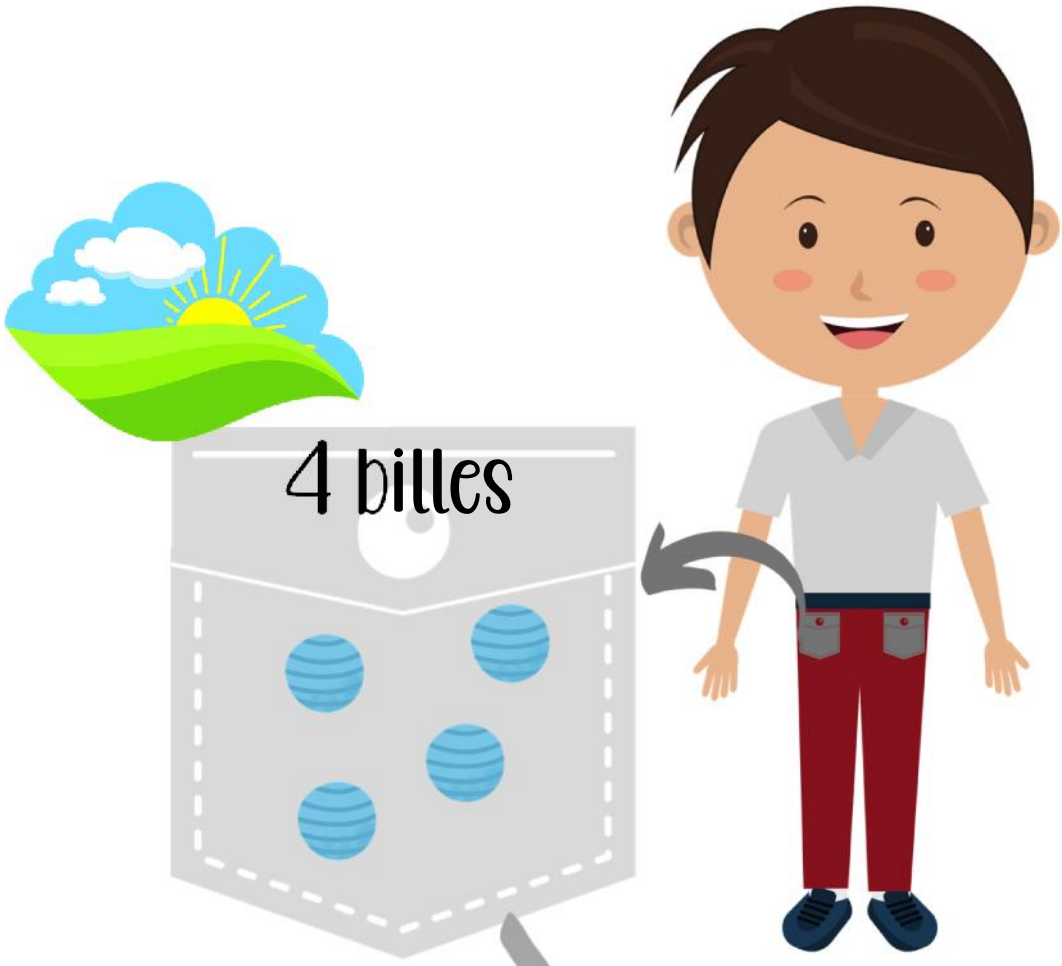

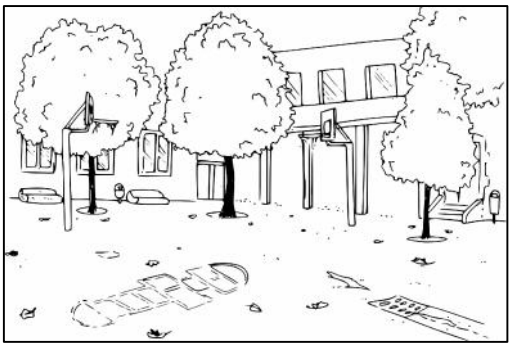

10 billes

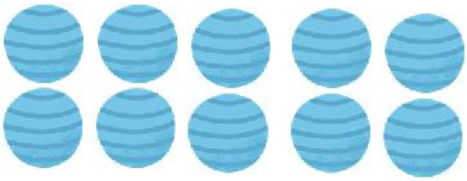

J'ai gagné ?
billes

Niveau 2

2

Ce matin, Coralie avait 10 billes.
Ce soir, elle n'en a plus que 3.

Combien en a-t-elle perdues ?

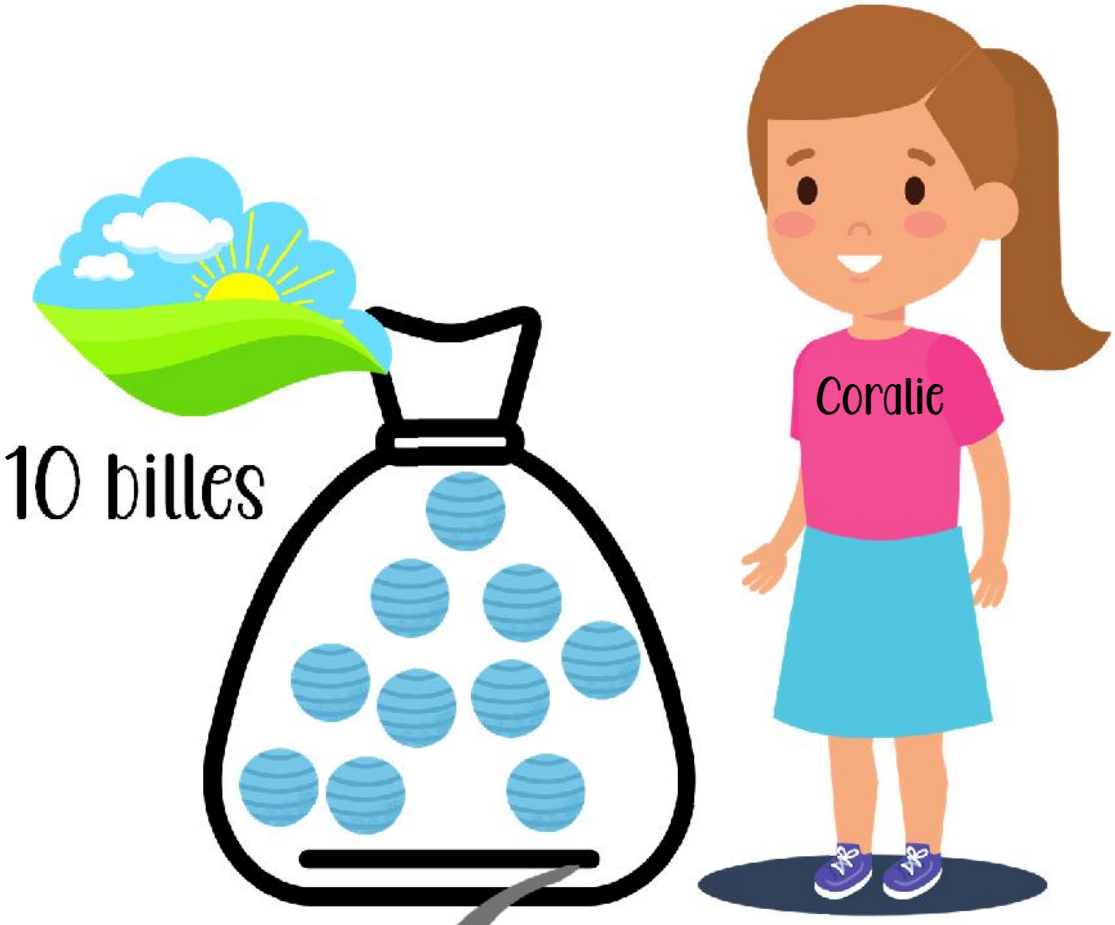

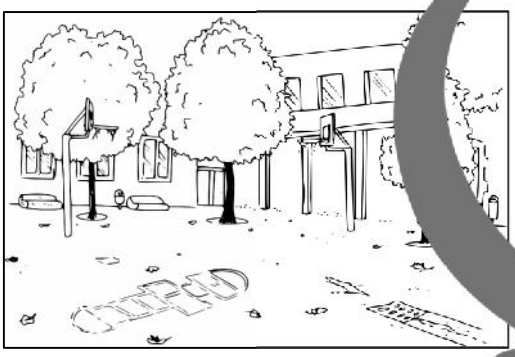

3 billes

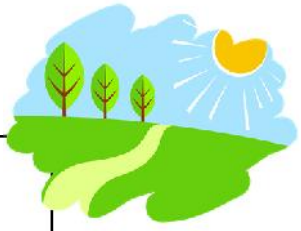

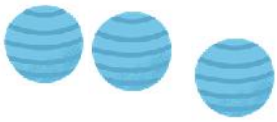

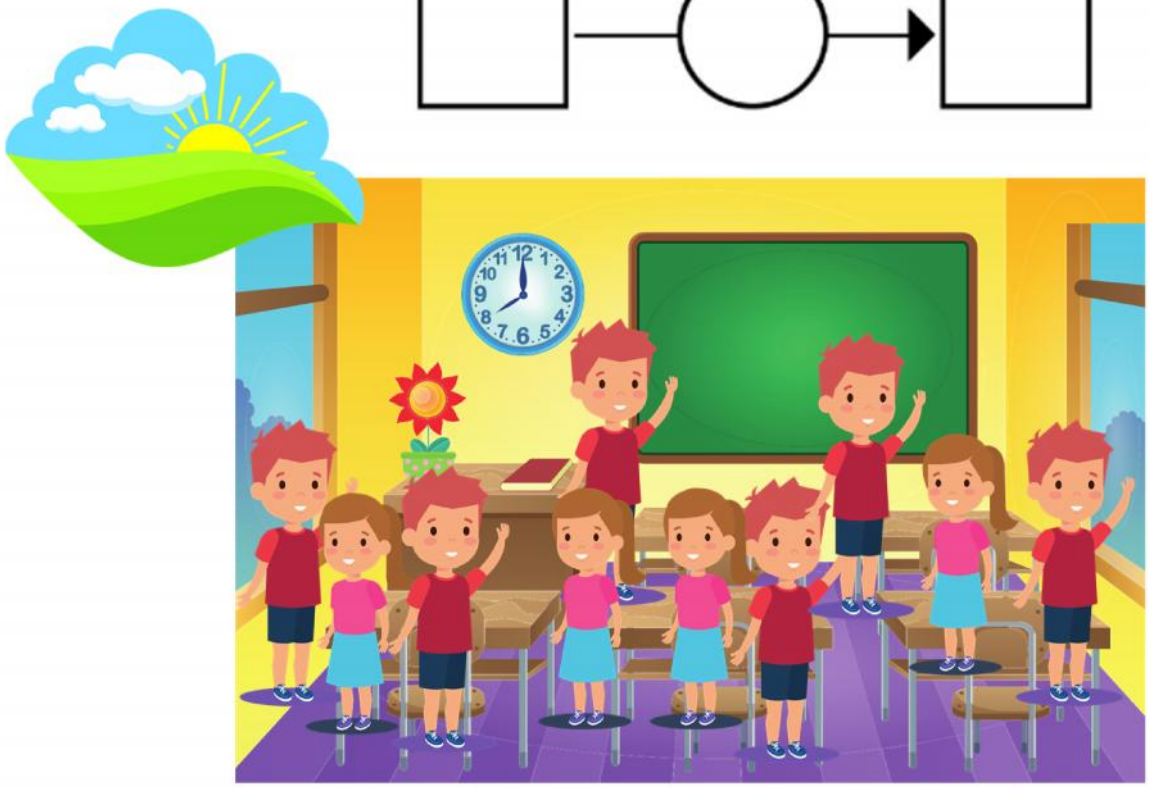

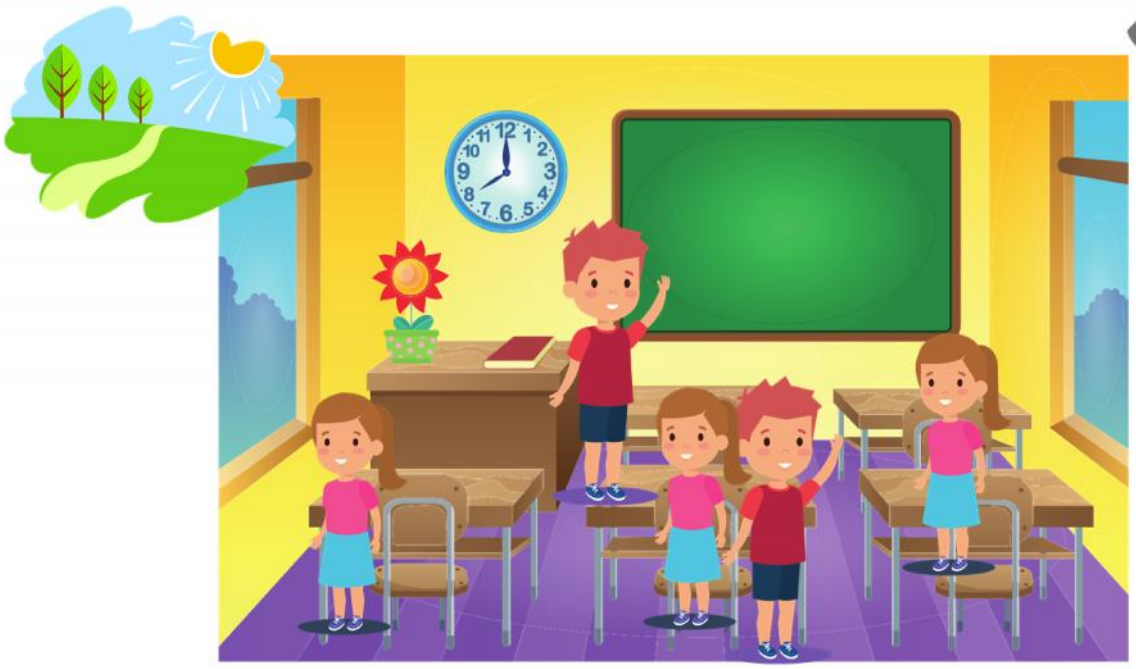

Elle a perdu ?
billes

Niveau 2

3

Dans la classe, il y avait 11 enfants ce matin. Il n'y en a plus que 5 cet après-midi..

Combien d'enfants sont partis ?

Niveau 2

4

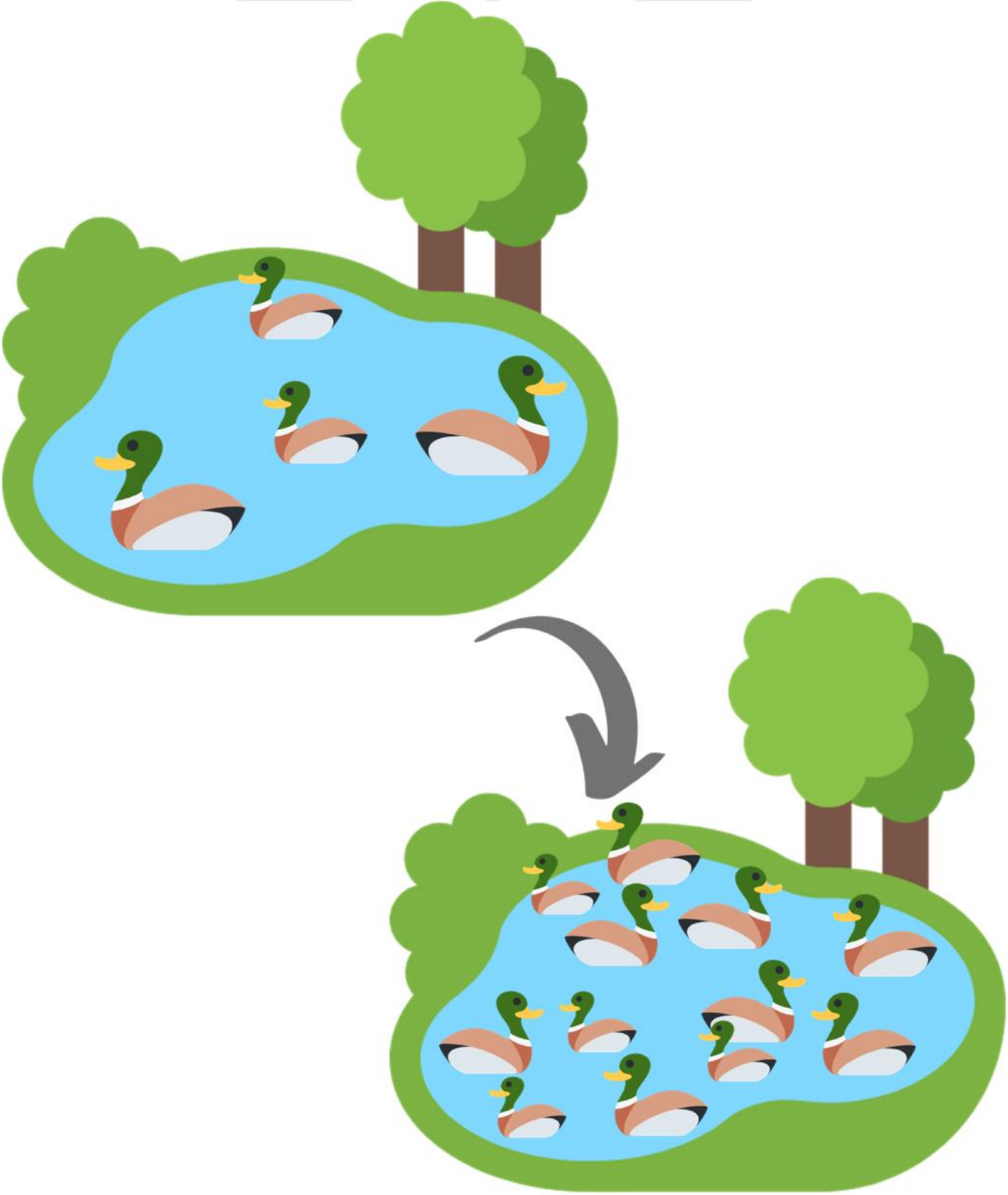

Hier il y avait 4 canards sur le lac. Il y a 12 canards aujourd'hui.

Combien de canards sont arrivés ?

Niveau 2

5

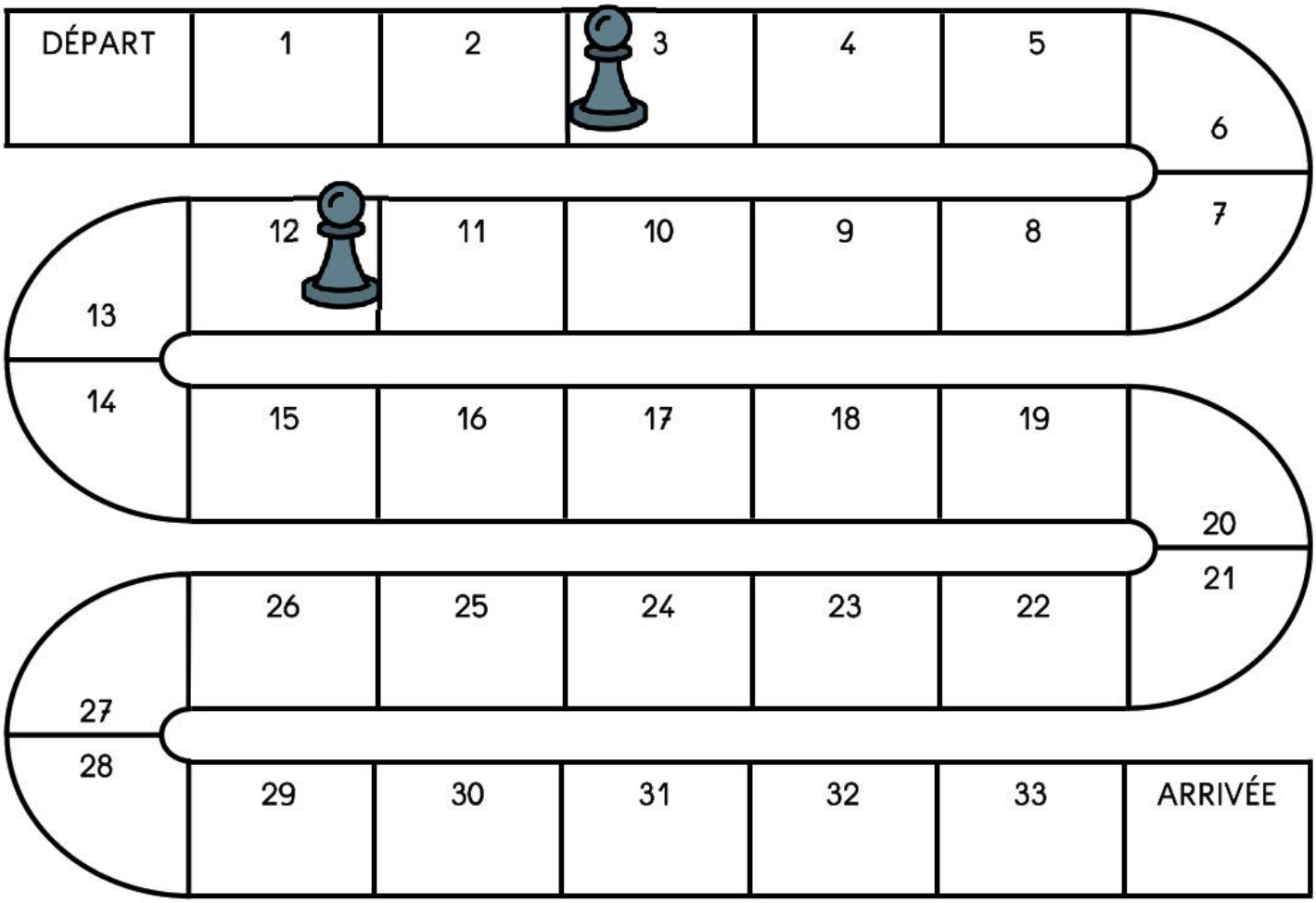

Au jeu de l'oie, j'étais sur la case 3. Je suis maintenant sur la case 12.

De combien de cases ai-je avancé ?

Niveau 2

6

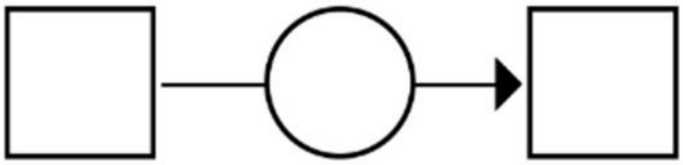

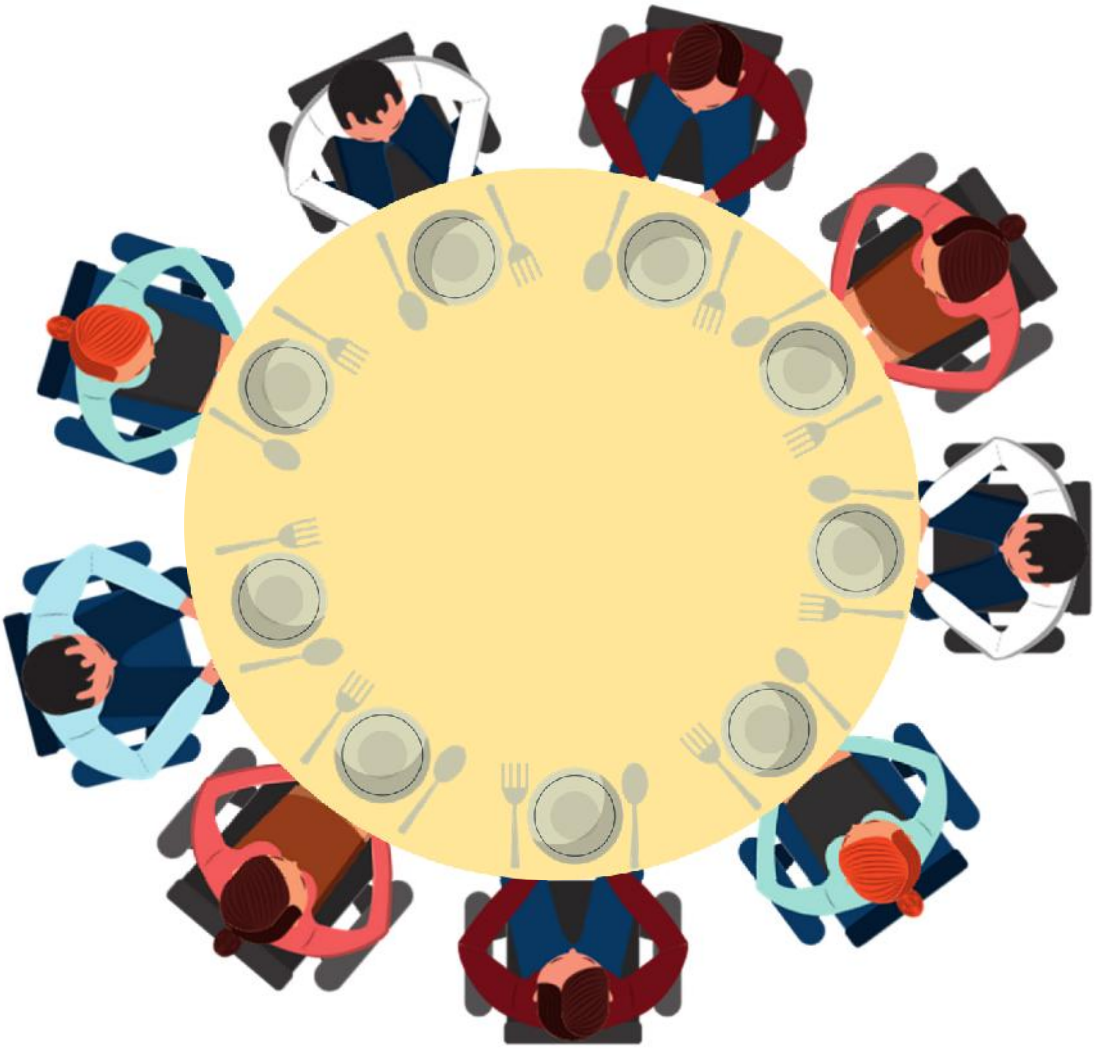

Au début du repas, nous étions 9. Nous sommes 5 à la fin.

Combien de personnes sont parties ?

Niveau 2

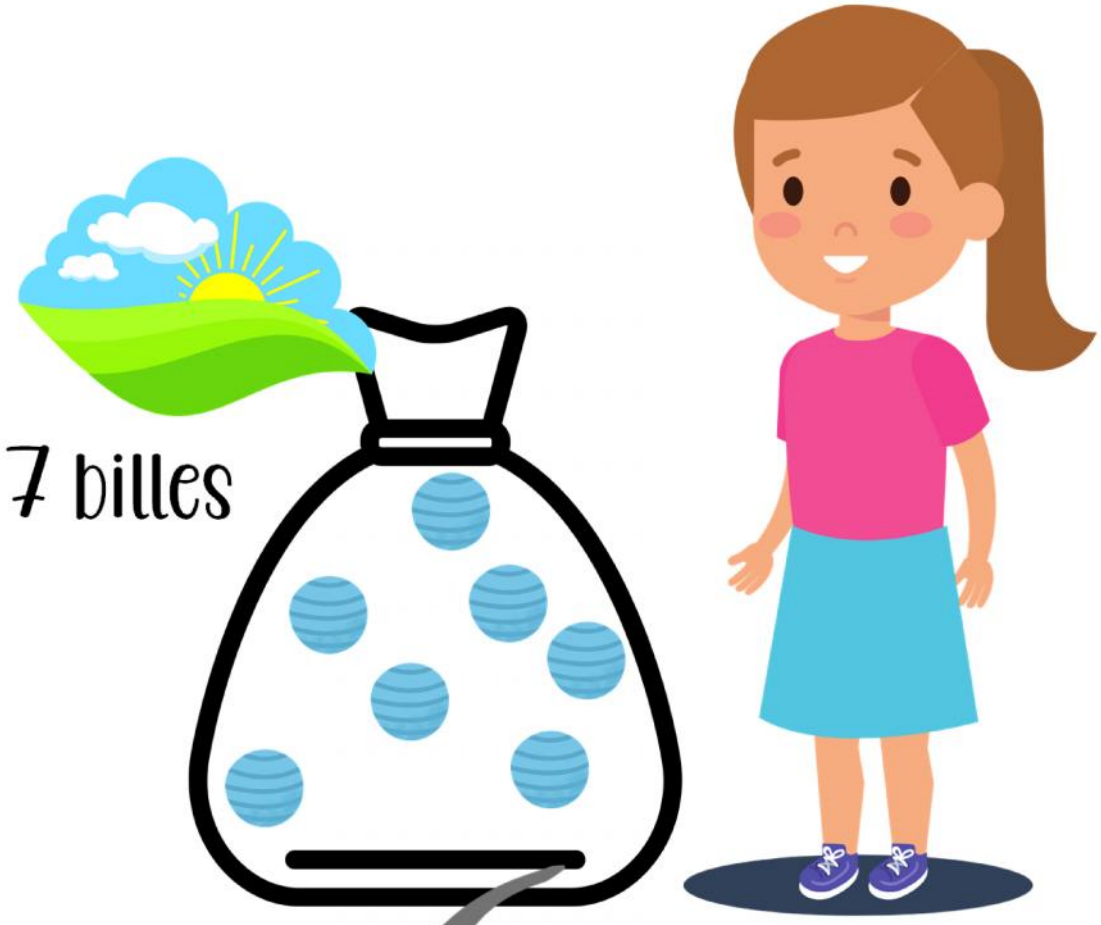

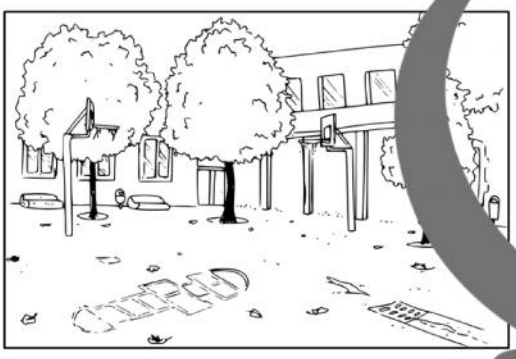

7	Ce matin j'avais 7 billes et cet après-midi j'en ai 11. Combien de billes ai-je gagnées?

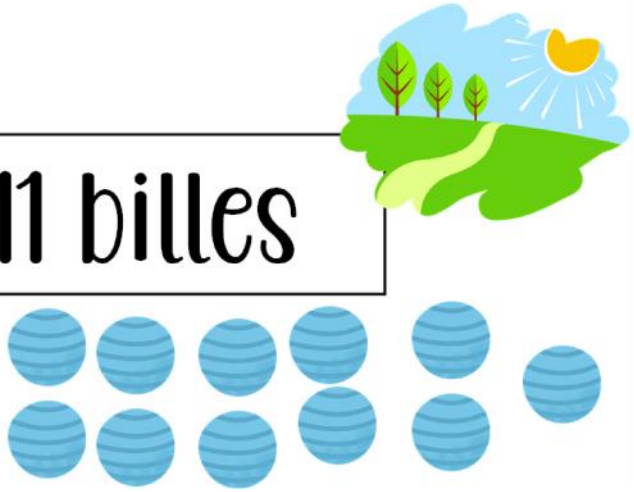

Tu as gagné ? billes

11 billes

Niveau 2

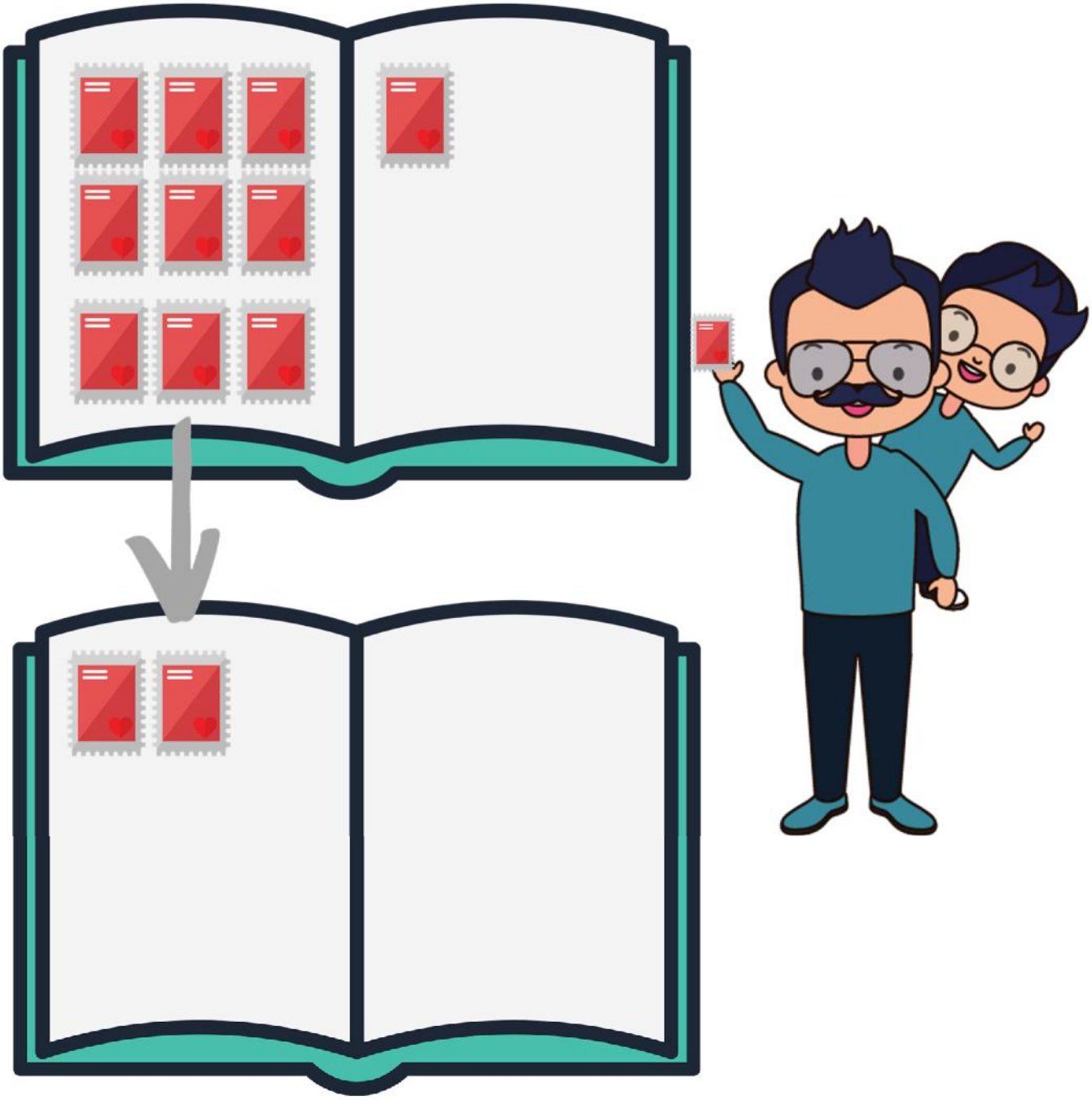

8	Dans ma collection, j'avais 10 timbres. Mon papa m'en prend et il en reste 2. **Combien mon papa en a-t-il pris ?**

Niveau 2

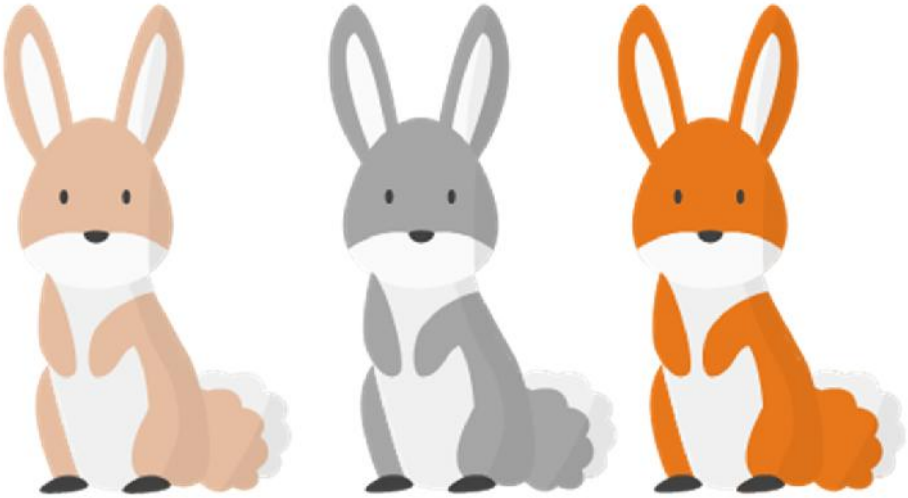

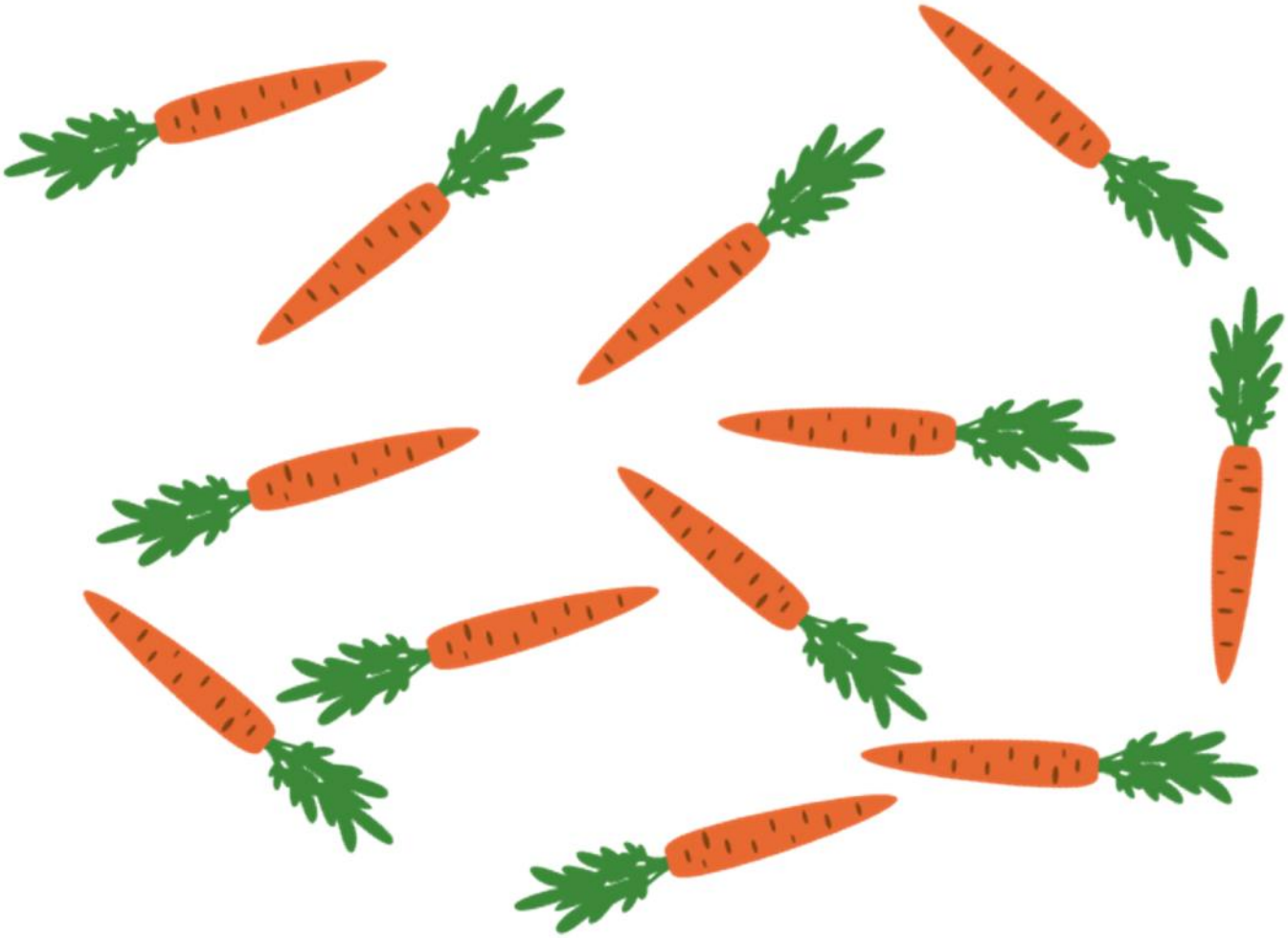

9	3 lapins se partagent 12 carottes. Combien de carottes aura chaque lapin ?

Niveau 2

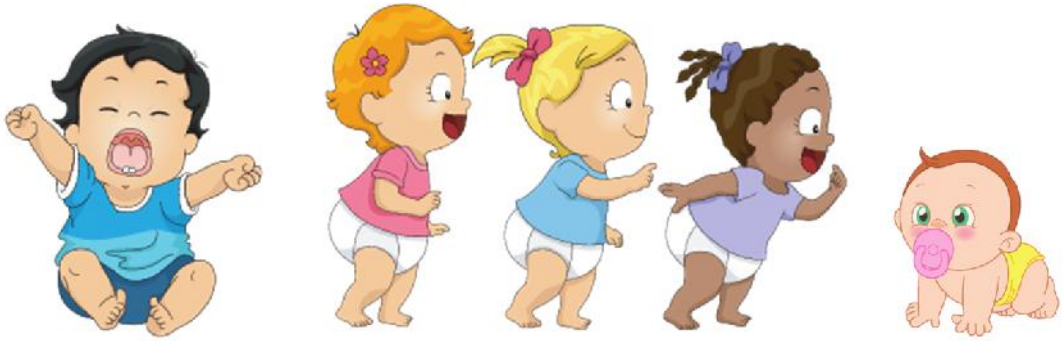

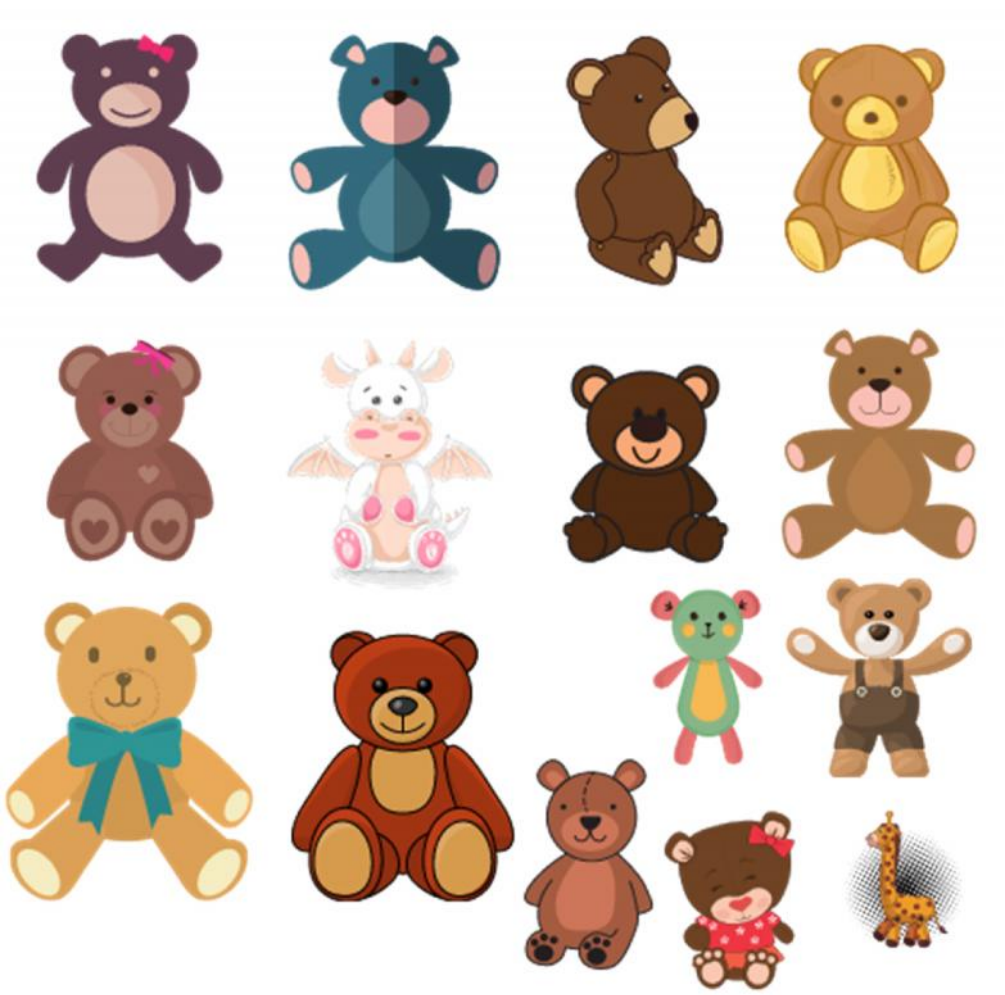

10	A la crèche 5 bébés se partagent 15 doudous. Combien de doudous aura chaque bébé ?

Niveau 2

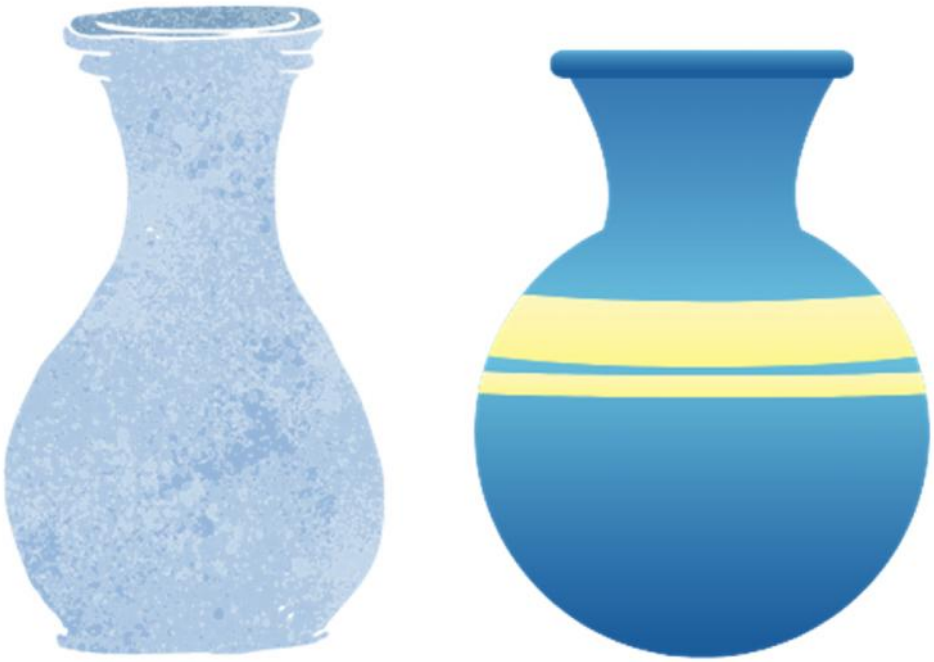

11	Il y a 2 vases chez ma mamie. Il y a 6 fleurs dans chaque vase. **Combien de fleurs y a-t-il en tout?**

Niveau 2

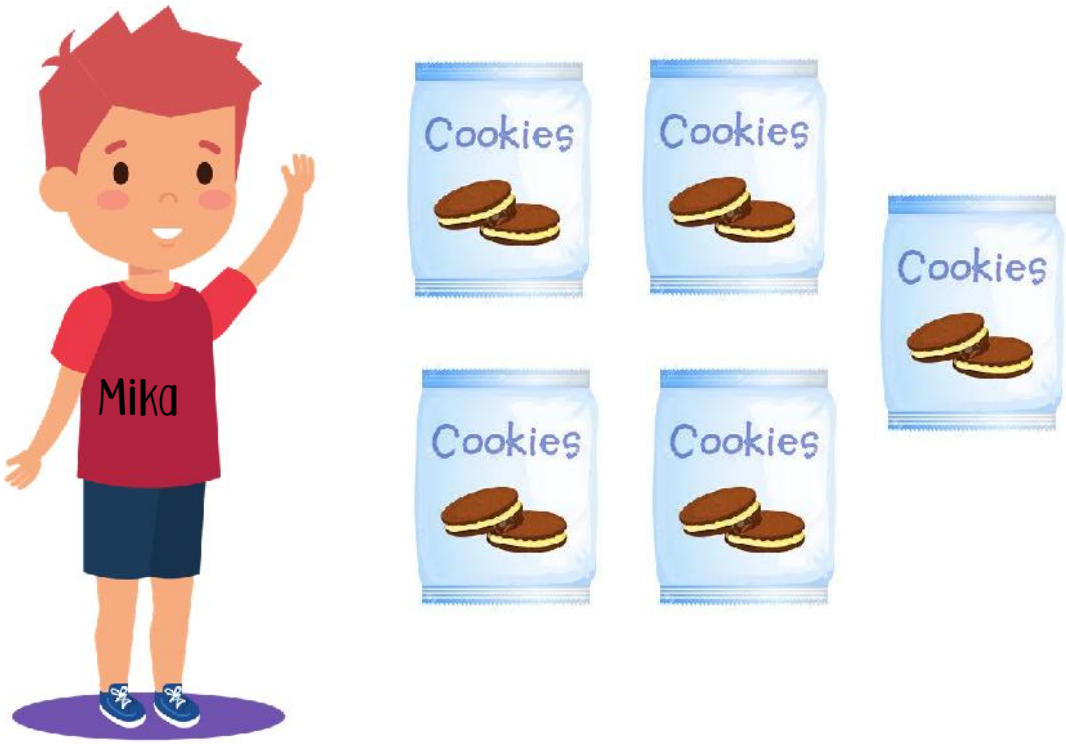

12	Mika a 5 paquets de gateaux pour son goûter. Dans chaque paquet il y a 2 gâteaux. **Combien de gâteaux Mika a-t-il en tout ?**