Observe les vestiges retrouvés par les archéologues.

Place à côté le dessin qui correspond à son utilisation à la Préhistoire.

Complète le tableau avec le nom et la date de chaque vestige.

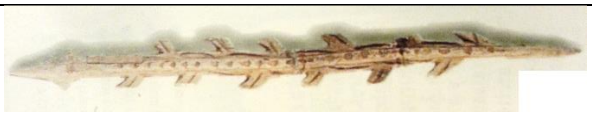		
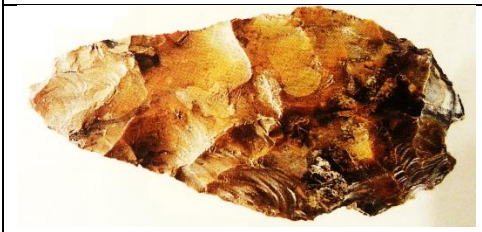		
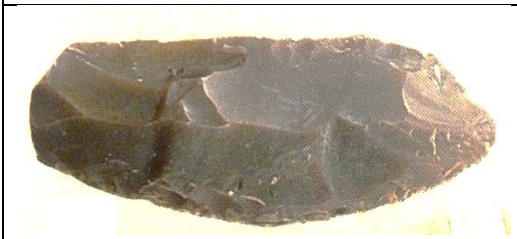		
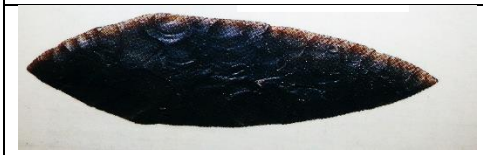		
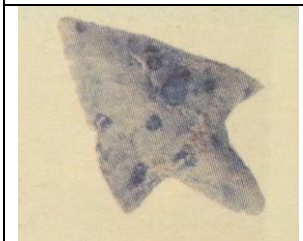		
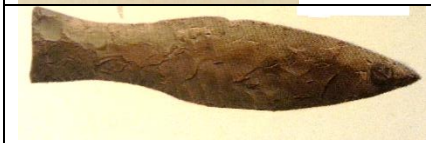		

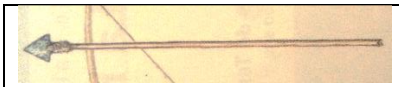

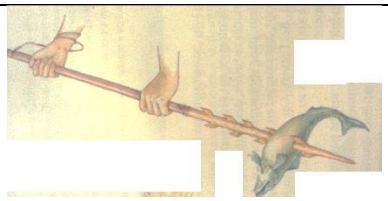

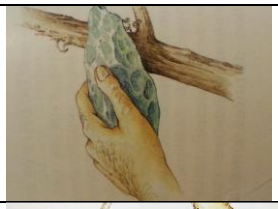

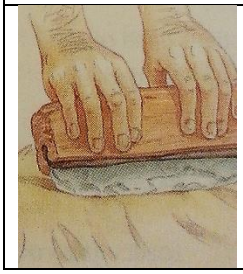

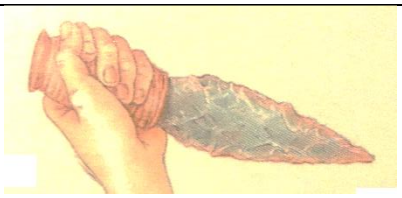

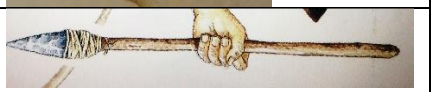

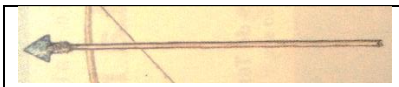

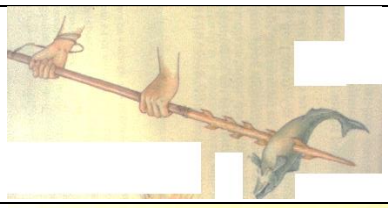

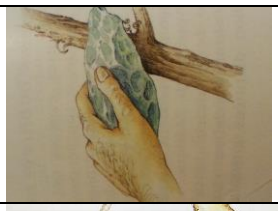

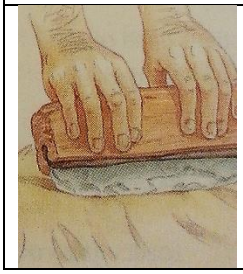

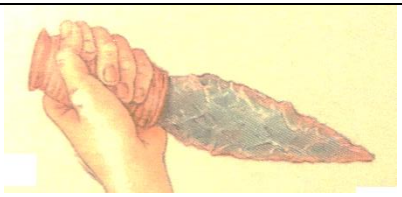

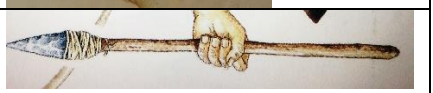

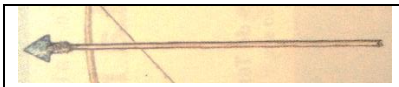

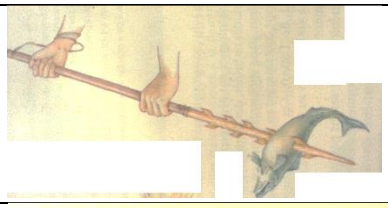

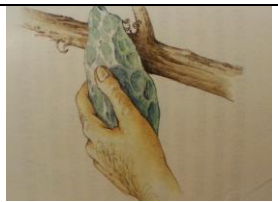

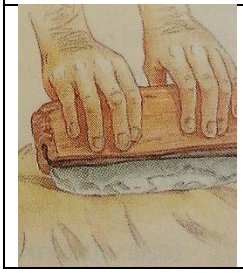

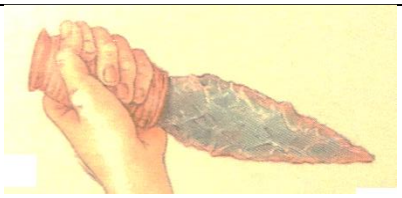

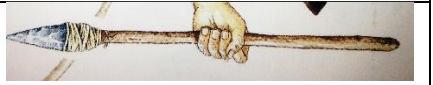

Que pouvons-nous imaginer sur le mode de vie des premiers Hommes ?