Doc 20

J'adore faire des collections. Aide-moi à les compter.

Ma collection de coquillages

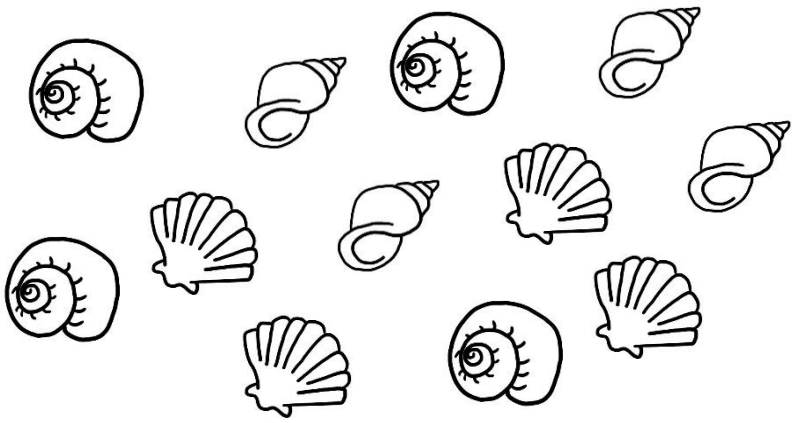

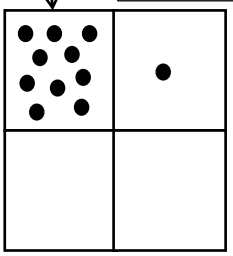

Nombre de groupes de 10 : les dizaines

les unités

___ + __ = ___

Le stylo de vero

Ma collection de poissons

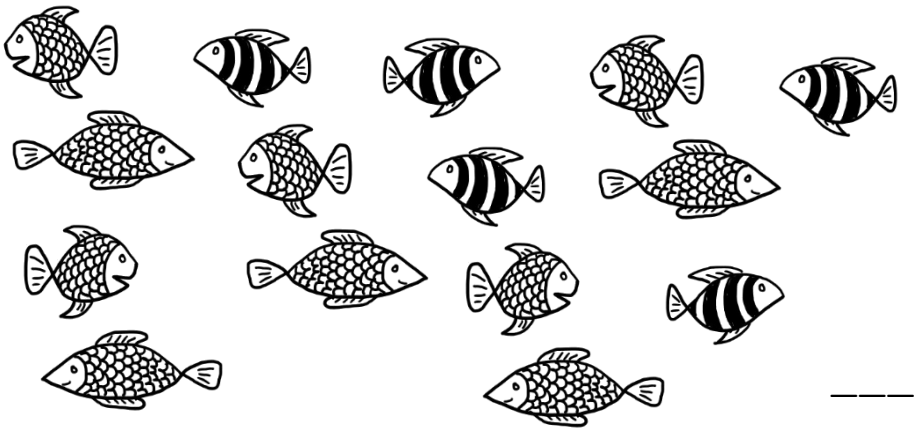

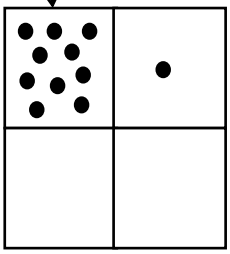

Nombre de groupes de 10 : les dizaines

les unités

___ + __ = ___

Le stylo de vero

Ma collection de voitures

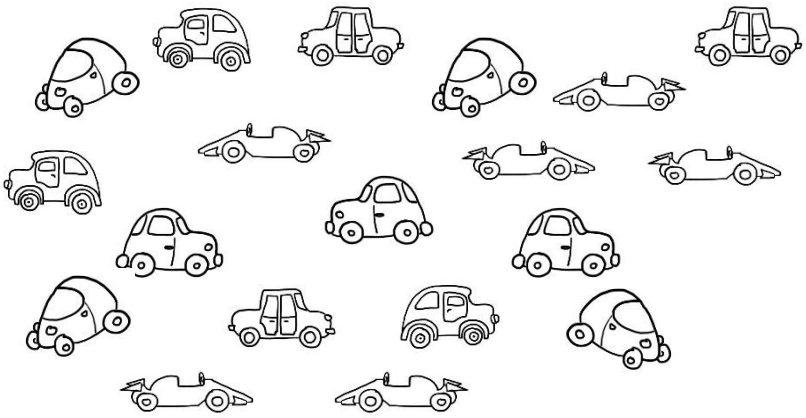

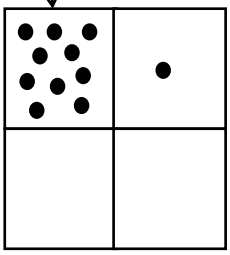

Nombre de groupes de 10 : les dizaines

les unités

___ + __ = ___

Le stylo de vero