Exercice :

Cherche avec ton matériel de géométrie les éventuelles particularités de chaque triangle (longueurs des côtés, angles) :

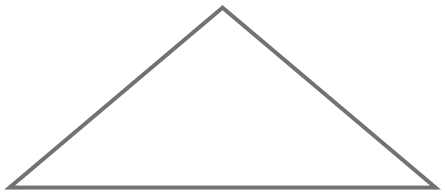	J'ai observé que :
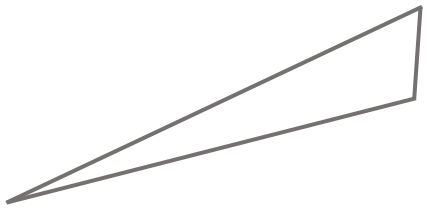	J'ai observé que :
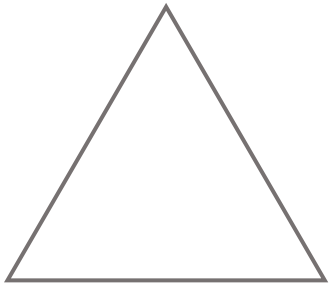	J'ai observé que :
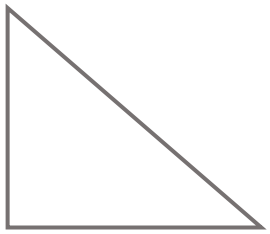	J'ai observé que :

Exercice :

Cherche avec ton matériel de géométrie les éventuelles particularités de chaque triangle (longueurs des côtés, angles) :

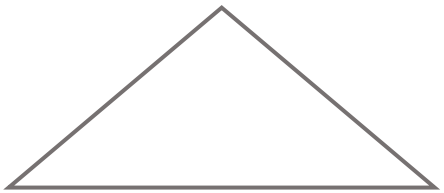	J'ai observé que :
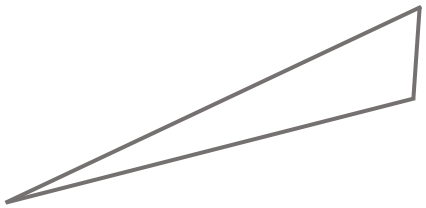	J'ai observé que :
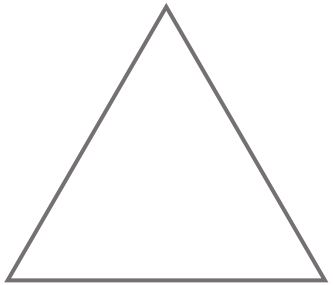	J'ai observé que :
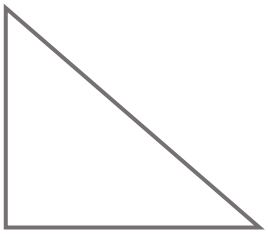	J'ai observé que :