Doc 22

J'adore faire des collections. Aide-moi à les compter.

Ma collection de coquillages

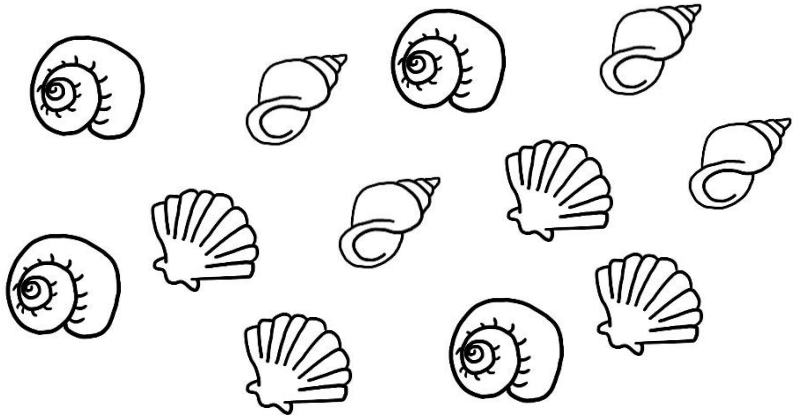

Nombre de groupes de 10 : les dizaines	les unités

___ + __ = ___

Ma collection de poissons

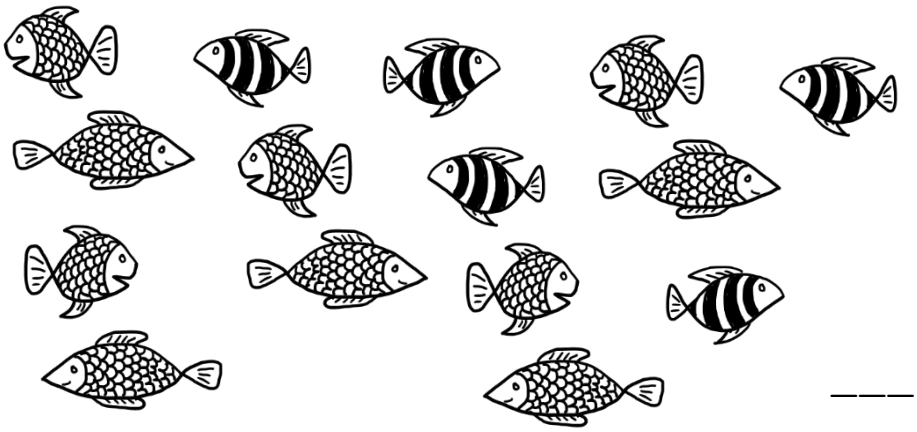

Nombre de groupes de 10 : les dizaines	les unités

___ + __ = ___

Ma collection de voitures

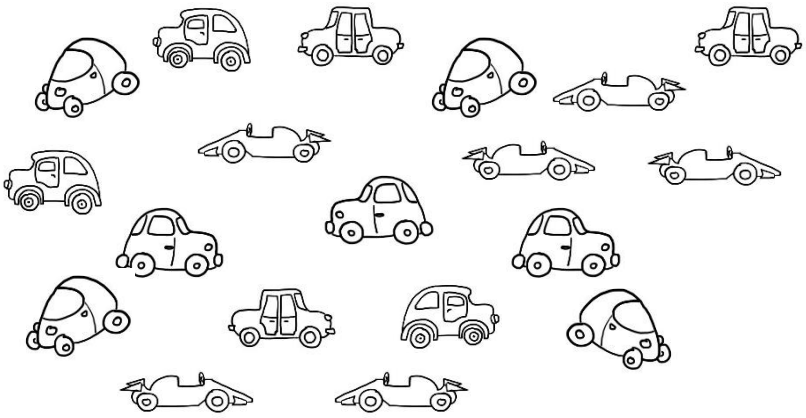

Nombre de groupes de 10 : les dizaines	les unités

___ + __ = ___