50 Coder un déplacement (1)

✔ Je sais coder et décoder un déplacement sur un quadrillage.

1

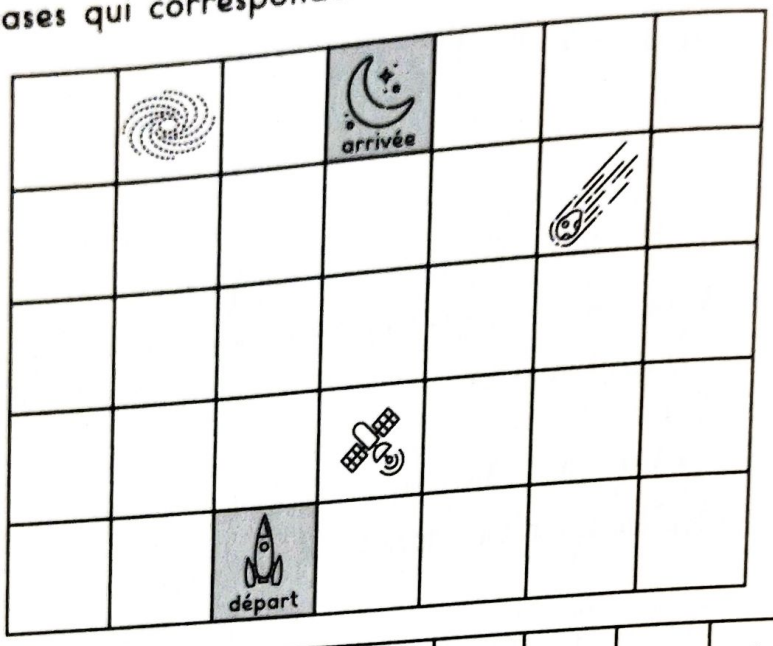

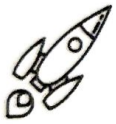

Colorie les cases qui correspondent au déplacement de la fusée.

→	→	→	↑	↑	→	↑	↑	←	←	←

2

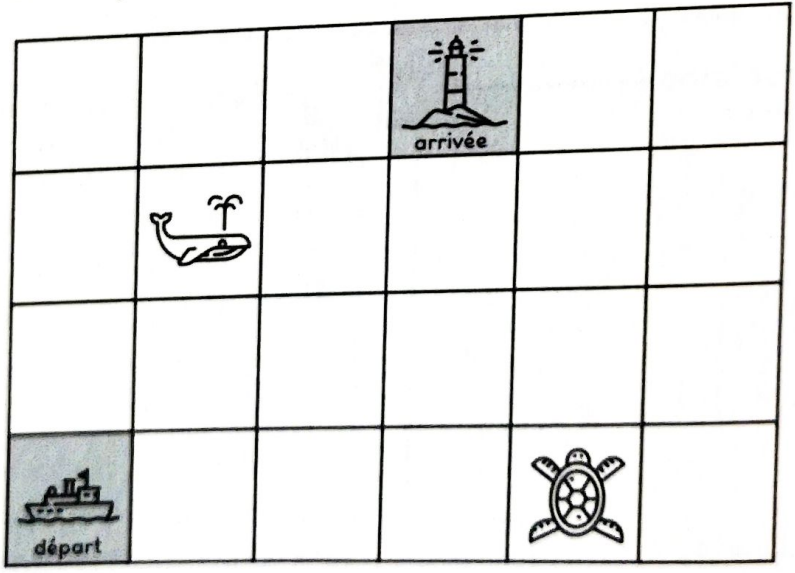

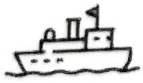

Colorie les cases qui correspondent au déplacement du bateau.

↑	→	↓	→	→	↑	→	→	↑	↑	←	←

Calcule la somme totale en euros et centimes d'euro.

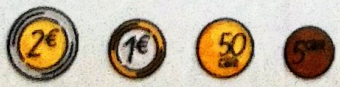

..... € c

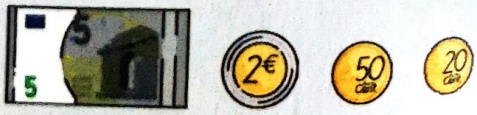

..... € c

3

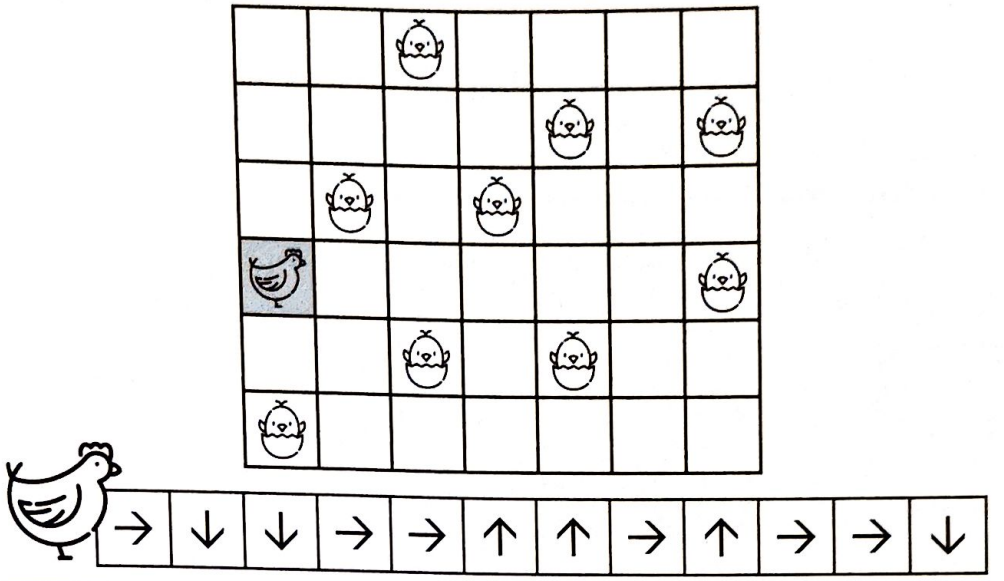

Aide la poule à retrouver son poussin. Colorie les cases qui correspondent à son déplacement.

4

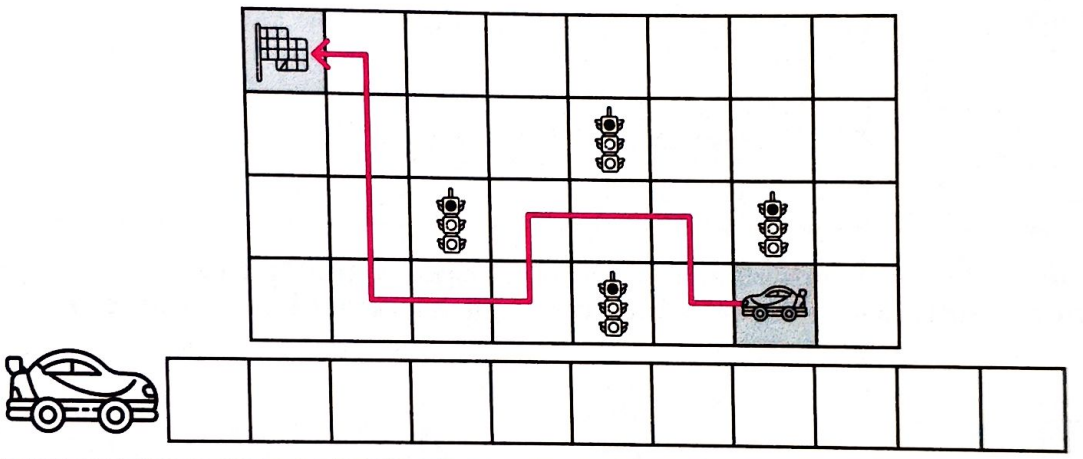

Code le déplacement de la voiture.

5

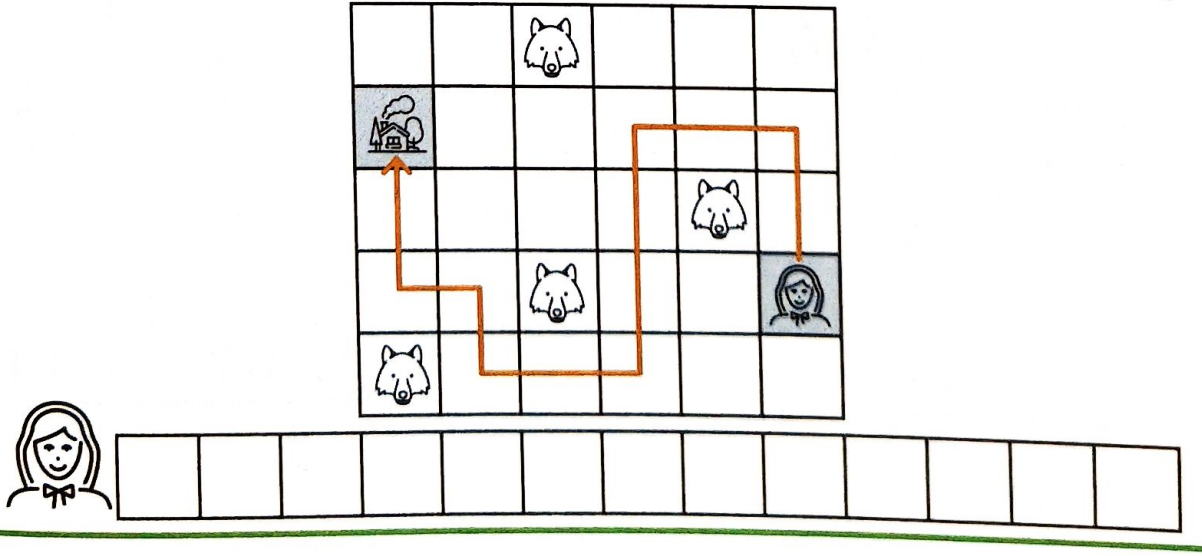

Code le chemin du Petit Chaperon Rouge pour arriver chez sa mère-grand.

Calcule.

$$\begin{array}{r} 439 \\ +\ 547 \\ \hline \end{array} \qquad \begin{array}{r} 78 \\ -\ 46 \\ \hline \end{array} \qquad \begin{array}{r} 92 \\ -\ 37 \\ \hline \end{array}$$

. . . . . .