1 5

MATHEMATIQUES

Résolution de problèmes

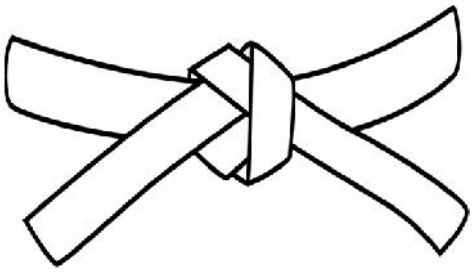

Niveau 1

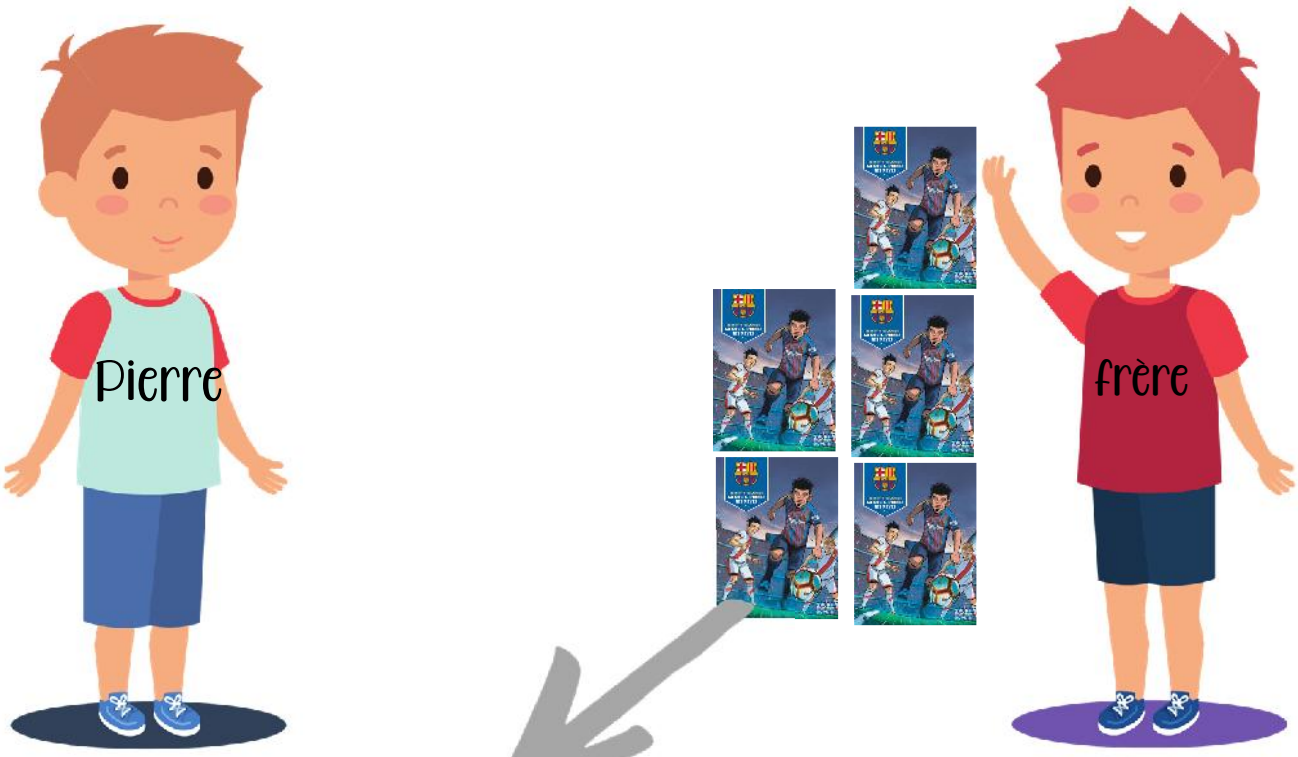

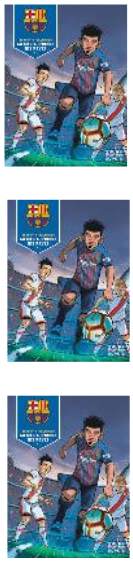

1

Pierre a 3 images de footballeur. Son frère lui en donne 5.

Combien Pierre en a-t-il maintenant ?

Niveau 1

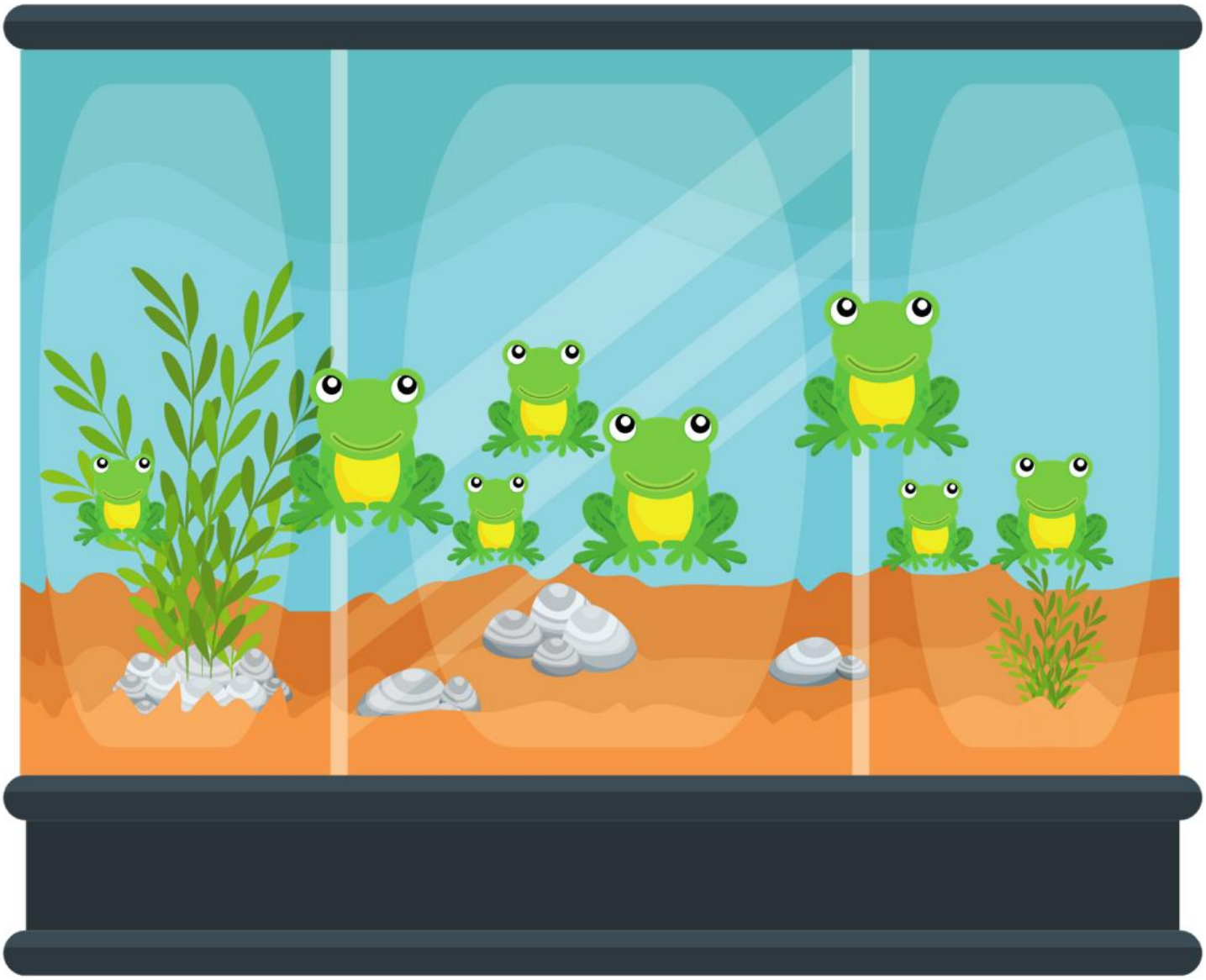

2

Il y avait 8 grenouilles dans mon aquarium. 3 grenouilles s'échappent.

Combien de grenouilles me reste-t-il ?

Niveau 1

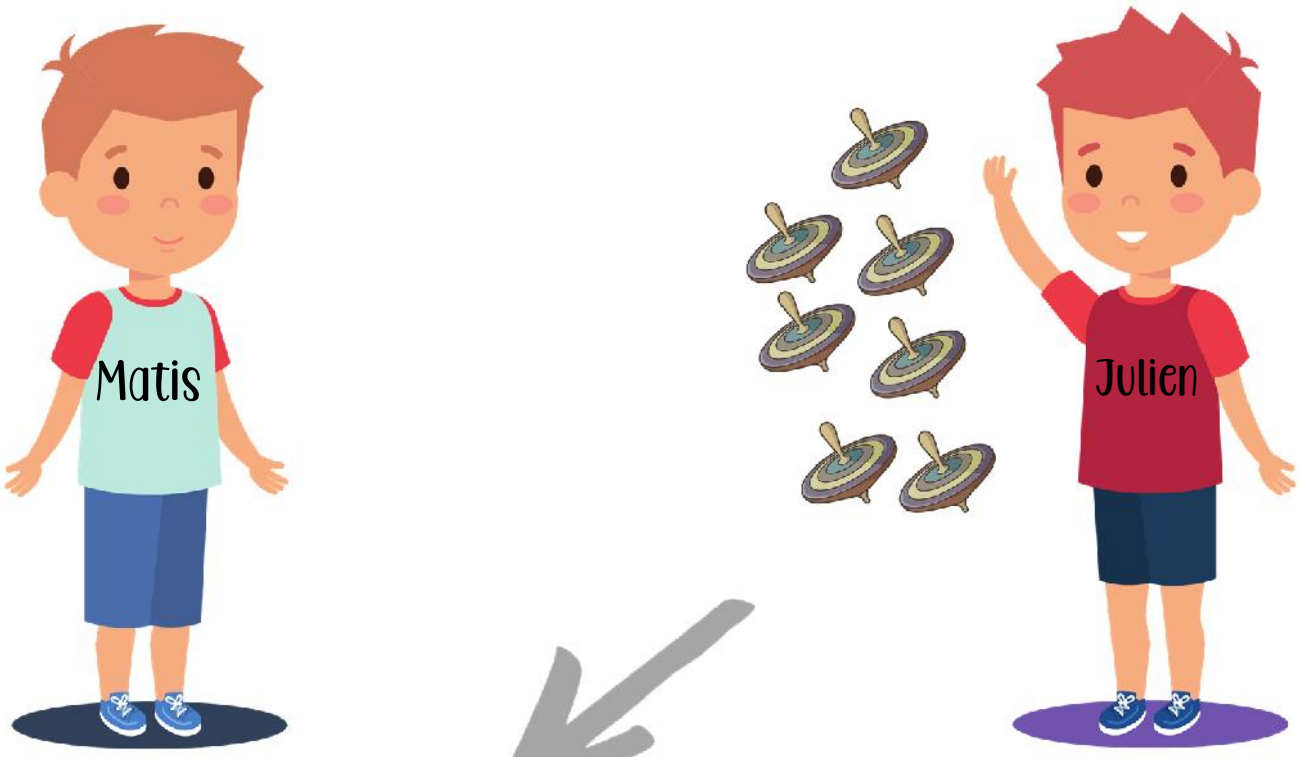

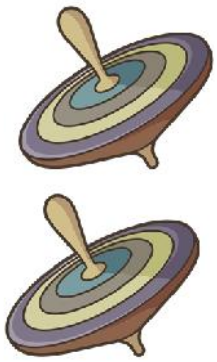

3

Matis a 2 toupies. Julien lui donne 7 toupies.

Combien en a-t-il maintenant ?

Niveau 1

4

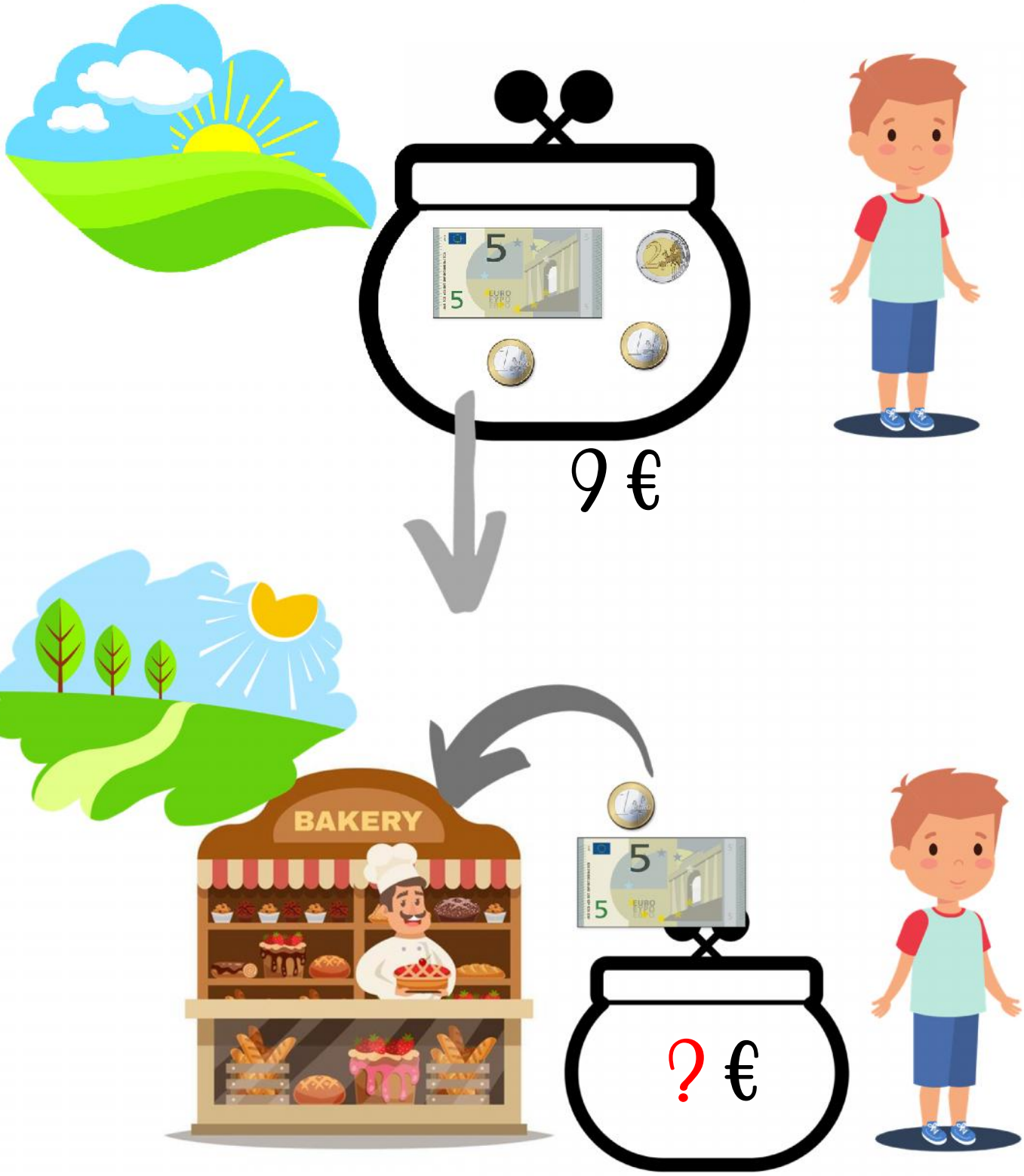

Tony avait 9 euros ce matin. Il dépense 6 euros pour acheter des bonbons.

Combien d'euros a-t-il maintenant ?

Niveau 1

5

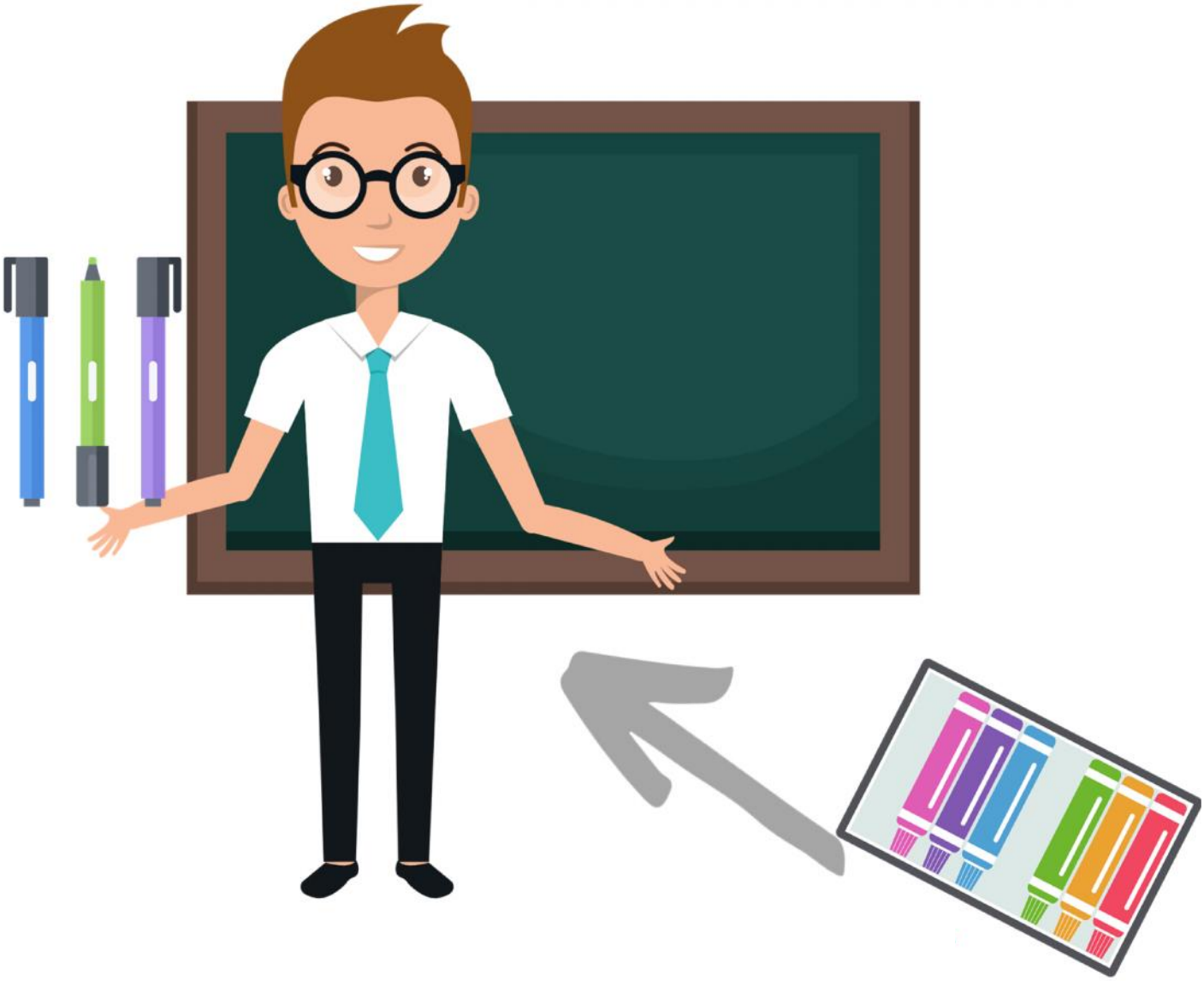

Le maître avait 3 feutres. Il achète 6 feutres neufs.

Combien de feutres a le maître ?

Niveau 1

6

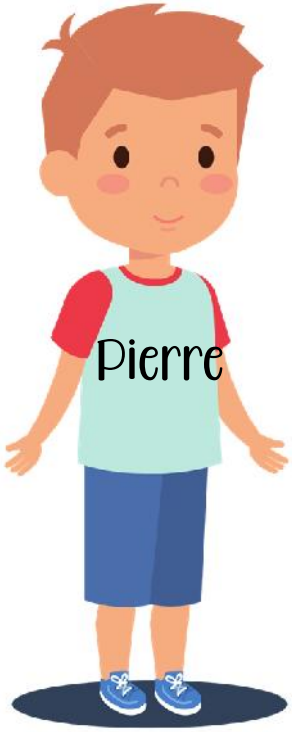

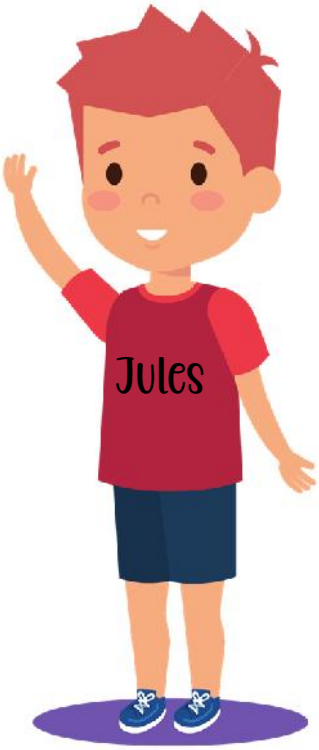

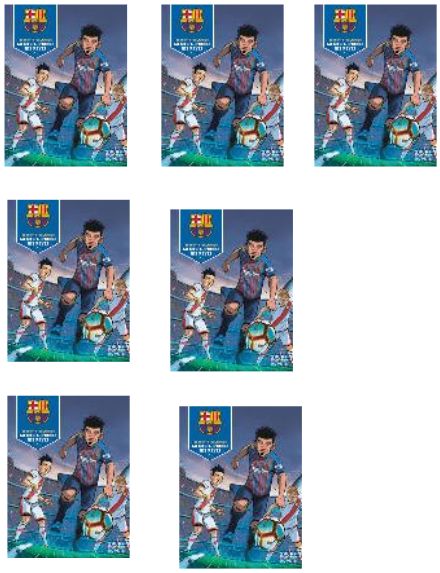

Pierre avait 7 images. Il en donne 2 à Jules.

Combien d'images a Pierre maintenant ?

Niveau 1

7

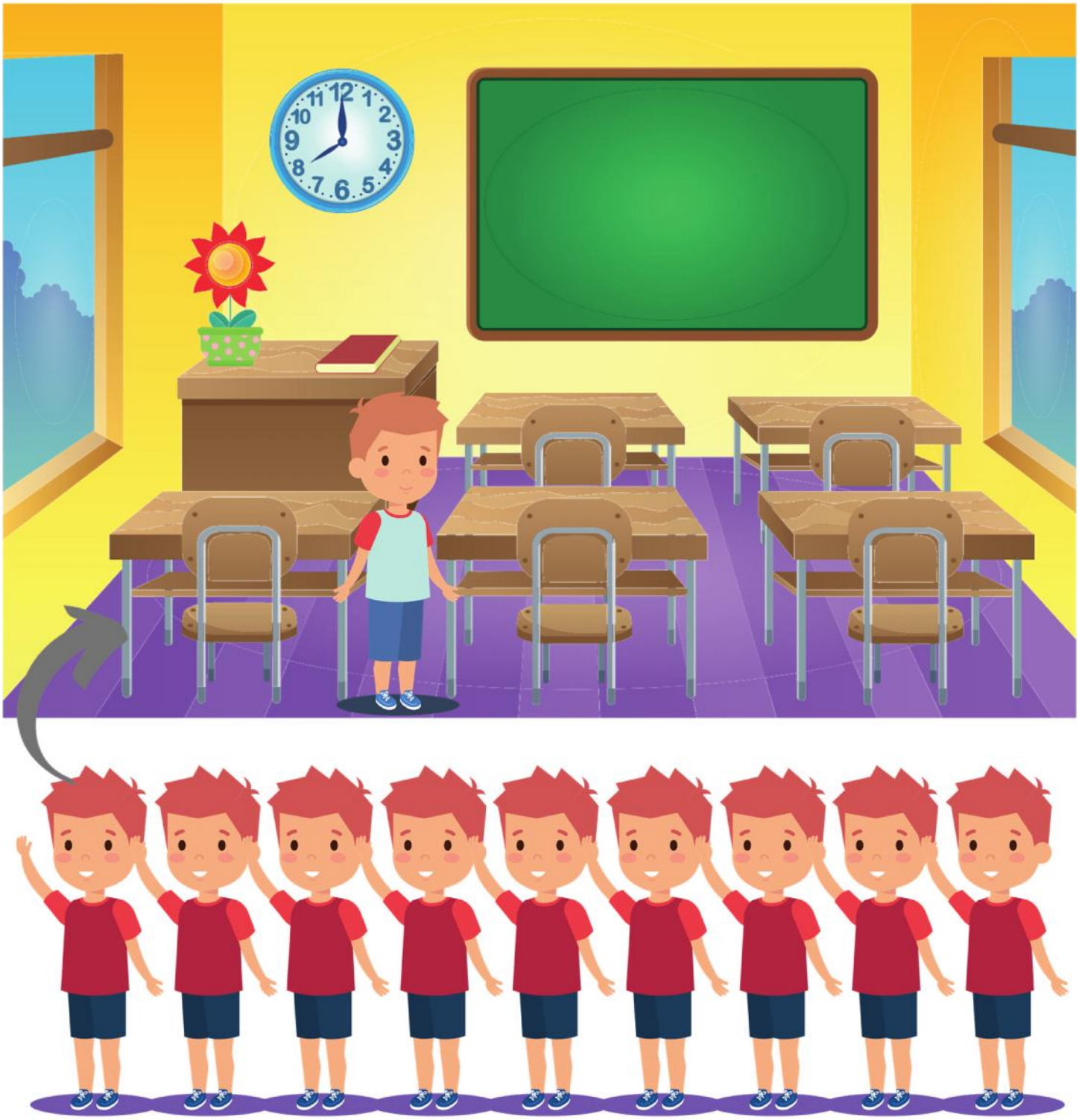

Il y a 1 garçon dans la classe. 9 garçons arrivent.

Combien y a-t-il de garçons dans la classe ?

Niveau 1

8

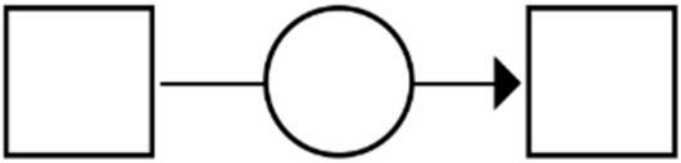

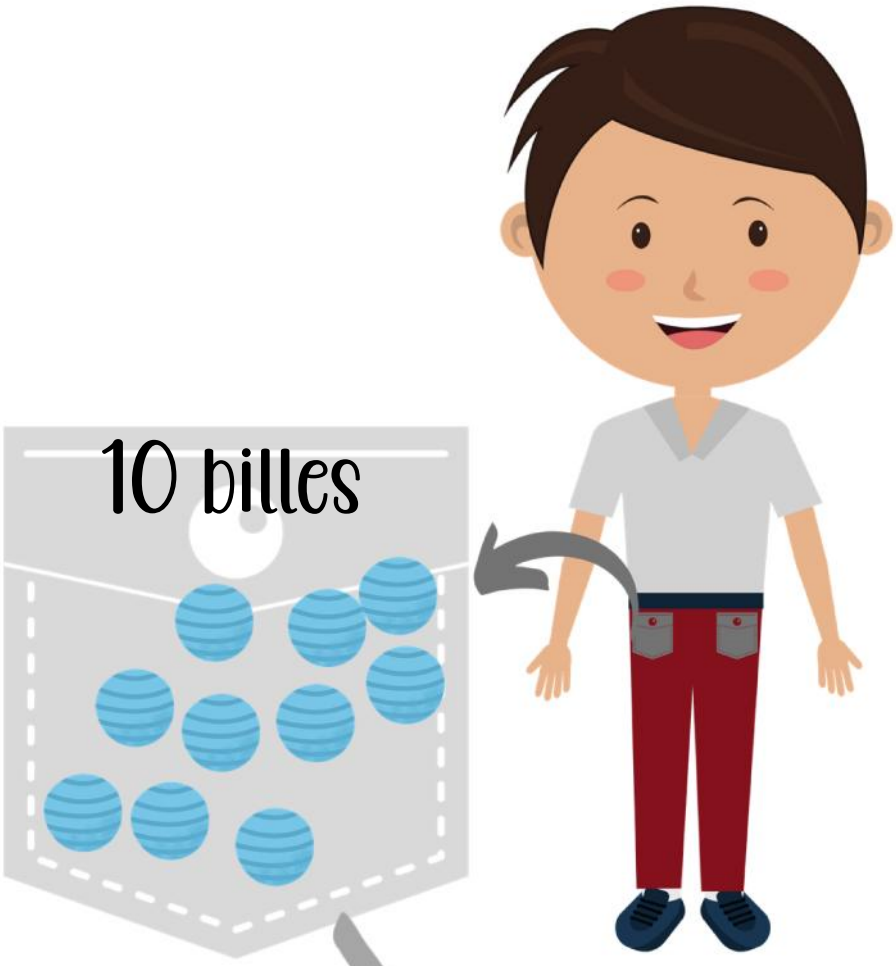

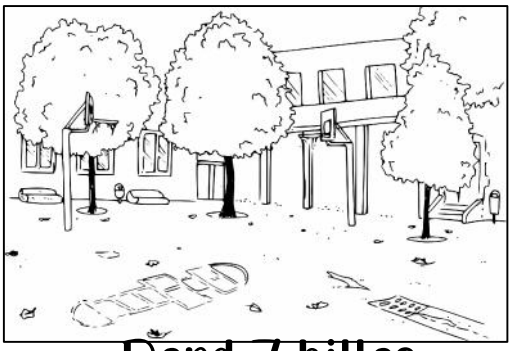

Romain avait 10 billes. Il en perd 7 à la récréation.

Combien en a-t-il maintenant ?

Perd 7 billes

? billes

Niveau 1

9

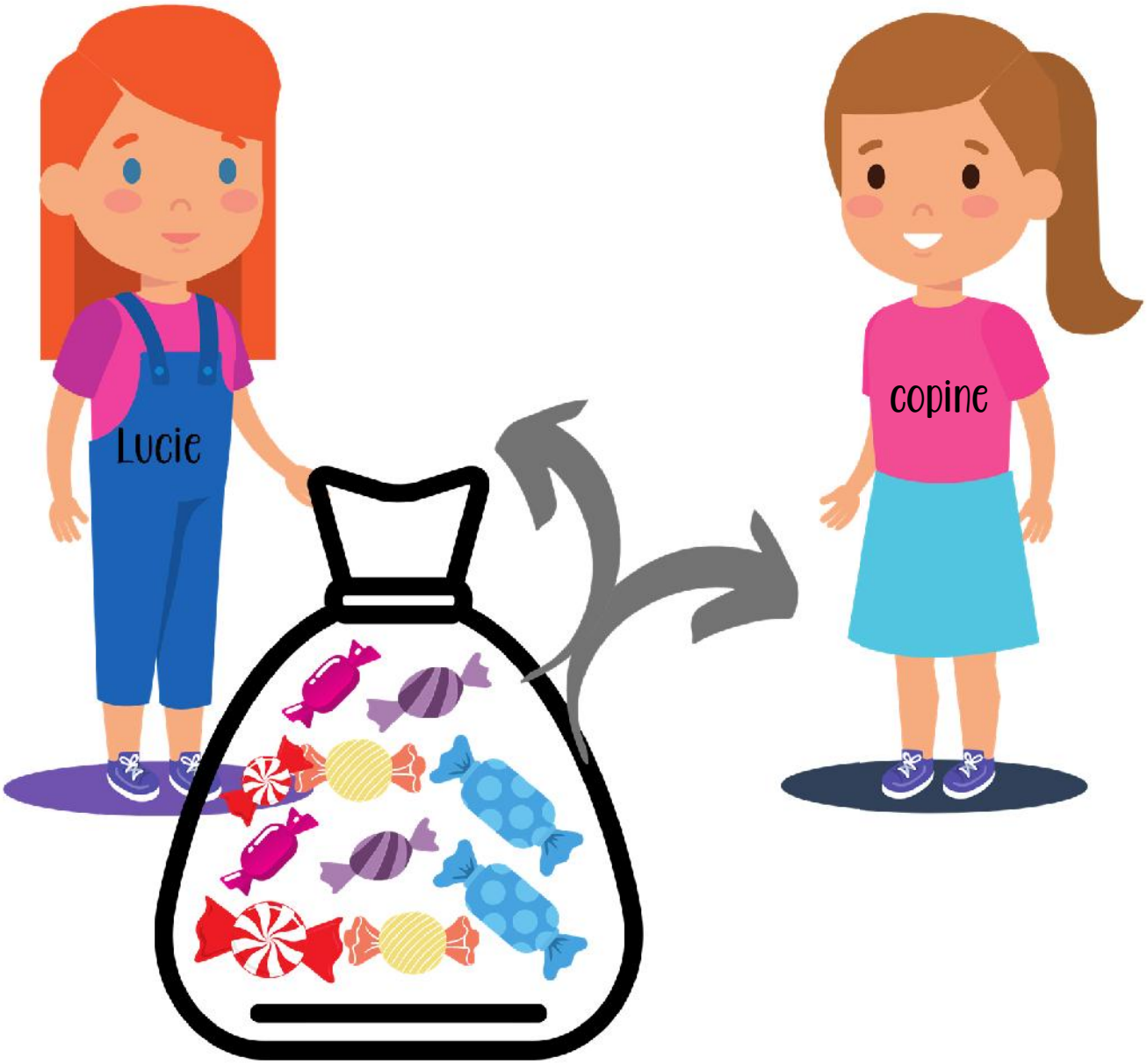

Pour son anniversaire, Lucie partage ses bonbons avec sa copine. Elle partage donc équitablement 10 bonbons entre 2 enfants.

Combien de bonbons aura chaque enfant ?

Niveau 1

10

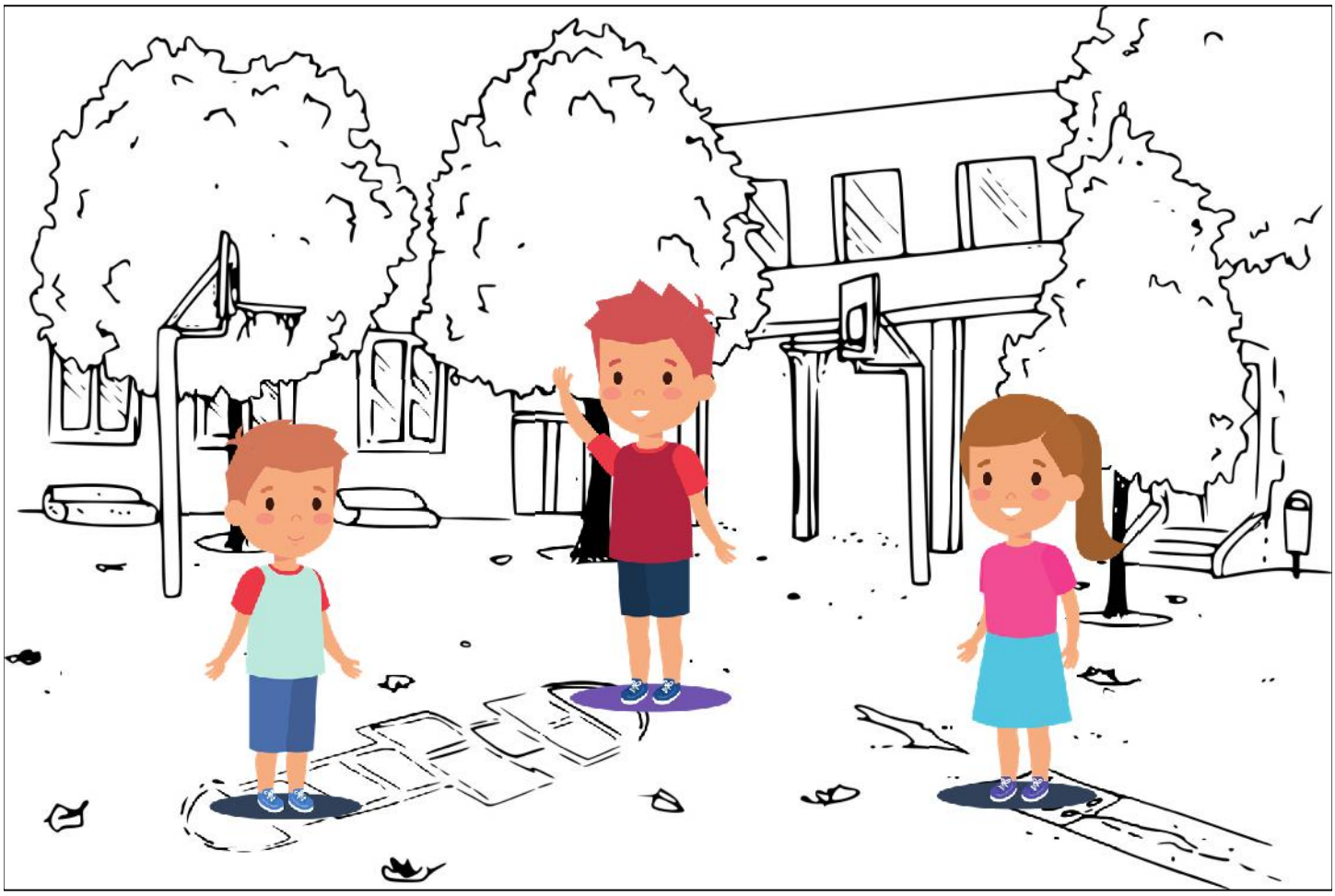

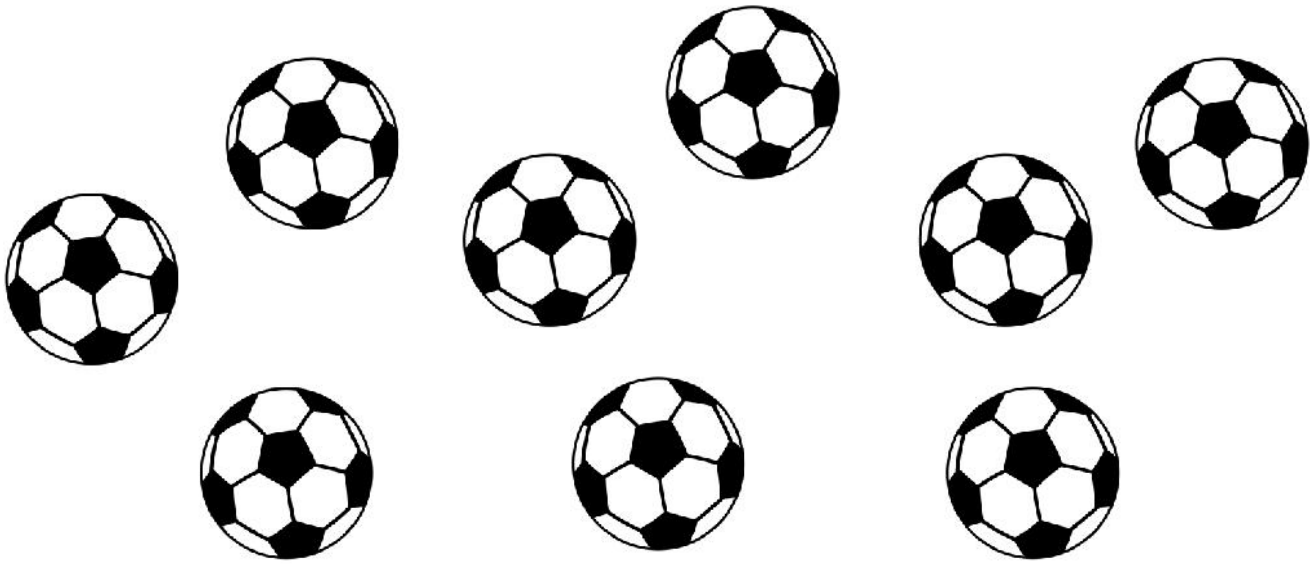

Dans la cour de récréation il y a 9 ballons. 3 enfants se partagent les ballons.

Combien de ballons aura chaque enfant ?

Niveau 1

11

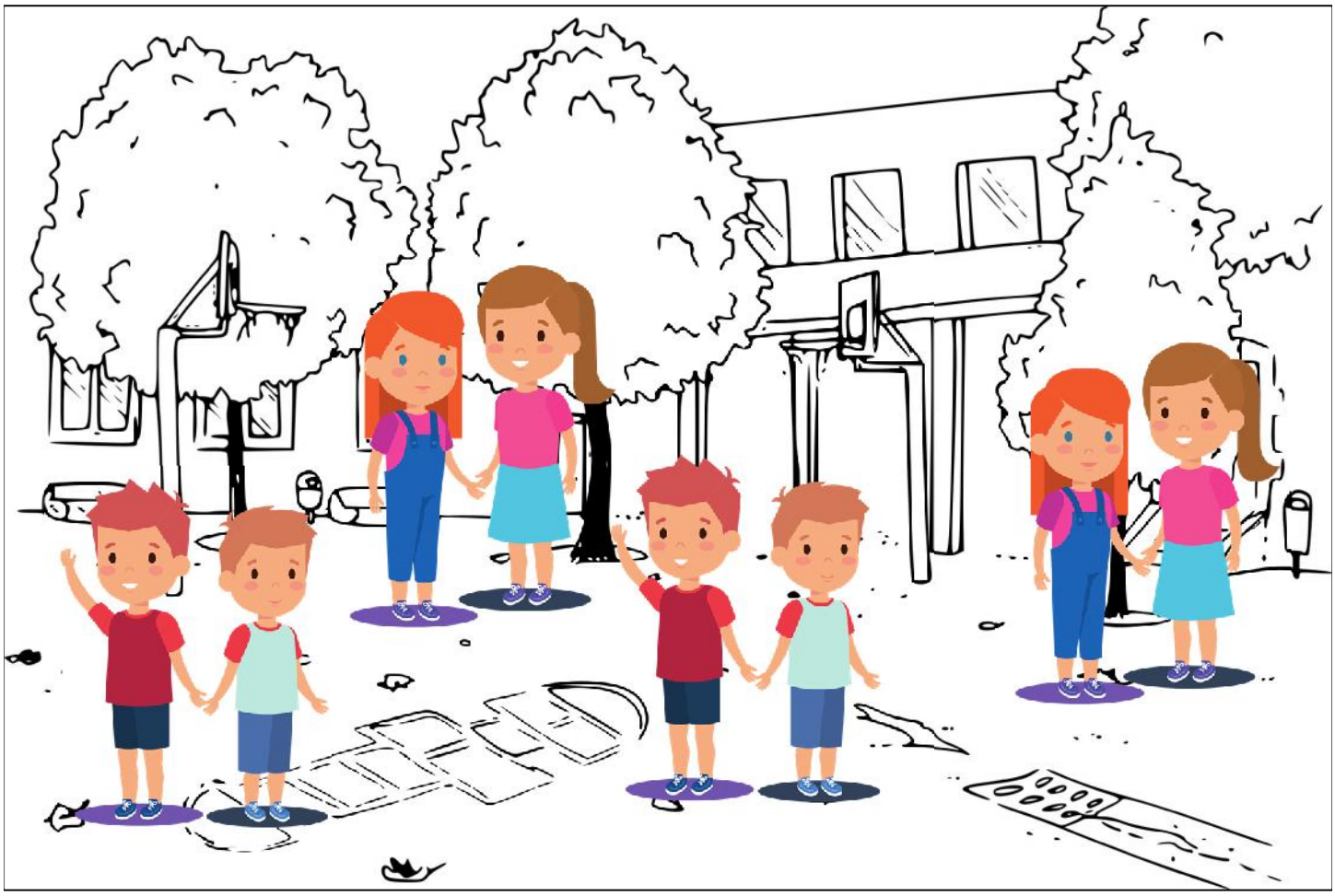

Les élèves sont rangés devant la classe. Il y a 4 groupes de 2 élèves.

Combien y a-t-il d'élèves en tout ?

Niveau 1

12

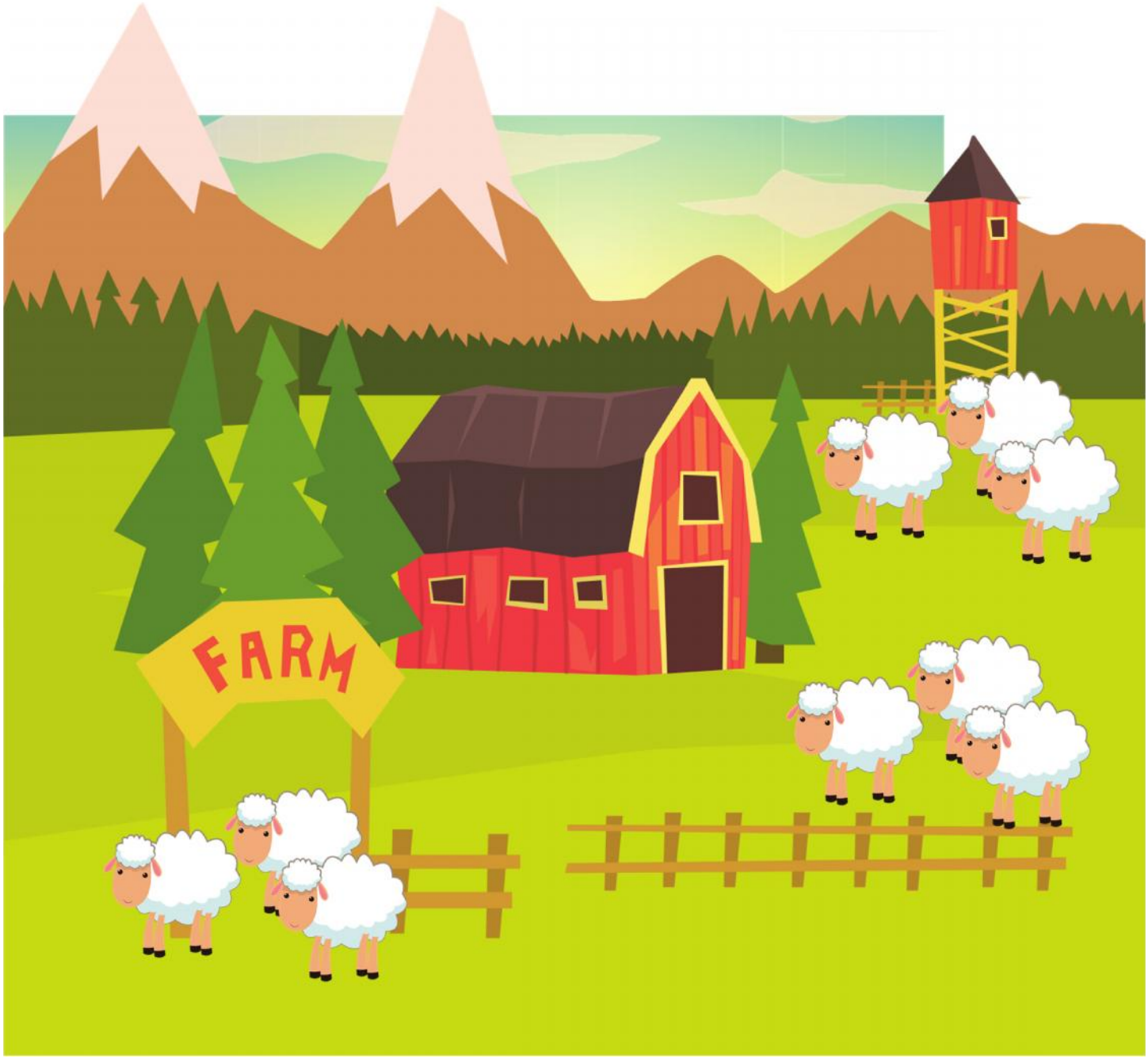

Dans le champs du fermier il y a 3 groupes de 3 moutons.

Combien y a-t-il de moutons dans le champs ?