Dessine 3 rectangles à l'aide de gabarits.

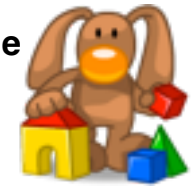

Dessine 3 carrés à l'aide de gabarits.

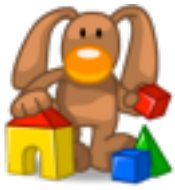

Dessine 3 cercles à l'aide de gabarits.

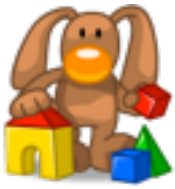

Entoure la paille la plus longue.

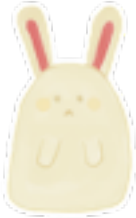

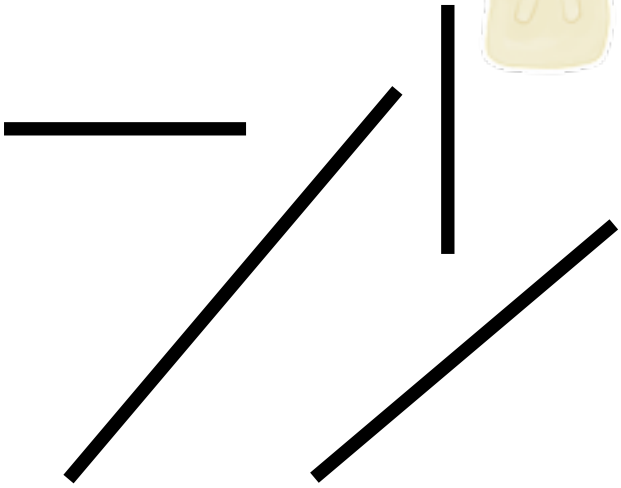

Entoure la paille la plus courte.

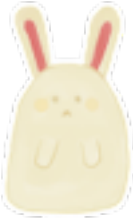

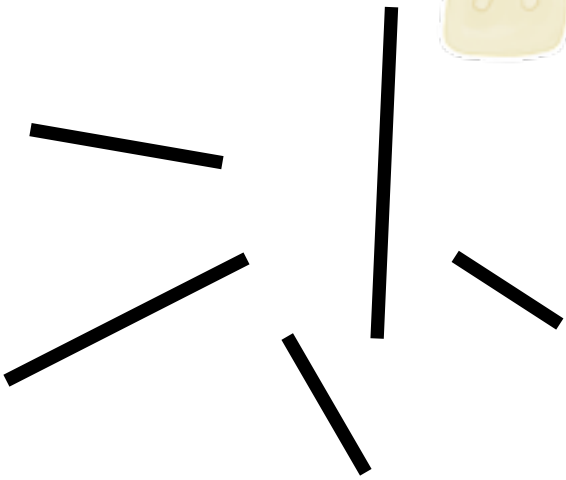

Compte les carrés.

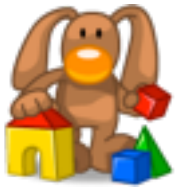

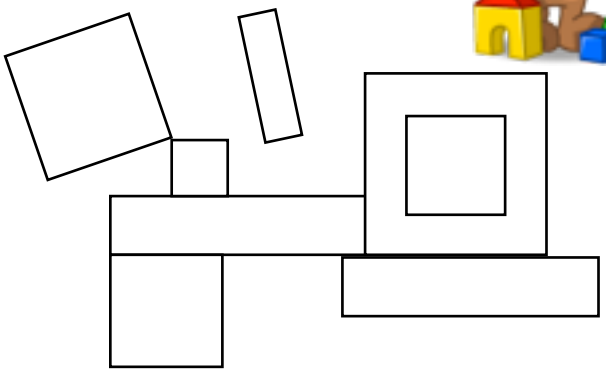

Il y a ..... carrés.