Mardi 2 juin 2020 Tuesday 2nd May 2020,

Les solides 2

1.

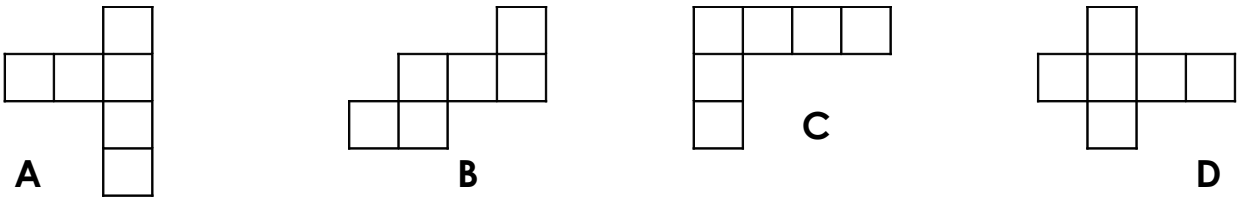

/ Observe les 4 patrons suivants :

- Lesquels te permettent de construire un cube ? ..... et .....

2./ Les solides de Platon :

Les solides de Platon sont des **polyèdres réguliers convexes**. Ils sont composés des **figures régulières convexes** (carré, triangle équilatéral et pentagone).
Il y en a 5. Ce sont :

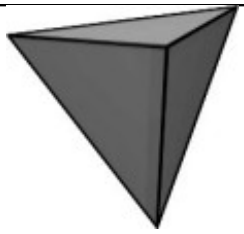 le tétraèdre	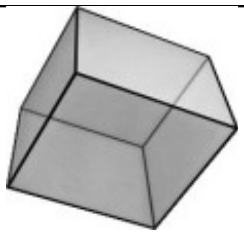 l'hexaèdre (le cube)	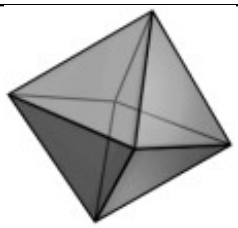 l'octaèdre	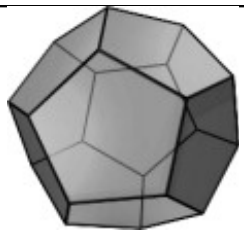 le dodécaèdre	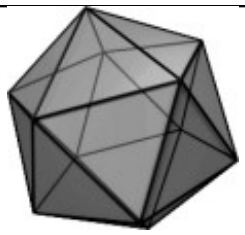 l'icosaèdre

- Complète :

		Sommets	Arêtes	Faces
le tétraèdre	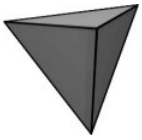	.....	.....	.....
.....	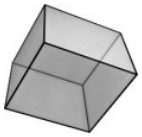	**8**	**12**	**6**
.....	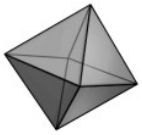	.....	.....	.....
.....	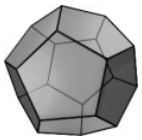	.....	.....	.....
.....	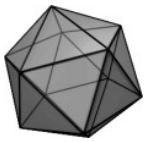	.....	.....	.....